CASA PERSONALULUI DIDACTIC
DÎMBOVIȚA

CULEGERE DE PROGRAME DE MATEMATICĂ ÎN LIMBAJ BASIC PENTRU GIMNAZIU

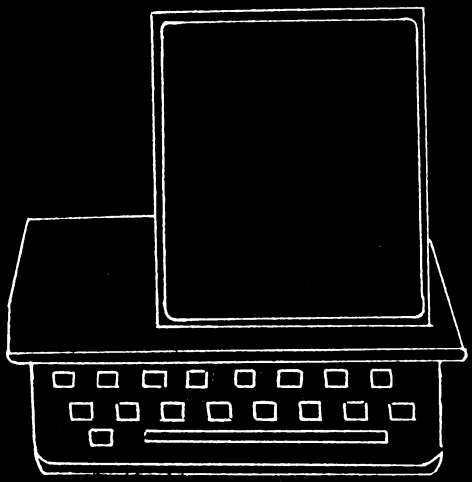

Prof. IOAN N. RADU
Prof. DANIELA I. MARINESCU
Prof. NICOLAE G. CRISTEA
Ing. GEORGE I. RADU

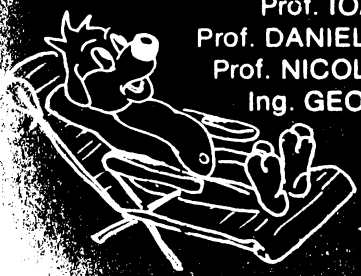

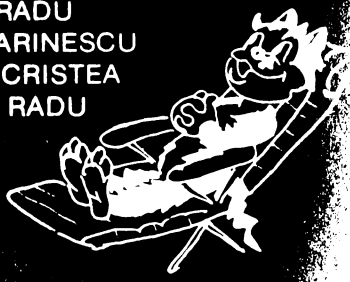

[illegible]CȚIA ÎNSEMNĂRI PEDA[illegible]

INSPECTORATUL ŞCOLAR JUDEŢEAN
CASA PERSONALULUI DIDACTIC
DIMBOVIŢA

Prof. IOAN N. RADU
Prof. DANIELA I. MARINESCU
Prof. NICOLAE CRISTEA
Ing. GEORGE I. RADU

CULEGERE DE PROGRAME DE MATEMATICĂ ÎN LIMBAJ BASIC PENTRU GIMNAZIU

Colecţia „ÎNSEMNĂRI PEDAGOGICE"

Referenți: Conf. univ. dr. Luminița State
prof. Dumitru Fanache
prof. Valeriu Dumitru
prof. Mircea Dumitrescu
prof. Ion Solomon
prof. Dafin Rizea

Grafica: SILVIU BARTIS
Dactilografie: ELENA TOMA, VIORICA STROE, ELENA FLOREA
Coperta: SILVIU BARTIS.

PREFAȚA

Conf. univ. dr. Luminița State

În condițiile reorganizării sistemului de învățămînt pe baze și principii noi, în care informatica ocupă un loc esențial, orice lucrare care se constituie într-un instrument de lucru pentru elevi și cadre didactice este binevenită.

Lucrările auxiliare își au, în acest context, rolul lor, în special pentru cei care se află în faza inițierii, culegerile de exerciții și probleme completînd în mod fericit programele și manualele școlare.

Asigurarea unei pregătiri în domeniul informaticii la nivelul cerințelor actuale, presupune o temeinică instruire a elevilor, începînd din clasele de gimnaziu, proces care necesită atît existența unei dotări tehnice a laboratoarelor de informatică cît și elaborarea unor materiale cu caracter documentar — colecții de programe, culegeri de probleme — care să completeze capitolele de informatică incluse deja în manualele școlare. Absența unei preocupări de educație și instruire în domeniul informaticii în învățămîntul românesc din ultimul deceniu, are un corolar firesc și anume că, în general absolvenții institutelor de învățămînt superior nu au fost familiarizați cu acest domeniu în timpul facultății. Cu atît mai necesare devin — cel puțin în momentul actual — lucrările cu caracter metodologic care să sprijine atît asimilarea acestor cunoștințe cît și transmiterea acestora elevilor.

Prezenta lucrare vizează îndeplinirea întocmai a unei astfel de misiuni, de a oferi cititorului un prim contact amiabil cu informatica la nivelul posibilităților elevilor din clasele de gimnaziu. Bogat ilustrată și judicios alcătuită, aceasta culegere de probleme reprezintă un material atractiv pentru copii și în același timp un valoros material documentar pentru uzul profesorilor.

Multiplele întrebări și probleme propuse spre rezolvare își propun stimularea interesului cititorului pentru utilizarea calculatorului în rezolvarea unor probleme din programa școlară pe matematică: aritmetică, algebră, geometrie. Limbajul de drogramare selectat pentru reprezentarea algoritmilor este BASIC, varianta pentru microcalculatoare compatibile

SPECTRUM (HC-90, TIM-S, ...) un limbaj accesibil copiilor și în același timp suficient pentru rezolvarea majorității problemelor cu conținut matematic.

Culegerea de față este rodul colaborării unor informaticieni și a unor profesori de matematică, în egală măsură convinși de importanța informaticii în instruirea tinerei generații. Ea răspunde cerințelor cadrelor didactice, multe aflate ele însele în etapa familiarizării cu tehnica de calcul. Alături de alte publicații mai pretențioase, ea contribuie la perfecționarea profesională a acestora, oferind elementele de bază ale activității la clasă cu elevii.

ARGUMENT

Predarea noțiunilor de informatică și tehnică de calcul în învățămîntul gimnazial, la clasele a VII-a și a VIII-a, asigură formarea unei culturi de bază în domeniu, cerută și introdusă în programele școlare. Însușirea metodelor de utilizare și a principiilor de programare a calculatoarelor electronice personale permite folosirea lor în diferite discipline din procesul de învățămînt.

Lucrarea de față se adresează elevilor, care, parcurgînd-o și corelînd informațiile de aici cu cunoștințele primite în clasă, pot progresa în sensul ridicării calității pregătirii lor, al dezvoltării gîndirii logice și al posibilității de aplicare și corelare a acestora în domenii ca: fizică, chimie, biologie, limba română, muzică, desen, etc.

De asemenea, lucrarea se adresează în egală măsură și profesorilor — care, în marea lor majoritate sînt în faza de inițiere — dorindu-se un instrument de lucru prin care aceștia pot să contribuie la sensibilizarea elevilor în acest domeniu cu implicații deosebite în toate profesiile viitorului.

În general, capitolele cărții urmăresc prevederile programei școlare de matematică de la clasele V—VIII. În unele cazuri am introdus, ca divertisment, probleme din alte domenii pe care le-am însoțit cu teoria necesară.

În acest scop am urmărit tratarea gradată a problemelor propuse a fi rezolvate pe calculatorul personal, de la aplicații simple la aplicații care vor solicita din plin gîndirea și perspicacitatea.

Menționăm că programele au fost concepute în limbajul BASIC — un limbaj simplu, flexibil și ușor de asimilat — și verificate pe microcalculatorul HC-85, putînd fi rulate și pe HC-90, TIM-S, SPECTRUM, CIP sau COBRA, care se găsesc în dotarea școlilor noastre sau în comerț.

Structura cărții este clară, expunerea teoretică fiind urmată de întrebări și exerciții cu răspunsuri formulate în mai multe variante, astfel încît să se atingă toate obiectivele operaționale ale programelor analitice în vigoare. Ca surse de informare și

documentare s-a pornit de la programele și manualele școlare, trecîndu-se apoi la lucrări auxiliare cu un grad de dificultate mai ridicat, la unele publicații periodice și chiar cursuri universitare, întreaga materie fiind adaptată nivelului de accesibilitate al elevilor și profesorilor aflați în etapa inițierii în informatică.

Întreaga carte este rodul colaborării unor autori cu formații și competențe diferite, care s-au completat reciproc, uniți de aceeași dragoste față de calculator și informatică. Din totalul de 449 întrebări și probleme propuse, contribuțiile autorilor au fost următoarele: Nicolae Cristea — 52; Daniela Marinescu — 54; George Radu — 48. Ultimii doi autori, beneficiind de pregătire specială de informaticieni, au asigurat și verficarea programelor pe calculator. Restul de întrebări și probleme au fost selectate și propuse de Ioan N. Radu, care a coordonat întreaga lucrare.

Conștienți că realizarea noastră nu este lipsită de unele scăpări, vom fi recunoscători celor care, citind-o cu obiectivitate și cu bune intenții, vor face observații asupra conținutului și formei de prezentare. Cu speranța că utilitatea cărții se va confirma în activitatea complexă de predare-învățare, așteptăm noi contribuții la realizarea unor lucrări necesare sporirii rolului informaticii în școala românească.

Au fost alături de noi în efortul de elaborarea lucrării și domnii ec. Lucian Penescu, prof. Petre Gheorghe Bîrlea și prof. Lucian Grigorescu cărora le mulțumim și pe această cale.

Prof. Ioan N. Radu

CUPRINS

— Prefaţa — Conf. univ. dr. Luminiţa State 3
— Argument — Prof. Ioan N. Radu 5
— Cuprins 7

Generalităţi

1. Instalarea şi oprirea calculatorului 9
2. Încărcarea unui program 10
3. Etapele necesare rezolvării unei probleme de informatică cu ajutorul calculatorului 10

Întrebări şi probleme propuse

Teorie

4. Instrucţiuni şi programe 11 49
5. Algoritmi 12 51
6. Afişarea pe ecranul monitorului 12 52

Aritmetica

7. Numere 14 55
8. Operaţii aritmetice 16 58
9. Mulţimea numerelor raţionale 17 63
10. Inegalităţi 18 66
11. Ridicarea la putere 18 68
12. Divizibilitatea 19 71
13. Multiplii unui număr 20 74
14. Procente 21 76
15. Rădăcina pătrată 22 77
16. Media aritmetică 23 80
17. Media geometrică 24 83
18. Partea întreagă 24 83
19. Valoarea absolută (modulul) 25 84

Algebra

19. Expresii 26 86
20. Funcţii 27 87
21. Ecuaţii 27 88
22. Sisteme de ecuaţii 28 89
23. Intersecţia a două drepte 28 90
24. Ecuaţia de gradul al II-lea 28 91
25. Inecuaţii 28 92

Geometrie plană

26. Figuri geometrice 29 94
27. Relații metrice 31 98
28. Arii 32 101
29. Cercul 34 107

Geometrie în spațiu

30. Ariile și volumele corpurilor geometrice 36 111
31. Reprezentarea corpurilor geometrice 37 114
32. Proiecții 37 119
33. Desfășurarea corpurilor geometrice 38 121

Trigonometrie

34. Funcțiile trigonometrice 39 124
36. Rezolvarea triunghiurilor dreptunghice 40 127

Diverse

37. Prezentarea în culori a programelor 42 128
38. Efectele sonore ale calculatorului 43 130
39. Situații aleatoare 46 134
40. Programe diverse 47 135
41. Faza națională a concursului de informatică pentru clasele V—VIII, Năvodari, 1989 ..... 48 138
42. Probleme propuse ..... — 142
43. Bibliografie ..... — 143

Răspunsuri

Răspunsuri 49

GENERALITĂŢI

INSTALAREA ŞI OPRIREA CALCULATORULUI

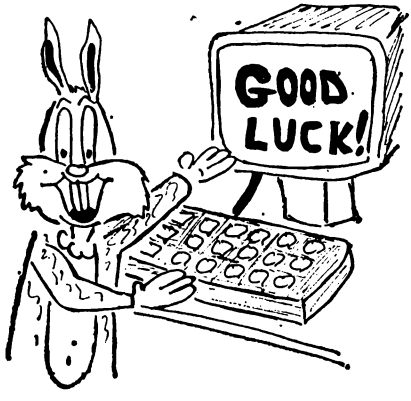

Calculatorul se alimentează prin intermediul alimentatorului de 9 V de la reţeaua de curent alternativ de 220 V/ 50 Hz.

Punerea sub tensiune şi oprirea calculatorului se face astfel:

1 — se introduce cablul T.V. (antena) atît la televizor, cît şi la calculator, în mufa unde scrie T.V.;

2 — se acordează televizorul pe unul din canale (de exemplu, canalul 10);

3 — se introduce cablul de casetofon în mufa pentru casetofon;

4 — de asemenea şi eventualele extensii sau cabluri video şi unitatea de disc;

5 — se introduce alimentatorul în priza de 220 V;

6 — se conectează cablul alimentatorului în conectorul de alimentare de 9 V;

7 — se reglează alimentatorul din butonul de acord fin pînă cînd imaginea devine clară şi stabilă:

— dacă pe ecran nu apare mesajul de generic se apasă pe butonul de iniţializare sau RESET;

— în cazul unui T.V. color, se reglează în aşa fel, încît să avem litere negre pe fond alb;

Pentru oprirea calculatorului se vor executa, în ordine inversă, operaţiile 1—6 de la pornire.

ÎNCĂRCAREA UNUI PROGRAM

— se conectează casetofonul la calculator prin intermediul cablului de legătură (dacă această operație nu a fost efectuată);

— se introduce caseta în casetofon și se poziționează banda la început;

— se dă comanda:

LOAD „Nume program"
sau simplu
LOAD " "

— se pornește casetofonul;

— dacă încărcarea nu reușește (nu apare scris pe ecran „Program: Nume program", sau apare mesajul de eroare „Tape loading error") se derulează banda și se reiau operațiile de mai sus.

ETAPELE NECESARE REZOLVĂRII UNEI PROBLEME DE INFORMATICĂ CU AJUTORUL CALCULATORULUI

În rezolvarea unei probleme de informatică cu calculatorul prin studiu propriu este necesară parcurgerea următoarelor etape:

— Citirea și recitirea enunțului problemei;

— Evidențierea ipotezei și a concluziei, prin studierea atentă a suficienței și necesității datelor care se dau și a clarității celor ce se cer;

— Studierea;

— Precizarea dacă problema este rezolvabilă cu calculatorul sau nu;

— Reamintirea cunoștințelor teoretice legate de enunțul problemei;

— Alegerea limbajului de programare convenabil (în cazul nostru BASIC);

— Elaborarea unui algoritm de rezolvare a problemei în funcție de cuantumul de cunoștințe;

— Scrierea (tastarea) programului pe care dorim să-l realizăm;

— Verificarea programului pentru înlăturarea unor eventuale greșeli.

ÎNTREBĂRI ŞI PROBLEME PROPUSE

TEORIE

INSTRUCŢIUNI ŞI PROGRAME

ÎNTREBĂRI:

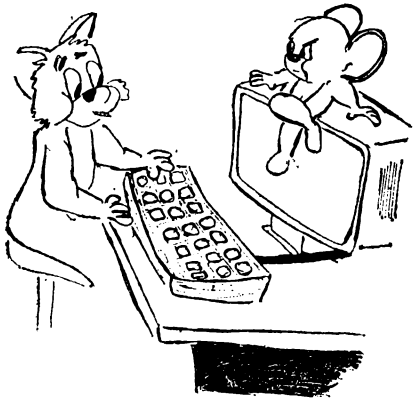

1. Prin intermediul cui putem folosi calculatorul?

2. Ce se înţelege printr-o comandă într-un program şi cum se mai numeşte?

3. Din ce este alcătuită o instrucţiune? Explicaţi părţile componente.

4. Care este structura unei instrucţiuni scrise în limbajul BASIC? Daţi exemple.

5. De cîte feluri sînt instrucţiunile în limbajul BASIC?

6. În cadrul unei instrucţiuni prin ce sînt separate argumentele?

7. Prin ce se deosebeşte o comandă de o instrucţiune şi cum procedăm?

8. Cînd este necesară şi de ce tastarea lui CR?

9. Ce se înţelege prin linie program şi sub ce formă se prezintă?

10. Ce putem afirma despre numărul de linie?

11. Listarea şi executarea unui program se face în ordinea naturală a numerelor atribuită liniilor. Totuşi, în practică, cum se notează liniile şi de ce?

12. Cînd devine o comandă instrucţiune?

13. Ce se înţelege printr-un program pentru calculator?

14. Ce reprezintă un program?

15. Daţi exemple de mai multe limbaje folosite.

16. Pentru execuţia unui program ce comandă trebuie folosită? Ce formă generală are această comandă?

17. Care este instrucţiunea cu care putem şterge ecranul fără a şterge programul din memoria calculatorului?

ALGORITMI. SCHEME LOGICE

ÎNTREBĂRI:

1. Noţiunea matematică de algoritm nu are o definiţie, fiind o noţiune primară. Puteţi arăta ce se înţelege prin algoritm?
2. Din ce se compune un algoritm?
3. Daţi exemple de algoritmi învăţaţi la matematică.
4. Enumeraţi cerinţele unui algoritm bine conceput şi motivaţi-le.
5. Desfăşurarea unui algoritm se realizează sub forma unor operaţii care constituie paşii acestuia. Ştiţi cum se numesc cele două operaţii folosite?
6. Clasificaţi algoritmii după operaţiile folosite.
7. Enumeraţi modurile echivalente de reprezentare a algoritmilor.
8. Care este reprezentarea cea mai folosită a algoritmilor?
9. Din ce este alcătuită o schemă logică?
10. Care sînt formele grafice ale blocurilor, ce reprezintă ele şi cu ce simboluri lucrăm?
11. Cu ce se realizează legătura între blocuri (paşii algoritmului), în ce sens se parcurge şi cum se procedează cînd se intersectează aceste legături?

AFIŞAREA PE ECRAN

ÎNTREBĂRI:

1. Ecranul monitorului este împărţit în căsuţe în care putem afişa un semn. Exemplificaţi aceste semne.
2. Cîte căsuţe, linii şi coloane există în organizarea ecranului unui monitor?
3. Din ce este construită o căsuţă?
4. Afişarea pe ecran a unui rezultat, într-o poziţie dorită necesită folosirea unei instrucţiuni aşezată într-o anumită formă. Care este aceasta?
5. Ce efect va avea instrucţiunea: 10 PRINT AT 5, 13; 157 pe ecranul monitorului?

6. Ce va apărea pe ecranul monitorului în urma efectuării programului de mai jos:

```
10 LET X = 8
20 PRINT AT 9, 16; X
```

7. În ce constă deosebirea dintre instrucțiunile de mai jos?

```
PRINT AT 10, 21; „X“ și
10 PRINT AT 10, 21; „X“?
```

8. În ce constă deosebirea dintre instrucțiunea de mai jos și cele din problema precedentă?

```
10 PRIN AT 10, 21; „CHINDIA“
```

9. Afișați pe ecran începînd cu punctul A(9, 16) numărul x = 1989.

10. Afișați pe ecran adunarea 17 + 999 începînd cu punctul A(8, 14).

PROBLEME

11. Propuneți un program prin care să afișați pe ecran în punctul A(6, 10) valoarea expresiei $Y = 9 \times x^2/3$, pentru x = 10.

12. Executați un program prin care să afișați începînd cu punctul A(7, 13), pentru x = 625, expresia $Y = 4\sqrt{x}/2$.

13. Compuneți un program prin care să afișați în mijlocul ecranului litera A.

14. Care este instrucțiunea cu ajutorul căreia putem deplasa cursorul în cadrul aceleiași linii la coloana specificată?

15. Sub ce forma se prezintă instrucțiunea de mai sus?

16. Afișați pe ecran în punctul A(3, 1) cuvîntul „ȘCOALA“.

17. Pe aceași linie, dar pe coloana 16, tipăriți cuvîntul „ELEV“.

18. Ce instrucțiune folosim pentru a realiza temporizarea apariției rezultatelor pe ecran?

19. Care este forma teoretică de introducere în calculator a acestei instrucțiuni?

20. Dacă cunoașteți caracteristicile calculatorului HC-85 (HC-90) încercați să programați instrucțiunea pentru o temporizare de o secundă.

21. Între ce valori calculatorul HC-85 (HC-90) poate varia o pauză pe ecranul monitorului?

ARITMETICĂ

NUMERE

ÎNTREBĂRI:

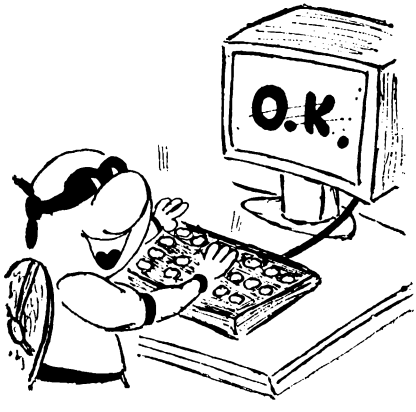

1. Care este instrucțiunea utilizată pentru tipărirea pe ecran a unui text sau a rezultatului unei operații aritmetice?

2. Care este forma generală de prezentare a instrucțiunii „PRINT"?

3. Cunoașteți o altă formă de prezentare?

4. Cînd comanda PRINT devine instrucțiunea PRINT?

PROBLEME:

1. Care este comanda prin care putem afișa pe ecran numărul natural 13.

2. Afișați pe ecranul monitorului următorul șir de caractere:

„Chindia"

3. Tastați un program care să afișeze pe ecran numerele naturale de la 1 la 10.

4. Găsiți și alte forme de rezolvare pentru problema precedentă! Scrieți schema logică.

5. Scrieți un program care să tipărească pe ecran cu litere mari cuvîntul:

TÎRGOVIȘTE

6. Scrieți pe o singură linie următoarele numere: 5; 7; -18; 0.36 și 2346. Propuneți două variante.

7. Cum putem exprima în BASIC valoarea următoarelor numere iraționale:

$$\sqrt{2};\ \sqrt{3};\ \sqrt{5}\ldots\ldots$$

8. Dați exemplu de numere care nu pot fi scrise în limbajul BASIC. Motivați afirmațiile și concretizați-le!

9. Tastați un program prin care calculatorul să afișeze de 10 ori cuvîntul „ELEV". Scrieți o dată pe linie, altădată pe coloană.

10. Concepeți un program prin care să tipăriți numerele de la 1 la 1000. Ce manevră ați executat în plus față de problemele 3 și 4?

11. Cum va arăta programul precedent, dacă dorim să tipărim numerele întregi de la —235 la 281?

12. Formulați un program cu ajutorul căruia să obținem șirul numerelor naturale pare.

13. Aceeași problemă pentru numerele naturale impare.

14. Modificați programul precedent, astfel încît pe ecran să apară numerele impare cuprinse între —21 și 37.

15. Propuneți și altă metodă pentru rezolvarea problemei 14. Faceți schema logică.

16. Ce obținem pe ecran, dacă executăm următorul program:

```
10 LET K = 0
20 LET K = K + 1
30 PRINT K
40 LET K = K — 1
50 GOTO 20
```

17. Scrieți algoritmul și programul care să afișeze pe ecran șirul numerelor naturale.

18. Considerăm șirul de numere: —7, 3, 0, —2, —5, 6, 11, 19, —13, 11, 0, 11. Să se afle cîte dintre ele sînt zero, strict pozitive și strict negative.

19. Generalizați problema precedentă pentru un șir de N numere. Propuneți schema logică a acestui program.

OPERAŢII ARITMETICE

ÎNTREBĂRI:

1. De cîte tipuri sînt operatorii utilizaţi în limbajul BASIC?
2. Care sînt operatorii aritmetici şi ordinea priorităţii lor?
3. Enumeraţi operatorii relaţionali utilizaţi în limbajul BASIC.
4. Ce operatori logici cunoaşteţi în acest limbaj?
5. Arătaţi ordinea în care este evaluată o expresie ce foloseşte operatorii de mai sus.

PROBLEME:

1. Propuneţi un program prin care să obţinem suma numerelor a = 15 şi b = 33.
2. De asemenea, pentru numerele x = 36.3, y = 0.321 şi z = 1.0035.
3. Concepeţi un scurt program pentru a realiza scăderea dintre numerele x = 14.3 şi y = 4.
4. Propuneţi un program în care să realizăm produsul numerelor x = 13 şi y = 4.
5. De asemenea, pentru numerele x = 2.15 şi y = 12.21.
6. Formulaţi un program prin care să calculăm suma şi produsul a două numere date.
7. Similar, se poate realiza şi împărţirea a două constante sau variabile. Cum?
8. Întocmiţi algoritmul şi programul pentru calculul sumei numerelor naturale cuprinse între 1 şi 25.
9. De asemenea, pentru numerele cuprinse între 1 şi 100.
10. Generalizaţi programul de mai sus pentru suma numerelor de la 1 la n. Scrieţi schema logică.
11. Propuneţi un alt program pentru problema precedentă.
12. Faceţi două programe care să afişeze tabla înmulţirii cu 9, unul care să folosească instrucţiunea de ciclare FOR-NEXT şi altul care să folosească IF-THEN.
13. Concepeţi un program care să afişeze suma numerelor impare de la 1 la 15.

14. Ne propunem să învăţăm noi cuvinte în limba franceză, astfel: în prima zi un cuvînt, în a doua zi două cuvinte şi aşa mai departe, dublînd numărul de cuvinte învăţate în ziua precedentă. Cîte cuvinte vom învăţa după 12 zile? Propuneţi un program care să răspundă la această întrebare.

15. Concepeţi algoritmul şi programul prin care să obţinem triplul numerelor naturale cuprinse între 1 şi 10.

16. Întocmiţi un program pentru obţinerea dublului, triplului şi quadruplului fiecărui număr din intervalul 1—9.

17. Găsiţi un program prin care să introduceţi două numere, să le calculaţi suma şi produsul, apoi să tipăriţi numerele, suma şi produsul lor pe aceeaşi linie.

18. Concepeţi un program prin care, dîndu-se două numere 36 şi 24, să se calculeze suma, diferenţa, produsul şi cîtul acestora. Afişarea să se facă pe aceeaşi linie.

19. Generalizaţi problema precedentă.

20. Introduceţi un program cu ajutorul căruia să calculaţi $x^3 + y^2$; $3x^2 - y$; $(5x - 2y)^2$, ştiind că $x = 5,8$ şi $y = 3,2$.

21. Realizaţi un program prin care să calculaţi $(A + B + C)^2$; $A + B^2 - C^3$ şi $A + 3B - 2C$, ştiind că $A = 10$; $B = 3$ şi $C = 2$.

22. Concepeţi schema logică şi programul pentru afişarea numărului cu valoarea maximă dintr-un şir de numere.

MULŢIMEA NUMERELOR RAŢIONALE

PROBLEME:

1. Tastaţi la calculator un program care să verifice dacă o fracţie este sau nu reductibilă.

2. Formulaţi un program prin care să se facă simplificarea unei fracţii.

3. Concepeţi un program prin care două fracţii să fie aduse la acelaşi numitor.

4. Afişaţi un program pentru a compara două fracţii.

5. Încercaţi din aproape în aproape, un program prin care se adună două fracţii (punînd rezultatul sub formă de fracţie ireductibilă).

6. Introduceţi în calculator un program cu ajutorul căruia să putem efectua adunarea a trei fracţii.

7. Întocmiţi programul de înmulţire a două fracţii.

8. Propuneţi programul de împărţire a două fracţii.

INEGALITĂŢI

ÎNTREBĂRI:

1. Care sînt operatorii relaţionali utilizaţi în unele instrucţiuni pentru a determina relaţia dintre două expresii?

PROBLEME:

1. Program pentru determinarea celui mai mic dintre numerele A şi B.

2. Program pentru determinarea celui mai mare dintre numerele A şi B.

3. Întocmiţi algoritmul şi programul pentru scrierea în ordine crescătoare a două numere.

4. Exemplificaţi un program care să conţină o subrutină pentru ordonarea a două numere, în şir crescător.

5. Propuneţi un nou program pentru ordonarea a două numere, în ordine crescătoare.

6. Scrieţi un program care să ordoneze trei numere date, în ordine descrescătoare.

7. Introduceţi în calculator un program care să ordoneze crescător un şir oarecare de numere. Faceţi şi schema logică.

RIDICAREA LA PUTERE

ÎNTREBĂRI:

1. Care este operatorul pe care îl folosim pentru a executa ridicarea la putere?

2. Care este forma generală a instrucţiunii pentru ridicarea la putere?

PROBLEME:

1. Propuneţi un mic program prin care să obţineţi pătratele primelor zece numere naturale.

2. Găsiţi trei variante de program prin care să obţinem cuburile primelor 20 de numere naturale.

3. Imaginaţi un program simplu pentru calculul pătratelor numerelor naturale cuprinse între 75 şi 100.

4. Calculaţi cuburile numerelor naturale cuprinse între 28 şi 35.

5. Propuneţi două variante de program prin care să obţineţi şirul puterilor lui doi.

6. Întocmiţi un program prin care să afişaţi pe ecran, pe o singură linie, numerele: 11, 12, 13, 14, ..., 18 apoi pe linia următoare pătratele lor.

7. Formulaţi un program prin care să puteţi calcula pătratul şi cubul unui număr dat.

8. Realizaţi un program care calculează puterea a cincea a numărului N = 153.

9. Întocmiţi algoritmul şi programul pentru calculul pătratelor numerelor naturale cuprinse între 1 şi 20, folosind instrucţiunea IF-THEN.

10. Concepeţi un program pentru calculul cuburilor numerelor naturale cuprinse între 32 şi 41 folosind comanda IF-THEN.

11. Propuneţi două variante de program pentru calculul pătratelor numerelor naturale cuprinse între 1 şi 100.

12. Scrieţi două programe pentru calculul cubului numerelor naturale cuprinse între 1 şi 100.

13. Să se afle pătratele numerelor ce cresc din trei în trei şi sînt cuprinse între 1 şi 15.

DIVIZIBILITATE

PROBLEME:

Întocmiţi programe adecvate pentru problemele de mai jos:

1. Cum stabilim că un număr natural ($n \geq 2$) este număr prim?

2. Cum procedăm pentru a arăta că două numere sînt prime între ele?

3. Aflaţi modul de determinare a numerelor prime pînă la un număr natural dat n.

4. Scrieţi algoritmul şi programul care afişează lista numerelor prime cuprinse între două numere A şi B.

5. Calculul divizorilor unui număr natural N.

6. Descompunerea unui număr natural n > 2 în factori primi.

7. Aflarea divizorilor comuni a două numere naturale.

8. Aflarea c.m.m.d.c. a două numere prin alegerea celui mai mare dintre divizori.

9. Aflarea c.m.m.d.c. a două numere, folosind algoritmul lui Euclid.

10. Aflarea celui mai mic multiplu comun a două numere naturale.

11. Aflaţi c.m.m.d.c. a două numere folosind relaţia [a, b*(a, b)] = a*b.

MULTIPLII UNUI NUMĂR

PROBLEME:

1. Propuneţi un program cu care să putem scrie toţi multiplii lui 6.

2. Calculaţi multiplii lui 6 cuprinşi între 0—100, folosind un program ce apelează la adunare.

3. Concepeţi un program pentru obţinerea primilor 20 multipli ai lui 4.

4. Idem pentru multiplii lui 4 cuprinşi între al 15-lea şi al 25-lea multiplu.

5. Modificaţi programul precedent pentru a obţine primii 40 multipli ai lui 7.

6. Formulaţi un program pentru obţinerea multiplilor lui 2 în intervalul de numere 2—20, folosind instrucţiunile FOR şi STEP.

7. După ce aţi rulat programul problemei precedente răspundeţi la următoarele întrebări:

a) Ce rol are instrucţiunea „STEP"?

b) Cîți multipli ai lui 2 sînt afișați?

8. Cum modificați programul precedent pentru multiplii lui 5 în intervalul 1—100?

9. Exemplificați un program care să ruleze și să numere multiplii lui 5.

10. Vrem să cunoaștem și să numărăm multiplii lui 8. Știți care este programul?

11. Concepeți un program cu ajutorul căruia să obținem multiplii lui 3 în număr nesfîrșit.

12. Idem pentru multiplii lui 13.

PROCENTE

PROBLEME:

1. Să se determine 15% din 600.

2. Calculați 12,5% din 3000.

3. Cît a devenit leafa unui muncitor, știind că salariul de bază este de 5990 și a suportat 2 indexări cu 11%?

4. Prețul unui aspirator a fost de 12 450 lei. În urma a 2 ieftiniri cu 20%, cît a ajuns prețul lui?

5. La un magazin trei articole nu au fost vîndute în sezon; ca urmare a trecerii sezonului, acestea au fost ieftinite; nefiind vîndute nici în aceste condiții s-a operat o nouă ieftinire asupra lor. Prețurile inițiale precum și procentele de ieftinire fiind date în tabelul de mai jos, se cere să se calculeze ultimul preț pentru fiecare articol.

	Preț inițial	Procent de ieftinire 1	Procent de ieftinire 2
articolul 1	840	20%	10%
articolul 2	240	25%	5%
articolul 3	170	20%	20%

6. Să presupunem că în 1937 (la 1 ianuarie) cineva avea la CEC suma de 100 lei. Dacă a primit o dobîndă de 5% anual, cîți lei ar avea în prezent (la sfîrșitul anului 1991)? Scrieți schema logică, algoritmul și programul.

RĂDĂCINA PĂTRATĂ

ÎNTREBĂRI:

1. Care este funcția pe care o folosim (în limbajul BASIC) pentru a extrage rădăcina pătrată dintr-un număr?

2. Cum calculăm în modul direct rădăcina pătrată? Se impun condiții?

PROBLEME:

1. Ce va afișa monitorul calculatorului dacă tastăm: PRINT SQR(16)?

2. Dar în cazul tastării PRINT SQR(—25)?

3. Tastați și stabiliți rezultatele următoarelor exemple:

a) PRINT SQR 25
b) PRINT SQR (25)
c) PRINT SQR (25—9)
d) PRINT SQR (25—24)
e) PRINT SQR (—4)
f) PRINT SQR (6.25)
g) PRINT SQR (1/4)
h) PRINT SQR (0.0144)
i) PRINT SQR (3)
j) PRINT SQR (0)

4. Propuneți un program pentru extragerea rădăcinii pătrate dintr-un număr natural B.

5. Concepeți un program pentru extragerea rădăcinii pătrate, utilizînd instrucțiunile FOR-NEXT pentru numerele cuprinse între 1 și 10.

6. Găsiți un program cu ajutorul căruia să putem extrage rădăcina de ordinul patru din numărul 81.

7. Sugerați algoritmul și programul pentru aflarea rădăcinii pătrate din numărul real pozitiv a, fără a folosi instrucțiunea SQR.

8. Exemplificați un program pentru calculul și afișarea rădăcinii pătrate a numerelor N + 1, N + 2, N + 3, N + 4, N + 5.

MEDIA ARITMETICĂ

ÎNTREBĂRI:

1. Definiți media aritmetică a două numere date a și b.
2. De asemenea, definiți media aritmetică a mai multor numere.

PROBLEME:

1. Propuneți un program cu ajutorul căruia să putem determina valoarea mediei aritmetice a două numere date a și b.
2. Pentru problema precedentă încercați un alt program, folosind instrucțiunile READ și DATA, pentru valorile a = 10; b = 8.
3. Să se scrie un program care să calculeze și să afișeze consumul mediu lunar de energie electrică, cunoscînd consumurile (în kwh) pe primul trimestru: 422, 300, 288.
4. Concepeți un program pentru calcularea mediei aritmetice a numerelor: 3, 5, 7, 9, 11.
5. Pentru calculul mediei aritmetice a 10 numere, folosind instrucțiunile: FOR ... NEXT, ce program încercați?
6. Exemplificați algoritmul și programul pentru calculul mediei aritmetice a numerelor naturale cuprinse între 1 și 100, folosind comanda: IF . . . THEN.
7. Folosind ciclul de instrucțiuni FOR . . . NEXT propuneți un alt program pentru problema precedentă. Scrieți schema logică.
8. Întocmiți un program pentru calculul mediei aritmetice a N numere, apelînd la instrucțiunile: IF . . . THEN.
9. Concepeți un program pentru calculul mediilor pentru disciplinele la care nu se dau teze trimestriale, adică media notelor de la oral.
10. Tastați la calculator un program pentru calculul mediilor trimestriale la disciplinele la care se dau teze, adică media aritmetică a mediei notelor la oral și nota la teză.
11. Scrieți un program pentru calculul mediilor trimestriale, introducînd mediile la oral, după aceea notele la teza (dacă nu se dă teza, tastați 0) și completați cu 0.

12. Formulați un program pentru calculul mediei mediilor generale, a tuturor elevilor dintr-o clasă. Presupunem maximum 36 de elevi într-o clasă.

NOTĂ:

După introducerea tuturor mediilor (notelor), se tastează 0, la problemele 9, 10, 11, 12.

MEDIA GEOMETRICĂ

PROBLEME:

1. Să se calculeze media geometrică a numerelor 5 și 12, propunînd un program adecvat.
2. Generalizați problema precedentă pentru numerele a și b. Propuneți algoritmul și schema logică a programului dv.

PARTEA ÎNTREAGĂ

ÎNTREBĂRI:

1. Pentru a calcula partea întreagă a unui număr sau a unei expresii ce instrucțiune folosiți?
2. Cum calculăm în modul direct partea întreagă a numărului x?
3. Argumentul funcției INT sub ce forme se poate prezenta?

PROBLEME:

1. Ce va returna calculatorul dacă vom încerca să aflăm partea întreagă a numerelor 0; 5; —5; 3,5; —3,5; 5,9; —4,2?
2. Dar în cazul numerelor 17/3; —17/3?
3. Prin ce se deosebesc comenzile de mai jos:

a) 10 PRINT INT(15.25)

b) 10 PRINT INT(—15.25)

c) 10 LET X = —15.25

20 PRINT „INT(X) =“; INT(X)

4. Propuneţi un program prin care să calculaţi partea întreagă a numerelor $x = \sqrt{2}$, $y = -\sqrt{3}$

5. Scrieţi schema logică şi programul pentru determinarea valorilor întregi ale lui x, astfel ca expresia $(ax + b)/(x + c)$ să ia valori întregi.

VALOAREA ABSOLUTĂ (MODULUL)

ÎNTREBĂRI:

1. Ce înţelegi prin valoarea absolută (modulul) unui număr?

2. Care este instrucţiunea necesară pentru a obţine valoarea absolută (modulul) unui număr?

3. Cum calculăm în modul direct modulul numărului x?

4. Precizaţi forma pe care o poate lua argumentul funcţiei ABS?

5. Prin ce se deosebesc comenzile de mai jos:

a) 10 PRINT ABS (—16.25)

b) 10 LET x = 16.25

20 PRINT „ABS (x) = „; ABS x

PROBLEME:

1. Realizaţi două variante de program pentru determinarea valorii absolute a numerelor: 0; —8; +8; —3,5; +3,8.

2. Dar pentru următoarele numere: 23/3, —23/3?

3. Propuneţi un program pentru aflarea valorii absolute a numerelor $x = \sqrt{3}$ şi $y = -\sqrt{3}$.

4. Determinaţi, cu ajutorul unui program simplu, valoarea absolută a expresiei E = (5—20)/4.

5. Întocmiţi un program de citire a unui număr, urmat de calculul şi tipărirea modulului său.

ALGEBRĂ

EXPRESII

ÎNTREBĂRI:

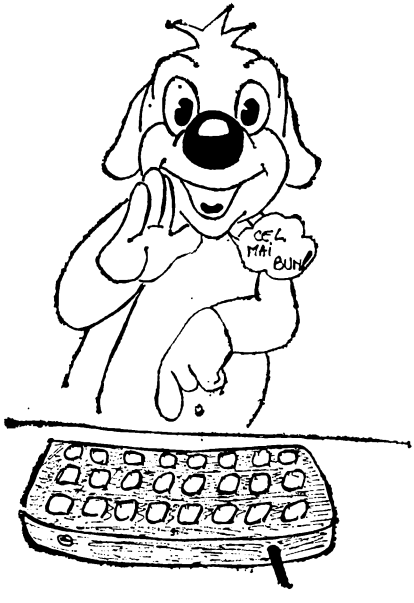

1. De cîte feluri sînt expresiile în limbajul BASIC?

2. Ce se înțelege prin expresii aritmetice?

3. Dar prin expresii algebrice?

PROBLEME:

1. Calculați valoarea numerică a expresiei $E = 3x + y$ pentru valorile $x = 3$ și $y = -10$.

2. Aflați valoarea binomului $3x + 7$ pentru $x = 15$, folosind numai adunări.

3. Determinați valoarea expresiei $y = ax + b$, cînd cunoaștem valorile lui $a = 10$, $b = 7$, $x = 15$.

4. Calculați valoarea polinomului $P(x) = 5x^2 - 3x + 7$ pentru $x = 2$.

5. Găsiți valoarea numerică a polinomului $P(x) = 2x^3 + x^2 - x + 2$ pentru orice valoare a lui x. Propuneți două variante.

6. Introduceți în calculator instrucțiunile necesare pentru aflarea sumei $a + b$ cînd $b = 6$ iar a ia valorile 5, 8, 10, 16, 25. Găsiți două variante: cu INPUT și cu READ-DATA.

7. Propuneți un program cu ajutorul căruia să determinăm valoarea numerică a expresiei $x = \left(\frac{a+b}{a-b}\right)^{a-b}$ pentru valorile $a = 20$, $b = 15$.

8. Întocmiți un program pentru calculul expresiei $y = 8x - 9$ (cu tipărirea, pe același rînd, a numerelor x și y), unde x parcurge mulțimea 1, 2, 3, 4, 5, 6.

9. Se dă polinomul $P(x) = a_n x^n + a_{n-1} x^{n-1} + \ldots + a_1 x + a_0$. Să se facă schema logică și programul pentru calculul valorii lui P pentru x dat.

FUNCȚII

PROBLEME:

1. Fie funcția $f: R \to R$ unde $f(x) = 2x - 3$. Realizați un program care să calculeze valorile funcției f în punctele $-12; -8; -3; 0; 2; 10; 12$.

2. Trasați graficul funcției $g: [0,170] \to R$ unde $g(x) = x + 1$.

3. Fie $f: R \to R$ unde $f(x) = x^3 + 3x - 1$. Concepeți un program care să calculeze valorile funcției pentru diferite valori introduse de la tastatura.

4. Să se traseze graficul următoarei funcții de gradul II:

$f: (0,18) \to R \qquad f(x) = x^2 - 10x + 25$

5. Găsiți valorile funcției $f: R \to R$ definită astfel:

$$f(x) = \begin{cases} 2x - 3 & \text{dacă } x \in (-\infty, 1) \\ 5 & \text{dacă } x = 1 \\ 2x + 4 & \text{dacă } x \in (1, \infty) \end{cases}$$

pentru următoarele valori ale argumentului x: $-200; 24{,}53; 16; 1; 0$.

6. Trasați graficul funcției. $f: [0,200) \to R$ definită astfel:

$$f(x) = \begin{cases} x & \text{dacă } 0 <= x < 2 \\ 2x + 1 & \text{dacă } 2 <= x < 7 \\ (x + 2)/2 & \text{dacă } 7 <= x < 200 \end{cases}$$

ECUAȚII DE GRADUL I

PROBLEME:

1. Să se rezolve ecuația: $10x - 80 = 0$

2. Găsiți soluția ecuației: $1{,}2x + 5{,}8 = 0$.

3. Să se facă schema logică și programul pentru rezolvarea ecuației de gradul I: $ax + b = 0$.

SISTEME DE DOUĂ ECUAȚII DE GRADUL I CU DOUĂ NECUNOSCUTE

PROBLEME:

Rezolvați sistemele de ecuații:

4. $\begin{cases} 2{,}5x + 3{,}7y = 50 \\ 1{,}8x - 4{,}3y = 24 \end{cases}$ 5. $\begin{cases} 5x + 7y = 10 \\ 13x + 19y = 5 \end{cases}$

6. Să se facă schema logică și programul pentru rezolvarea unui sistem de două ecuații de gradul I a cărui formă generală este:

$$\begin{cases} ax + by = e \\ cx + dy = f \end{cases}$$

INTERSECȚIA A DOUĂ DREPTE

PROBLEME:

7. Să se calculeze și să se afișeze coordonatele punctului de intersecție al dreptelor de ecuații:

$$y = 3x - 7 \text{ și } y = -4x + 14$$

8. Care sînt coordonatele punctului de intersecție al dreptelor de ecuații: $y = 5x - 12$ și $y = 2x - 53$?

ECUAȚIA DE GRADUL AL II-LEA

PROBLEME:

9. Rezolvați ecuația: $x^2 - 6x + 9 = 0$

10. Să se facă schema logică și programul pentru rezolvarea ecuației de gradul II: $ax^2 + bx + c = 0$

INECUAȚII

11. Propuneți cîte un program pentru fiecare din inecuațiile de mai jos:

a) $5x + 7 \geqslant 0$ c) $ax + b > 0$

b) $3x - 2 < 0$ d) $ax + b \leqslant 0$

GEOMETRIE PLANĂ

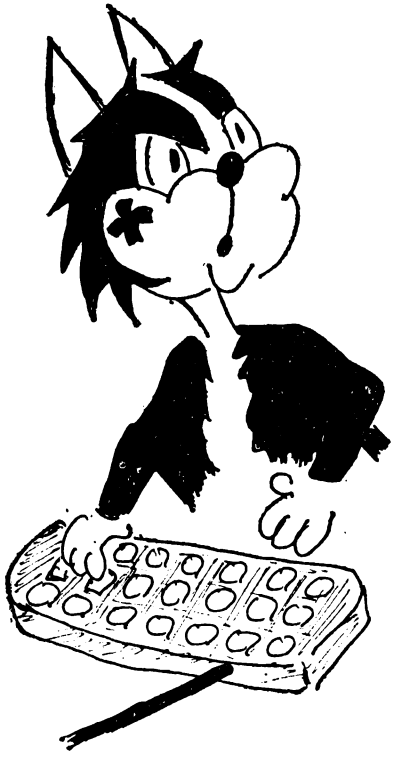

FIGURI GEOMETRICE

ÎNTREBĂRI:

1. Care este instrucțiunea cu ajutorul căreia putem desena un punct pe ecran?

2. Care este forma teoretică a liniei de program și ce condiții trebuie să îndeplinească argumentele?

3. Ce se înțelege prin modul grafic de folosire a ecranului și cum este organizat acesta?

4. Instrucțiunea PLOT reprezintă grafic numai anumite numere. Știți care sînt acelea?

5. Instrucțiunea folosită pentru a realiza un segment de dreapta este DRAW. Știți cum se realizează efectiv trasarea unei linii din punctul de coordonate (x1, y1) în punctul (x2, y2)?

6. Cunoașteți altă metodă cu care am putea desena un segment de dreapta? Cum ar arăta un astfel de program?

7. Cunoașteți modul de lucru al instrucțiunii DRAW? Mai precis, care sînt instrucțiunile necesare pentru unirea următoarelor puncte: A(0, 0), B(80, 0), C(80, 60).

PROBLEME:

1. Concepeți un program prin care să urmăriți obținerea grafică a punctelor din colțurile ecranului.

2. Propuneți un program prin care să trasați axele de coordonate care să plaseze ecranul în primul cadran folosind bucla FOR-NEXT.

3. Executați un alt program pentru problema precedentă, folosind instrucțiunile PLOT și DRAW.

4. Propuneți un program cu ajutorul căruia să putem trasa abscisa și ordonata punctului A(120, 90).

5. Vizualizați pe ecranul monitorului segmentul de dreapta cuprins între punctele A(137, 77) și B(167, 97).

6. Concepeți un program care să deseneze pe ecran segmente orizontale (paralele cu axa Ox) cu lungimea de 50 de puncte.

7. Rezolvați problema precedentă pentru segmente verticale (paralele cu axa Oy), cu aceeași lungime.

8. Desenați un pătrat cu latura de 60 de puncte. Plecarea se va face din originea axelor.

9. Rezolvați problema precedentă, folosind instrucțiunea DRAW.

10. Propuneți un program care să deseneze două pătrate, unul în celălalt, așezate echidistant și avînd laturile de 30, respectiv 20 de puncte. Scrieți și algoritmul.

11. Completați programul de mai jos, în așa fel încît să aibă ca efect desenarea unui triunghi:

```
10 PLOT 105, 118
20 DRAW 22, —31
30 DRAW —47, 16
40 ... ... ... ... ... ... ...
```

12. Întocmiți un program pentru desenarea pe ecran a unui dreptunghi ce are trei dintre vîrfuri în punctele A(100, 100), B(180, 100) și C(180, 160). Ce coordonate are cel de-al patrulea vîrf?

13. Completați programul problemei precedente de așa natură încît desenarea pe ecran să se execute treptat, în timp și color.

14. Programul de mai jos are ca efect desenarea unui dreptunghi. Să se determine:

a) ce dimensiuni are dreptunghiul?

b) ce valori pot lua variabilele x și y?

```
10 PLOT x, y
20 DRAW 25, 0
30 DRAW 0, —28
40 DRAW —25, 0
50 DRAW 0, 28
```

15. Întocmiți un program pentru afișarea diagonalei ecranului.

16. Desenați un pătrat cu latura de 30, avînd ca punct de plecare pe A(50, 50).

17. Reluați programul de mai sus, folosind instrucțiunea PAUSE pentru a vizualiza trasarea laturilor pătratului.

18. Desenați un pătrat cu latura de 40, avînd punctul de plecare în A(100, 100). Încercați ca vizualizarea să se facă treptat și în culori.

19. Propuneți un program în care, plecînd din O (0, 0) să afișați un dreptunghi cu diagonalele sale, știind că dimensiunile acestuia sînt 80 și 60.

20. Ce instrucțiuni considerați că ar trebui folosite pentru afișarea unui punct aleatoriu pe ecran.?

RELAȚII METRICE

PROBLEME:

1. Ce instrucțiuni BASIC sînt necesare pentru realizarea expresiilor geometrice cu care obținem relațiile metrice într-un triunghi dreptunghic?

2. Realizați forma BASIC pentru calculator a expresiilor ariilor figurilor geometrice cunoscute: triunghi, pătrat, paralelogram, dreptunghi, romb, trapez.

3. Ce instrucțiuni BASIC sînt necesare pentru a putea introduce în calculator relațiile în poligoanele regulate înscrise

în cercul de rază R (triunghiul echilateral, pătratul, hexagonul) referitoare la laturi, apoteme și suprafețe. (L, a, S)

4. Scrieți un program pentru calculul unei laturi a unui triunghi, folosind teorema lui Pitagora generalizată.

5. Să se calculeze expresia:

$$c^2 = a^2 + b^2 - 2ab \cdot \cos x$$

pentru valorile 21, —7, PI/6; —9, 11, PI/3; 73, —18, PI/4 date variabilelor a, b, x.

6. Fie un triunghi dreptunghic ABC, avînd catetele de lungime b și respectiv c. Să se determine lungimea ipotenuzei.

7. Fie ABC — un triunghi dreptunghic, avînd o catetă de lungime b. Să se determine lungimea catetei c și înălțimea coborîtă din vîrful unghiului drept, știind că piciorul acestei înălțimi se găsește la distanța m față de B, iar lungimea ipotenuzei este a.

8. Fie un triunghi oarecare ABC, avînd lungimile laturilor b, c și unghiul dintre ele A. Să se determine lungimea celei de a treia laturi, aria și perimetrul triunghiului, lungimea medianei dusă din vîrful A, lungimea bisectoarei interioare a unghiului A.

ARII

PROBLEME:

1. Propuneți un program care să calculeze aria și perimetrul unui triunghi isoscel care are lungimea bazei b, iar laturile egale de lungime a.

2. Tastați un program care să determine aria și perimetrul unui triunghi dreptunghic știind că are catetele de lungime b și respectiv c.

3. Realizați un program care să determine perimetrul și aria unui triunghi echilateral, știind că latura triunghiului are lungimea l.

4. Întocmiți un program care să calculeze aria, perimetrul și diagonalele unui trapez dreptunghic, știind că are baza mare de lungime a, baza mică de lungime b și înălțimea de lungime h.

5. Introduceţi în calculator un program care să afişeze aria, perimetrul şi diagonalele unui trapez, ştiind că are baza mare de lungime a, baza mică de lungime b, una din laturile neparalele de lungime c, iar înălţimea de lungime h.

6. Scrieţi algoritmul şi programul pentru a afla aria, perimetrul şi apotema unui hexagon regulat de latura l = 10.

7. Formulaţi un program care să determine lungimea şi diametrul cercului de raza r.

8. Să se determine lungimea arcului de A radiani, aria sectorului AOB şi aria segmentului de cerc, S, într-un cerc de raza r, cu ajutorul unui program.

9. Găsiţi un program care să determine latura, apotema şi aria triunghiului echilateral, în funcţie de raza cercului circumscris R.

10. Concepeţi un program cu ajutorul căruia să aflaţi latura, apotema şi aria pătratului, în funcţie de raza cercului circumscris R.

11. Formulaţi un program care să determine latura, apotema şi aria hexagonului regulat, în funcţie de raza cercului circumscris R.

12. Scrieţi algoritmul şi programul care să calculeze aria, perimetrul şi diagonala unui pătrat de latură l.

13. Să se scrie un program cu ajutorul căruia să se determine perimetrul, aria şi ipotenuza a, ale unui triunghi dreptunghic, atunci cînd se dau catetele b şi c.

14. Tastaţi un program care să determine aria, perimetrul şi diagonala unui dreptunghi de lungime a şi lăţime b.

15. Să se calculeze aria, perimetrul şi diagonalele unui romb de latura l, atunci cînd se dă un unghi a al rombului.

16. Arătaţi modul prin care putem determina aria unui dreptunghi folosind calculatorul.

17. Întocmiţi un program care să arate modul în care se află aria unui pătrat.

18. Folosiţi un program care să arate cum se află aria unui triunghi, ştiind că b = 160, h = 120.

19. Aria paralelogramului se poate afla folosind un program adecvat. Propuneţi un astfel de program.

20. Pentru calcularea ariei discului există un program corespunzător. Recomandaţi-l!

NOTĂ: Pentru rezolvarea problemelor 16—20 folosiţi unitatea de arie u^2.

CERCUL

ÎNTREBĂRI:

1. Desenarea pe ecran a unui cerc necesită folosirea unei instrucțiuni. Care este aceea?
2. Care este forma toretică a instrucțiunii?
3. Ce condiții trebuie să îndeplinească coordonatele centrului cercului și raza acestuia?
4. Ce relații putem stabili între coordonatele centrului cercului, raza și dimensiunile ecranului?
5. Ce instrucțiuni puteți folosi ca desenarea pe ecran să se facă color, iar viteza de trasare să fie mai lentă?
6. Ce instrucțiune puteți utiliza pentru a desena pe ecran un arc de cerc?
7. Care este forma teoretică a instrucțiunii „DRAW" în această situație?

PROBLEME:

1. Propuneți o instrucțiune care să aibă ca efect desenarea pe ecran a unui cerc cu centrul în punctul A(112, 65) și raza de 30.
2. Concepeți un program pentru problema precedentă, cu condiția ca pe ecran să apară și centrul cercului.
3. Realizați un program pentru desenarea unui cerc cu centrul în punctul A(100, 100), de raza 50 și avînd o tangentă în punctul B(100, 150).
4. La cercul obținut în problema precedentă duceți tangentele în următoarele puncte: C(100, 50); D(50, 100); E(150, 100).
5. În cercul cu centrul A(100, 100) și raza R = 40 trasați diametrele paralele cu axele Ox și Oy.
6. Desenați un cerc cu ajutorul a două semicercuri care pornesc din punctul A(40, 120).
7. Trasați un cerc tangent interior la cercul din problema precedenta, în punctul A.
8. Să se deseneze un disc negru în mijlocul ecranului cu raza de 50.
9. Construiți 50 de cercuri concentrice cu lungimile razelor cuprinse între 1 și 50, avînd centrul în punctul O(127, 87).

10. Observați vreo legătură între programele de la problemele 8 și 9?

11. Să se deseneze două cercuri concentrice cu centrul în punctul A(85, 70) și razele de 41, respectiv 62.

12. În punctul M(100, 80), trasați 5 cercuri concentrice echidistante, cu condiția ca raza minimă să fie de 10, iar cea maximă de 50. Scrieți algoritmul și programul.

13. Uniți punctele A(155, 108) și B(70, 80) printr-un arc de cerc a cărui lungime să fie egală cu a razei.

14. Propuneți un program prin care să dispunem 5 cercuri de raza R = 5 pe o dreaptă paralelă cu axa OX ce trece prin punctul A(0,25), avînd distanța între centre de 30.

15. Cum va arăta programul de la problema precedentă dacă dorim ca cercurile să fie dispuse în lungul unei drepte paralele cu axa OY ce trece prin punctul A(25,0).

16. Se dă cercul cu centrul O(130, 90) și raza de 60; desenați un cerc secant primului, de aceeași rază, dar deplasat pe axa OX la distanța de 50 în dreapta.

17. Se dă cercul cu centrul O(120, 80) și raza de 50. Trasați un nou cerc secant primului, de aceeași rază, dar deplasat pe axa OY la distanța de 30 în sus.

18. Folosind instrucțiunile de ciclare „FOR" și „NEXT", încercați să vizualizați pe ecranul monitorului 10 cercuri aleatoare cu raza R=25. Propuneții o schemă logică.

GEOMETRIA ÎN SPAŢIU

CORPURI GEOMETRICE
ARII ŞI VOLUME

Rezolvaţi problemele 1—9, introducînd valorile pe care le doriţi de la tastură.

PROBLEME:

1. Se dă un cub de latura a. Să se determine Al, At, V, r = lungimea razei sferei înscrise, R = lungimea razei sferei circumscrise, d = lungimea diagonalei. Propuneţi schema logică.

2. Să se determine aria totală, volumul şi lungimea diagonalei unui paralelipiped dreptunghic, care are lungimea laturilor a, b, c.

3. Se dă o prismă regulată dreaptă, avînd baza un poligon cu n laturi, cu latura l, a cărui apotemă a bazei este a. Ştiind că înălţimea prismei este I, să se calculeze: aria laterală, aria totală şi volumul prismei.

4. Se dă o piramidă regulată, avînd baza un poligon cu n laturi, de latura l. Ştiind că înălţimea prismei este I, iar apotema bazei a, să se calculeze: aria totală, volumul şi lungimea razei sferei înscrise.

5. Se dă un trunchi de piramidă, avînd bazele poligoane regulate cu n laturi, şi înălţimea I. Ştiind că latura bazei mari este l1, latura bazei mici este l2, să se calculeze: aria laterală, aria totală şi volumul trunchiului de piramidă.

6. Se dă un cilindru drept avînd lungimea generatoarei G. Să se determine: aria laterală, aria totală şi volumul cilindrului care are raza r.

7. Să se determine aria laterală, aria totală şi volumul conului circular drept care are înălţimea I şi raza r.

8. Se dă un trunchi de con avînd înălţimea I, iar razele bazelor r1 şi respectiv r2. Să se determine: aria laterală, aria totală şi volumul trunchiului de con.

9. Să se determine aria şi volumul unei sfere de rază r. Scrieţi algoritmul şi programul.

REPREZENTAREA CORPURILOR GEOMETRICE

10. Listaţi un program cu care să se deseneze un trunchi de piramidă patrulateră regulată.

11. Întocmiţi un program cu care să se deseneze un trunchi de piramidă hexagonală regulată.

12. Lansaţi în execuţie un program care să deseneze pe ecranul monitorului un cub.

13. Întocmiţi un program cu care să se deseneze un cub şi să se sugereze expresia volumului acestuia.

14. Scrieţi un program cu care să desenaţi o prismă triunghiulară dreaptă.

15. Concepeţi un program cu ajutorul căruia să afişăm o prismă triunghiulară oblică.

16. Realizaţi un program care să deseneze o piramidă triunghiulară.

17. Tastaţi la calculator un program cu care să se deseneze o piramidă patrulateră regulată.

18. Propuneţi un şir de instrucţiuni într-un program cu care să se afişeze pe ecranul monitorului o piramidă hexagonală regulată.

PROIECŢII

PROBLEME:

1. Realizaţi un program care să proiecteze în planul orizontal un cerc aflat pe un plan înclinat sub un unghi $0 < a < 90°$.

2. Concepeţi un program cu ajutorul căruia să puteţi proiecta în planul orizontal un semicerc aflat pe un plan înclinat sub un unghi $0 < a < 90°$.

3. Dîndu-se un cerc care se găseşte pe un plan înclinat sub un unghi $0 < a < 90°$, încercaţi să realizaţi un program care să proiecteze acest cerc în planul vertical.

4. Găsiţi un program care să proiecteze în planul vertical un semicerc.

5. Proiectaţi pe ecranul monitorului umbra unui cerc ale cărui coordonate sînt date de la tastatură.

DESFĂȘURAREA CORPURILOR GEOMETRICE

PROBLEME:

1. Desenați cu ajutorul calculatorului un cilindru de rază r = 28 și înălțimea h = 100 și apoi desfășurați-l!

2. Realizați un program care să deseneze un cilindru oblic cu raza r = 40 și înălțimea h = 20.

3. Dîndu-se un cilindru circular drept cu raza r = 40 și înălțimea h = 120, încercați să-l desenați și să-i faceți desfășurarea.

4. Concepeți un program cu ajutorul căruia să puteți desena un trunchi de con circular drept cu înălțimea h = 100, raza bazei mici r = 30 și raza bazei mari R = 60 și desenați apoi și desfășurarea acestui trunchi de con.

5. Găsiți un program cu ajutorul căruia să puteți desena pe ecranul monitorului un con circular drept de înălțime h = 120 și raza r = 15 și desfășurarea lui.

TRIGONOMETRIE

FUNCȚIILE TRIGONOMETRICE

ÎNTREBĂRI:

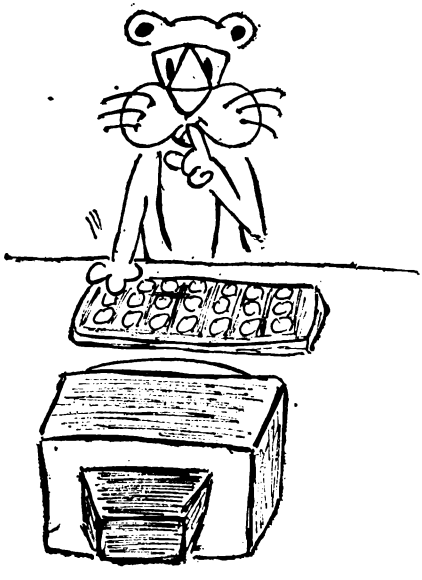

1. Enumerați funcțiile trigonometrice studiate la matematică în cursul gimnazial.
2. Care este forma de prezentare a comenzii pentru fiecare din aceste funcții?
3. Care este unitatea de măsură în care este exprimat unghiul funcției trigonometrice cînd lucram cu calculatorul?
4. Ce altă unitate de măsură ați învățat pentru a exprima mărimea unghiurilor și a arcelor?
5. Care este formula de transformare a radianilor în grade sexagesimale?
6. Dar cea de transformare a gradelor sexagesimale în radiani?
7. Care este tipul de paranteze utilizat pentru a exprima argumentul unei funcții trigonometrice?
8. Ce puteți afirma despre numărul „PI"?

PROBLEME:

1. Determinați valorile lui sin x pentru următoarele unghiuri date în radiani: 0, PI/6, PI/4, PI/3, PI/2, PI.
2. De asemenea, pentru funcțiile cos x și tg x.
3. Calculați în modul direct valoarea expresiei:

sin(2*PI — 2*PI/3).

4. Concepeţi un program în BASIC prin care să obţineţi pe ecran trei coloane, astfel:

— pe prima sa apără toate unghiurile de la 0 la 90 (în grade sexagesimale);

— pe a doua să apară unghiurile corespunzătoare ca mărime celor din prima coloană, exprimate în radiani;

— pe a treia să fie afişate valorile sinusului fiecărui unghi trecut în tabel.

5. Realizaţi un program asemănător cu cel precedent prin care să afişaţi toate valorile funcţiei cos x pentru unghiurile de la 0 la 90 grade, din cinci în cinci grade.

6. Cum va arăta programul de la problema „4", dacă dorim să obţinem încă două coloane cu valorile cosinusului şi ale tangentei pentru fiecare din unghiurile date?

7. Afişaţi valorile funcţiei sinus ale unghiurilor cuprinse între 1° şi 89° din grad în grad şi trasaţi graficul.

8. De asemenea, valorile funcţiei cosinus ale unghiurilor cuprinse între 1° şi 89° din grad în grad şi trasaţi graficul.

9. Tipăriţi valorile funcţiei tangentei ale unghiurilor cuprinse între 1° şi 89° din grad în grad şi trasaţi graficul

10. Expuneţi pe ecranul unui monitor valorile funcţiei contangentă ale unghiurilor cuprinse între 1° şi 89° din grad în grad, şi trasaţi graficul.

11. Concepeţi un program prin care să se afişeze valorile funcţiilor trigonometrice din minut în minut, începînd de la o anumită valoare a argumentului.

REZOLVAREA TRIUNGHIURILOR DREPTUNGHICE

PROBLEME

1. Folosind funcţiile trigonometrice, întocmiţi un program prin care să se construiască triunghiuri dreptunghice cu aceeaşi ipotenuză şi un unghi ascuţit dat. Se dau valori între 5° şi 85°, din 5° în 5°.

2. Tastați un program unde, folosind cercul și funcțiile trigonometrice, să se construiască mai multe triunghiuri dreptunghice cu aceeași ipotenuză și cu un unghi ascuțit luînd valori din 10 în 10 între 5^b și 355°.

3. Determinați unghiurile unui triunghi dreptunghic, cunoscînd ipotenuza (a) și o catetă (b), folosind instrucțiunile unui program.

DIVERSE

PREZENTAREA ÎN CULORI A PROGRAMELOR

ÎNTREBĂRI:

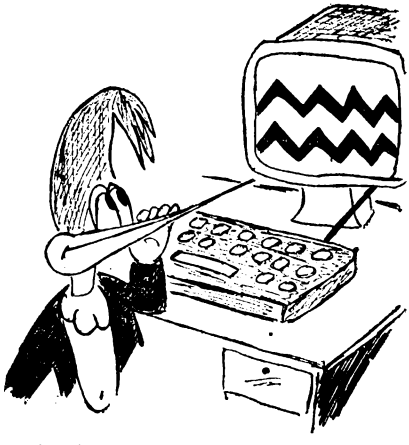

Putem utiliza un televizor sau un monitor color și, în acest caz, lucrul cu calculatorul devine mai plăcut, fiindcă acesta permite colorarea ecranului, a caracterelor numerice și alfabetice, a graficelor etc.

1. Prin acționarea în anumite instrucțiuni a tastelor de la 0 la 7 se obțin opt culori. Dacă le știți, explicați-le!

2. Cum apar aceste culori pe monitorul alb-negru?

3. Cele opt culori pot fi utilizate ca argument la unele instrucțiuni. Care sînt acestea?

4. Prezentați formele generale ale acestor instrucțiuni.

5. Executați programul de mai jos și notați ce culori se obțin pe conturul ecranului (bordura lui) dacă tastați:, BORDER 1, BORDER 2, BORDER 3, BORDER 4 BORDER 5, BORDER 6, BORDER 7, BORDER 0.

6. Procedați la fel pentru: PAPER 1, PAPER 2, PAPER 3, PAPER 4, PAPER 5, PAPER 6, PAPER 7, PAPER 0.

PROBLEME:

1. Tastați o comandă care să afișeze pe ecranul monitorului cuvîntul „ȘCOALĂ" de culoare neagră pe un fond galben.

2. În exemplul precedent înlocuiți pe zero de la INK cu numerele 1, 2, 3, 4, 5, 7. Ce observați?

3. Scrieți un program în care mesajul „MIRCEA“ să devină clipitor (să pîlpîie).

4. Propuneți programe în care perpetuarea culorilor să se facă repede, ritmic și cu mai puține tastări pentru BORDER, PAPER, INK.

5. Aplicați conținutul problemei precedente pentru instrucțiunea PAPER.

6. Încercați încă odată pentru instrucțiunea INK.

7. Cînd porniți lucrul, la calculator, puteți începe cu o instrucțiune de acest gen: BORDER 2: PAPER 1: INK 7 sau 10 BORDER 1: PAPER 5: INK?

8. Cum veți proceda ca să afișați în mijlocul ecranului mesajul „IULIA“ cu litere albe pe fond verde?

9. Modificați programul precedent, astfel ca mesajul nostru să devină clipitor.

10. Compuneți un program ca în punctul de coordonate (5, 10) al monitorului să apară mesajul clipitor „CHINDIA“ cu litere albe pe fond negru, folosind alte instrucțiuni ca pînă acum.

11. Același program, dar să inversați culorile.

12. Găsiți o nouă variantă în care mesajul „CHINDIA“ să apară cînd normal, cînd clipitor (pîlpîind).

13. Scrieți un program care să prezinte pe ecran, sub formă de benzi verticale, culorile curcubeului.

14. Concepeți un program prin care să obțineți pe ecran, separat, culorile violet și portocaliu.

EFECTELE SONORE ALE CALCULATORULUI

NOȚIUNI TEORETICE:

— Unele interpretoare BASIC, cum sînt cele folosite la calculatoarele românești HC-85, CIP, HC-90, TIM-S, a MIC etc. cît și cele străine SINCLAIR SPECTRUM, COBRA etc., au facilități muzicale. Fiind înzestrate cu un difuzor sînt capabile să producă multe melodii pe placul tuturor.

* * *

— Producerea sunetelor se face cu instrucţiunea BEEP.

— Forma generală a instrucţiunii este:

nr. linie BEEP d, i.

unde: *d* — reprezintă *durata în secunde* a sunetului respectiv şi este o constantă, variabilă sau expresie numerică. Durata în secunde are valori cuprinse între 0 şi 10;

i — indică *înălţimea sunetului* (frecvenţa) şi este o constantă, o variabilă sau expresie numerică. Se măsoară în semitonuri şi are valori permise între — 60 şi + 69.

— Folosirea unor valori în afara limitelor produce o eroare care se soldează cu întreruperea execuţiei şi apariţia pe ecranul monitorului a unui mesaj de eroare.

CODIFICAREA NOTELOR

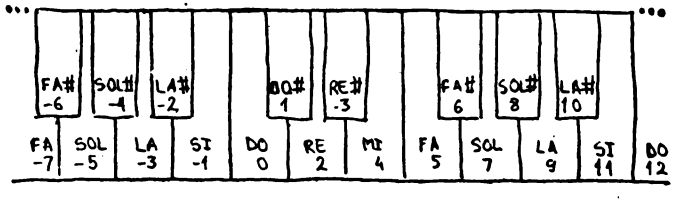

Pentru a înţelege cu uşurinţă ce urmează trebuie să ne imaginăm claviatura unui pian.

Corespondenţa dintre valorile lui *i* şi gama muzicală (temperată) este dată de următoarea regulă:

Notei DO din octava 1 (DO central de pe claviatura unui pian) îi corespinde valoarea 0 (vezi figura) mergînd în sus (DO #, RE, RE #...) se creşte valoarea lui i cu cîte o unitate, mergînd în jos (SI, SIb, LA...) se scade cîte o unitate, pînă la limitele date mai sus, care depind de claviatura pianului. Precizăm că în gama temperată DO # este aceeaşi cu nota REb etc., respectiv, diezii şi bemolii au ca efect adunarea sau scăderea unei unităţi la valoarea corespunzătoare notei (similar ca la pian).

PROBLEME:

1. Ce formă vom atribui unei instrucţiuni pentru a obţine sunetul DO, pe durata unei secunde?

2. Dar pentru a obţine sunetul RE cu durata de 0,2 secunde?

3. Idem, pentru sunetul LA cu durata de 0,2 secunde.

4. Propuneţi un program prin care calculatorul să execute gama DO MAJOR, unde durata sunetului să fie de 0,2 secunde

5. Alcătuiţi un program cu două linii pentru problema precedentă.

6. Formulaţi un mic program unde calculatorul să cînte arpegiul gamei DO MAJOR într-un tempo de optime.

7. Completaţi programul problemei precedente de aşa natură, încît să se obţină arpegiul gamei DO major în ambele sensuri.

8. Tastaţi un program în care calculatorul să redea arpegiul gamei DO major în ambele sensuri, în octava a doua, în tempo de 0,2 secunde.

9. Concepeţi un program cu un număr cît mai mic de linii pentru problema precedentă.

10. Încercaţi generalizarea problemei precedente referitoare la schimbarea octavei.

11. Continuaţi generalizarea problemei anterioare, extinzîndu-vă şi la durată şi înălţimea sunetului.

12. Scrieţi un program în urma căruia calculatorul să redea gama DO major în ambele sensuri în tempo de o optime (0,2 secunde).

13. Exemplificaţi un program prin care calculatorul să producă note din ce în ce mai acute, pînă la limita posibilităţilor acestuia.

14. Propuneţi un program care să genereze sunete de durate şi înălţimi aleatoare, pe un timp nedefinit apelînd la comenzile BEEP şi RND.

15. Parcurgînd instrucţiunile programului de mai jos veţi recunoaşte o melodie cunoscută.

```
5 READ 0, p, fa, sol, la, si, do, re
8 DATA .2, .4, 5, 7, 9, 10, 12, 14
10 BEEP 0, fa: BEEP O, fa: BEEP p, fa: BEEP p, la
20 BEEP 0, sol: BEEP O, sol: BEEP p, sol:
   BEEP p, la
30 BEEP p, la: BEEP p, la: BEEP, p, la
40 BEEP p, fa: BEEP O, fa: BEEP p, fa: BEEP p, la
```

16. Executînd programul de mai jos, veți obține ca efect o melodie care va imita rîsul.

```
10 FOR I = O TO 1000
20 LET A = COS I + 0.5
30 BEEP .1, —10*A + 1: BEEP .1, —20*A + 1
40 BEEP .1, —30*A + 1
50 NEXT I
```

17.

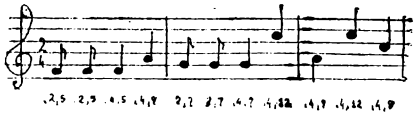

Tastați programul care codifică partitura cîntecului „CUCULE, PASĂRE SURĂ!", după IOAN D. CHIRESCU.

18. Concepeți, folosind instrucțiunile de ciclare, un program pentru reproducerea gamei în una din cele nouă octave.

19. Pentru reproducerea arpegiului în diferite octave, realizați un program adecvat.

20. Desenați portativul și vizualizați notele reproduse în gamă, în octava a 5-a, tastînd un program corespunzător.

21. Realizați un program pentru vizualizarea notelor care se intonează prin acționarea tastelor 1—8, ca la claviatura unui pian.

SITUAȚII ALEATOARE

ÎNTREBĂRI:

1. Ce semnificație are în limba română cuvîntul „aleator"?

2. Dar în matematică „variabila aleatoare"?

3. Cînd utilizăm funcția RND, rezultatul va fi un număr aleator. Știți în ce interval vor fi cuprinse?

PROBLEME:

1. Propuneți un program care să genereze zece numere aleatoare.

2. Formulați un program prin care să generăm 10 numere aleatoare cuprinse între 0 și 5, adică [0,5).

3. Concepeţi un mic program care să genereze 10 numere aleatoare cuprinse între 0 şi exclusiv 8, adică [0,8).

4. Încercaţi un program care să genereze 10 numere aleatoare cuprinse între 10 şi 175. În această situaţie numerele vor fi cuprinse între 0 şi 166, dar niciodată 166.

PROGRAME DIVERSE

PROBLEME:

1. Ce instrucţiuni vom folosi şi introduce în calculator pentru a obţine zgomotul unui tren în mişcare?

2. Cronometru — Ceasul care conferă o anumită frecvenţă apariţiilor elementare într-un calculator personal poate, în particular, să servească drept ceas în sens clasic. Se pot astfel măsura duratele din secundă în secundă.

La calculatoarele HC-85 şi TIM-S acest lucru se realizează citindu-se adresa de memorie 23672.

3. Concepeţi un program de simulare a aruncării a două zaruri.

4. Concepeţi un program prin care să obţinem conversia din grade celsius în grade Fahrenheit.

5. Probabilitatea de apariţie a „capului" şi a „pajurei" la aruncarea unei monede se poate determina cu ajutorul calculatorului. Propuneţi un program.

6. HC-90 poate deveni şi maşină de scris. Cunoaşteţi programul? Dacă da, propuneţi unul!

7. Folosind instrucţiunile LET, PRINT, PAUSE, GO TO, întocmiţi un program cu care să simulaţi aruncarea a două zaruri.

8. Concepeţi, apelînd la instrucţiunile de ciclare, un program cu care să verificaţi „Legea numerelor mari".

9. Tastaţi un program pentru întocmirea unor variante de PRONOSPORT.

10. Întocmiţi un program pentru „extragerea" dintr-o urnă a „n" bile în vederea completării unor „a" variante la LOTO sau PRONOEXPRES.

11. Încărcaţi un program care să permită scrierea textelor „LA MULŢI ANI" începînd din punctul A(8,5) şi „ILINCA" din punctul B(10,8), unde caracterele textului să apară progresiv pe ecran pe măsură ce cursorul avansează.

12. Concepeţi un program care să permită scrierea unui text care să parcurgă ecranul pe linia 20 „INFORMATICA".

FAZA NAȚIONALĂ A CONCURSULUI DE INFORMATICĂ PENTRU CLASELE V—VIII, DE LA NĂVODARI, (15—25 IULIE 1989)

CLASA A V-A

Să se scrie un program care să genereze aleator trei numere naturale x, y, z mai mici decît 100, diferite de zero și să se afișeze suma inverselor lor sub formă de fracție ireductibilă, adică:

$$\frac{a}{b} = \frac{1}{x} + \frac{1}{y} + \frac{1}{z};$$

CLASA A VI-A

Să se elaboreze un program pentru a calcula și afișa anul, luna, ziua, ora și minutul revenirii unei rachete pe pămînt cunoscîndu-se anul, luna, ziua, ora și minutul plecării și durata zborului acesteia în minute. Zborul durează cel mult un an.

CLASA A VII-a

Să se scrie un program care citind o secvența de n numere naturale mai mici sau egale cu 100, ($a < 20$) și numărul natural A, să se insereze între două componente vecine, a căror diferență în valoare absolută este mai mare sau egală cu A, partea întreagă a mediei aritmetice a lor, pînă cînd va rezulta o secvență de numere naturale în care diferența în valoare absolută între oricare două elemente vecine să fie mai mică decît A.

CLASA A VIII-A

Se dau trei perechi de numere (x1, y1), (x2, y2), (x3, y3), care reprezintă coordonatele a trei puncte în plan, unde xi, yi $\in$ [1, 150]. Să se scrie un program care verifică dacă acestea pot forma un triunghi și, în caz afirmativ, să se deseneze și să se calculeze suprafața acestui triunghi și să se determine natura sa: isoscel, echilateral, dreptunghic.

RĂSPUNSURI

TEORIE

INSTRUCȚIUNI ȘI PROGRAME

ÎNTREBĂRI:

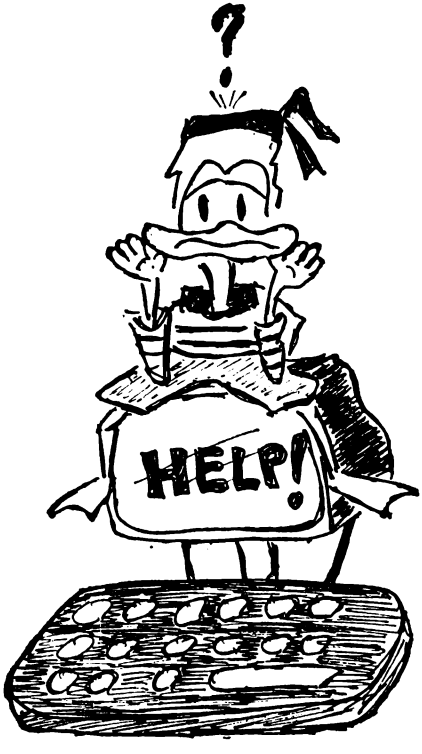

1. Calculatorul poate fi folosit prin intermediul comenzilor/instrucțiunilor.

2. O comandă dată într-un program se numește instrucțiune și se referă la o singură operație ce corespunde unui pas elementar din rezolvarea unei probleme.

3. Instrucțiunea este formată dintr-un „cuvînt-cheie" și unul sau mai multe argumente. „Cuvîntul-cheie" definește prin intermediul limbii engleze numele instrucțiunii.

Argumentul unei instrucțiuni fiind o constantă, o expresie, o condiție, un mesaj, un șir de caractere, o funcție sau o combinație a acestora.

4. O instrucțiune are următoarea structură:

n instrucțiune argumentul

unde:

n — reprezintă eticheta liniei care indică ordinea de intrare în program;

mnemonica — indică tipul instrucțiunii care se va executa;

argumentul — reprezintă informațiile necesare realizării instrucțiunii sub formă de constante, variabile sau expresii. Exemplu: 10 LET x = 8.

5. De două feluri:

a) nenumerotate — adică, comenzi;

b) numerotate — adică instrucțiuni propriu-zise.

6. În cadrul unei instrucțiuni argumentele sînt separate prin separatorii:

— virgula;

— punct și virgulă.

7. Comanda se execută imediat după tastarea lui CR și nu se stochează în memoria calculatorului.

Instrucțiunea nu se execută imediat, ci se stochează ca linie de program în memoria calculatorului și se poate executa printr-o comandă RUN ori de cîte ori se dorește acest lucru.

8. ATENȚIE:

Tastarea lui CR este obligatorie atît la terminarea unei comenzi cît și la terminarea unei linii program.

9. O linie program conține una sau mai multe instrucțiuni separate prin două puncte („ : ").

10. Numerele de linie trebuie să fie întregi și cuprinse între 1 și 9999.

11. Liniile de program, în practică, se notează din 10 în 10, creînd astfel posibilitatea inserării cu ușurință a unor noi linii.

12. O comandă devine instrucțiune cînd linia primește un număr de ordine, adică o etichetă.

13. Programul cuprinde o mulțime de instrucțiuni/comenzi scrise într-un limbaj pe care îl înțelege calculatorul.

14. Programul reprezintă descrierea unui algoritm alcătuit pentru rezolvarea unei anumite probleme, cu ajutorul instrucțiunilor unui anumit limbaj.

15. BASIC, PASCAL, LOGO, COBOL, FORTRAN, dBASE, C.

16. Pentru a executa un program trebuie folosită comanda RUN.

Forma generală este:

— RUN — pentru a executa tot programul;

— RUN urmat de numărul liniei — cînd vrem să executăm un program începînd cu o linie oarecare.

17. Această instrucțiune este CLS.

ALGORITMI. SCHEME LOGICE

ÎNTREBĂRI:

1. Prin „algoritm“ se înțelege o secvență finită și ordonată de operații care, pornind de la o mulțime finită de date inițiale, prin aplicarea unor raționamente, operații, transformări, conduce la o mulțime finită de rezultate.

2. Se compune din unul sau mai mulți pași ,un pas reprezentînd efectuarea unei singure operații din șirul celor care compun algoritmul.

3. Algoritmul lui Euclid, folosit pentru obținerea c.m.m.d.c. a două numere naturale. Algoritmul împărțirii întregi a două numere naturale etc.

4. a) Generalitatea (universalitatea)

Un algoritm este util dacă rezolvă nu numai o problemă particulară, concretă, ci o întreagă clasă de probleme asemănătoare;

b) Finitudine — eficacitate adică algoritmul să se termine după un număr finit de operații;

c) Simplitate și claritate — să fie descris cît mai simplu, ușor de înțeles, precis și clar. Să fie unic în descriere;

d) Corectitudinea — adică să rezolve corect orice problemă din clasa de probleme la care se referă;

5. Operații de calcul — efectuează calculele indicate de algoritm; Operații de decizie — care determină valoarea de adevăr a propoziției.

6. Algoritmii liniari — sînt cei alcătuiți numai din operații de calcul:

Algoritmii cu ramificații — sînt cei care cuprind și operații de calcul și operații de decizie.

7. — limbajul convențional (pseudocod);

— scheme logice;

— limbaj algoritmic;

— tabele de decizie;

— diagrame de structură.

8. Este reprezentarea prin scheme logice.

9.

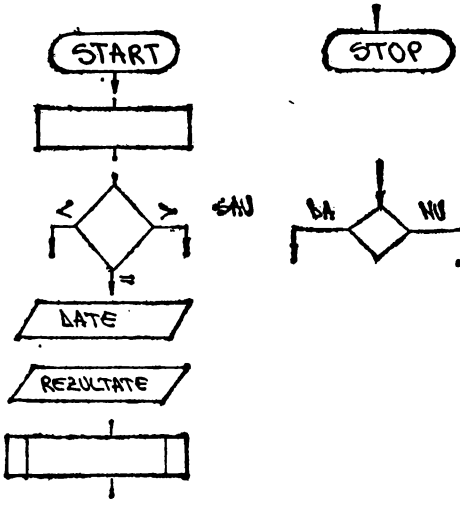

Schema logică este alcătuită din blocuri în care se stabilesc legături orientate cu săgeţi. Blocurile au diferite forme grafice.

10. Bloc terminal

Bloc de calcul

Bloc de decizie

Bloc de intrare

Bloc de ieşire

Bloc de procedură

11. Legătura se face cu săgeţi, avînd ciruitul de sus în jos. Cînd nu se poate evita intersectarea săgeţilor, se apelează la un conector care se reprezintă printr-un cerc cu un număr sau literă în interior. Acesta permite întreruperea circuitului.

AFIŞAREA PE ECRAN

ÎNTREBĂRI:

1. Aceste semne pot fi: litere, cifre, simboluri, puncte grafice.

2. Avem 704 căsuţe aranjate în 22 de linii şi 32 de coloane, care sînt numerotate de la 0—21 pentru linii (de sus în jos), iar coloanele de la 0—31 (de la stînga la dreapta). Originea se află în colţul stînga sus. Folosirea ecranului în acest mod se numeşte *modul text.*

3. Este un pătrat cu latura de 8 puncte mici. În interiorul acestora apar cifrele, literele etc.

4. Instrucţiunea folosită este PRINT AT, care în limba engleză înseamnă „tipăreşte (afişează) în locul". Instrucţiunea are forma: n PRINT AT a, b; c, unde:

n = numărul instrucţiunii (eticheta);
a = numărul de linie unde se doreşte tipărirea;
b = numărul de coloane unde se doreşte tipărirea;
c = reprezintă caracterul ce urmează a fi tipărit în locul stabilit.

5. Are ca efect afişarea pe linia 5, coloana 13, a numărului 157.

6. Va apărea în căsuţa aflată pe linia 9 şi coloana 16, numărul 8, care este valoarea variabilei x.

7. În prima instrucţiune apare „x" în punctul de intersecţie a liniei 10 cu coloana 21, fără comanda RUN, ci numai cu CR şi poate fi folosită numai o singură dată, dacă se lucrează în modul direct. După executarea comenzii, instrucţiunea dispare din memoria calculatorului. La a doua instrucţiune se tastează RUN şi CR şi programul rămîne în memoria calculatorului.

8. Începînd cu punctul de coordonate (10,21) va apărea cuvîntul „CHINDIA".

9.
```
10 LET x = 1989
20 PRINT AT 9,16; „x = "; x
```

10.
```
10 LET A = 17 + 999
20 PRINT AT 8,14; „17 + 999 = "; A
```

PROBLEME:

11.
```
10 LET X = 10
20 LET Y = (9 * x↑2)/3
30 PRINT AT 6, 10; „Y = "; Y
```

12.
```
10 LET X = 625
20 LET Y = (4 * SQR X)/2
30 PRINT AT 7, 13; „Y = "; Y
```

13.
```
10 PRINT AT 11,16; „A"
```

14. Instrucţiunea PRINT TAB deplasează cursorul în cadrul aceleiaşi linii, în coloana specificată şi tipăreşte lista de caractere dorită. Cursorul se deplasează pe linia următoare în cazul de excepţie cînd poziţia de tipărire specificată se află înaintea poziţiei de tipărire actuală.

15. Instrucțiunea este:

PRINT TAB coloană; listă

— „coaloana“ este numărul coloanei din cadrul liniei curente unde se dorește tipărirea;

— „lista“ reprezintă șirul de caractere ce urmează a fi tipărit începînd cu coloana stabilită.

16. 10 PRINT AT 3,1; „ŞCOALA“;

17. 20 PRINT TAB 16; „ELEV“

Elementele de tipărire care urmează instrucțiunilor TAB sau AT sînt de obicei terminate cu „;“. Dacă s-ar folosi „,“ sau nimic, cursorul, după ce este poziționat, se deplasează.

18. Folosim instrucțiunea PAUSE a; care oprește execuția pe o durată de a/50 secunde.

19. Forma teoretică este: n PAUSE a, unde

n — numărul de linie

PAUSE — instrucțiunea

a — numărul perioadelor de balciaj ale ecranului (20 ms pentru fiecare ecran).

20. 10 PAUSE 50

21. 10 PAUSE O — oprește execuția programului definitiv.

Valoarea maximă a variabilei a este de 65535, adică aproximativ 22 de minute.

ARITMETICĂ

NUMERE

ÎNTREBĂRI:

1. Instrucțiunea utilizată este: PRINT

2. Forma generală este:

n PRINT a

unde „n" reprezintă numărul de linie și „a" o variabilă numerică (un număr real); precizăm că în locul lui „a" putem avea și o variabilă tip șir (de caractere) notată „a$", sau chiar un text (mesaj) introdus între ghilimele. Pentru a înțelege, rulați următoarele programe:

```
10 LET a = 7     10 LET A$ = „ȘCOALA"  10 PRINT „AN"
20 PRINT a       20 PRINT A$
```

3. O altă formă este:

PRINT a

cînd calculatorul este utilizat în modul direct. Se observă că nu mai avem număr de linie (etichetă).

4. Comanda PRINT devine instrucțiunea PRINT cînd linia primește un număr de ordine (etichetă).

PROBLEME:

1. Tipărirea numărului 13 se face prin comanda:

PRINT 13

După această comandă nu uitați să apăsați tasta „CR"!

2. Afișarea se face prin comanda:

PRINT „Chindia"

3. Pentru început, cel mai simplu program este:

10 PRINT „1 2 3 4 5 6 7 8 9 10"

4.

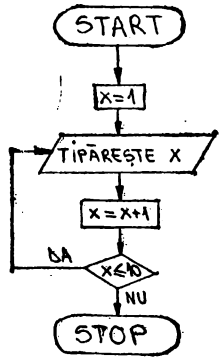

Dacă dorim ca numerele să fie scrise pe aceeași linie propunem:

```
10 FOR X = 1 TO 10
20 PRINT X; „ „;
30 NEXT X
```

În cazul în care vrem ca numerele să fie scrise pe o singură coloană vom scrie:

```
10 FOR X = 1 TO 10
20 PRINT X
30 NEXT X
```

5. 10 PRINT „TÎRGOVIȘTE“

Pentru a scrie cu litere mari ținem apăsată tot timpul tasta „CS“ sau trecem în modul „C“ prin apăsarea simultană a tastelor „CS“ și „2“.

6. Avem mai multe posibilități de a rezolva problema; propunem două dintre ele:

a)
```
5 FOR X = O TO 4
10 READ A
20 PRINT A; „ “;
35 NEXT X
40 DATA 5, 7, —18, 0.36, 2346
```

b)
```
10 PRINT „5 7 —18 0.36 2346“
```

7.
```
PRINT SQR(2)
PRINT SQR(3)
PRINT SQR(5)
```

Dacă dorim să utilizăm „MODUL PROGRAM“ putem scrie:

```
10 LET A = 2
20 PRINT SQR(A)
30 LET A = A + 1
40 GOTO 20
```

Computerul va tipări rezultate pînă cînd îl vom opri cu comanda „STOP“!

8. Nu pot fi scrise, dar pot fi „aproximate“ numerele periodice simple: 1,(3) sau 0,(6). Pentru a obține valorile lor tastați:

```
PRINT 4/3
PRINT 2/3
```

9. — Pe linie

```
10 FOR B = 1 TO 10
20 PRINT „ELEV...“;
30 NEXT B
```

— Pe coloană

```
10 FOR B = 1 TO 10
20 PRINT „ELEV“
30 NEXT B.
```

10. 10 FOR Q = 1 TO 1000: PRINT Q : NEXT Q

Se observă că după ce ecranul se „umple“, pentru a vedea ce conține următoarea „pagină“, trebuie să apăsăm o tastă oarecare.

11.
```
10 FOR Q = —235 TO 281
20 PRINT Q
30 NEXT Q
```

12.
```
10 LET A = 0
20 PRINT A
30 LET A = A + 2
40 GOTO 20
```

13.
```
10 LET A = 1
20 PRINT A
30 LET A = A + 2
40 GOTO 20
```

14.
```
10 LET A = —21
20 PRINT A
30 LET A = A + 2
40 IF A <= 37 THEN GOTO 20
50 STOP
```

15.

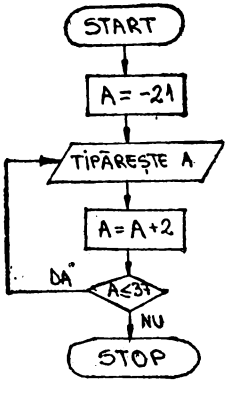

```
10 FOR A = —21 TO 37 STEP 2
20 PRINT A
30 NEXT A
```

16. La comanda RUN programul tipărește cifra 1 la nesfîrșit. Pentru a-l opri folosim comanda „STOP“.

17.

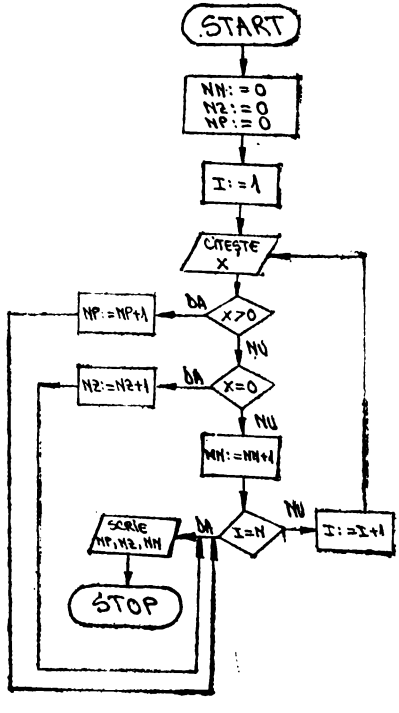

```
10 LET K = 0
20 PRINT K; „ “;
30 LET K = K + 1
40 GO TO 20
```

algoritmul:
pas 1 K = 0
pas 2 tipărește K
pas 3 K = K + 1
pas 4 mergi la pas 2

18.
```
10 LET NN = 0
20 LET NZ = 0
30 LET NP = 0
50 FOR I = 1 TO 12
60 READ x
70 IF x > 0 THEN LET NP = NP + 1: GOTO 100
80 IF x = 0 THEN LET NZ = NZ + 1: GOTO 100
90 LET NN = NN + 1
100 NEXT I
110 PRINT NP, NZ, NN
120 STOP
130 DATA —7, 3, 0, —2, —5, 6, 11, 19, —13, 11, 0, 11
```

19.
```
10 LET NN = 0
20 LET NZ = 0
30 LET NP = 0
35 INPUT „N = “; N
40 LET I = 1
50 READ x
60 IF x>0 THEN LET NP = NP + 1: GOTO 90
70 IF x = 0 THEN LET NZ = NZ+ 1: GOTO 90
80 LET NN = NN + 1
90 IF I <> N THEN LET I = I + 1: GOTO 50
100 PRINT NP, NZ, NN
110 STOP
120 DATA...
```

OPERAŢII ARITMETICE

ÎNTREBĂRI:

1. Operatorii utilizaţi în limbajul BASIC sînt de patru tipuri: aritmetici, relaţionali, logici şi de concatenare (alipire).

2. Operatorii aritmetici, în ordinea priorității lor, sînt:
↑ ridicare la putere
* înmulțire
/ împărțire
+ adunare
— scădere

3. Operatorii relaționali folosiți în BASIC sînt:
= egalitate
> mai mare
< mai mic
>= mai mare sau egal
<= mai mic sau egal
<> diferit

4. Operatorii logici sînt:
NOT — nu, negare
AND — și
OR — sau

5. Ordinea în care se evaluează o expresie în limbajul BASIC este:

1) expresiile din paranteze
2) ridicarea la putere
3) înmulțirea și împărțirea
4) adunarea și scădera
5) egal, mai mare, mai mic, mai mare sau egal, mai mic sau egal, diferit
6) NOT
7) AND
8) OR

PROBLEME:

1.
```
10 LET a = 15
20 LET b = 33
30 LET s = a + b
40 PRINT „s = “; s
```

2.
```
10 LET x = 36.3
20 LET y = 0.321
30 LET z = 1.0035
40 LET s = x + y + z
50 PRINT „s = “; s
```

3.
```
10 LET x = 14.3
20 LET y = 4
30 LET z = x — y
40 PRINT „z = “; z
```

4.
```
10 LET x = 13
20 LET y = 4
30 LET z = x * y
40 PRINT „z = “; z
```

5.
```
10 LET x = 2.15
20 LET y = 12.21
30 LET z = x * y
40 PRINT „z = “; z
```

6.
```
10 READ x, y
20 LET s = x + y
30 LET p = x * y
40 PRINT „x =“; x, „y =“; y, „s =“; s, „p =“; p.
50 DATA 12, 53
```

7.
```
10 LET x = 90
20 LET y = 15
30 LET z = x / y
40 PRINT „z = “; z
```

8.

10 LET s = 0	pas 1 s = 0
20 LET n = 0	pas 2 n = 0
30 LET n = n + 1	pas 3 n = n + 1
40 LET s = s + n	pas 4 s = s + n
50 IF n >= 25 THEN GO TO 70	pas 5 dacă n >= 25 mergi la pas 7
60 GO TO 30	pas 6 mergi la pas 3
70 PRINT „s =“; s	pas 7 tipărește s
80 STOP	pas 8 STOP

9.
```
10 LET s = 0
20 LET n = 0
30 LET n = n + 1
40 LET s = s + n
50 IF n >= 100 THEN GO TO 70
60 GO TO 30
70 PRINT „s =“; s
80 STOP
```

10.

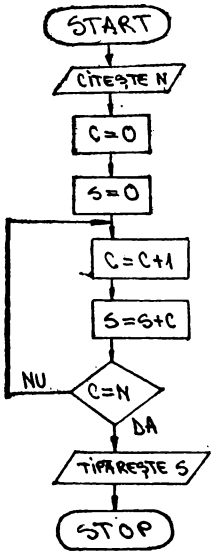

```
10 INPUT „Cîte numere?“; N
20 LET c = 0
30 LET s = 0
```

```
40 LET c = c + 1
50 LET s = s + c
60 IF c > = N THEN GO TO 80
70 GO TO 40
80 PRINT „s =“; s
90 STOP
```

11.
```
10 INPUT „N =“; N
20 LET S = 0
30 FOR A = 1 TO N
40 LET S = S + A
50 NEXT A
60 PRINT „S =“; S.
```

12. Programul 1:
```
10 PRINT „Tabla înmulţirii cu 9“
20 FOR a = 1 TO 10
30 PRINT „9 * “; a; „=“; 9 * a
40 NEXT a
50 PRINT „Sfîrşit program“
60 STOP
```

Programul 2:

```
10 PRINT „Tabla înmulţirii cu 9“
20 LET a = 1
30 PRINT „9 * “; a; „=“; 9 * a
40 LET a = a + 1
50 IF a < = 10 THEN GO TO 30
60 PRINT „Sfîrşit program“
70 STOP
```

13.
```
10 LET s = 0
20 FOR n = 1 TO 15 STEP 2
30 LET s = s + n
40 NEXT n
50 PRINT „s =“; s
60 STOP
```

14.
```
10 LET n = 1 : LET s = 1
20 FOR z = 2 TO 12
30 LET n = n * 2
40 LET s = s + n
50 NEXT z
60 PRINT „Am invatat „; s;“ cuvinte“
```

15.

```
10 LET n = 1
20 IF n = 11 THEN GO TO 70
30 LET m = 3 * n
40 PRINT n, m
50 LET n = n + 1
60 GO TO 20
70 STOP
```

pas 1 n = 1
pas 2 dacă n = 11, mergi la pas 7
pas 3 m = 3 n
pas 4 tipărește n, m
pas 5 n = n + 1
pas 6 mergi la pas 2
pas 7 STOP.

16.

```
10 FOR n = 1 TO 9
20 PRINT "n="; n;
30 PRINT" 2 * n = "; 2 * n,
40 PRINT" 3 * n = "; 3 * n,
50 PRINT" 4 * n ="; 4 * n
60 NEXT n
```

17.

```
10 INPUT x, y
20 LET s = x + y
30 LET p = x * y
40 PRINT „x = "; x;" y ="; „:s ="; s; „:p ="; p
```

18.

```
10 LET A = 36
20 LET B = 24
30 PRINT „A + B = "; A + B;
40 PRINT „:A — B = "; A — B;
50 PRINT „:A * B = "; A * B;
60 PRINT „:A/B ="; A/B
```

19.

```
5 INPUT „x = „; x
10 INPUT „y = "; y
20 LET S = x + y
30 LET d = x — y
40 LET P = x * y
50 LET C = x / y
60 PRINT „x ="; x; „:y = "; y;
70 PRINT „S = "; :S; „ :d = "; d;
80 PRINT "P = "; :P; ":C = "; C
```

20.

```
10 LET x = 5.8
15 PRINT „x = "; x
20 LET y = 3.2
25 PRINT „y = "; y
30 PRINT „x↑3 + y↑2 = "; x↑3 + y↑2
40 PRINT „3 * x↑2 — y = "; 3 * x↑2 — y
50 PRINT „(5 * x — 2 * y)↑2 = "; (5 * x — 2 * y)↑2
```

21.

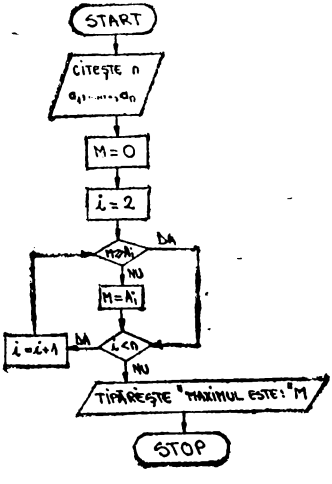

```
10 LET A = 10
15 PRINT „A = “; A
20 LET B = 3
25 PRINT „B = “; B
30 LET C = 2
35 PRINT „C = “; C
40 PRINT „(A + B + C)↑2 = “; (A + B + C)↑2
50 PRINT „A + B↑2 — C↑3 = “; A + B↑2 — C↑3
60 PRINT „A + 3 * B — 2 * C = “; A + 3 * B —
   — 2 * C
```

22.

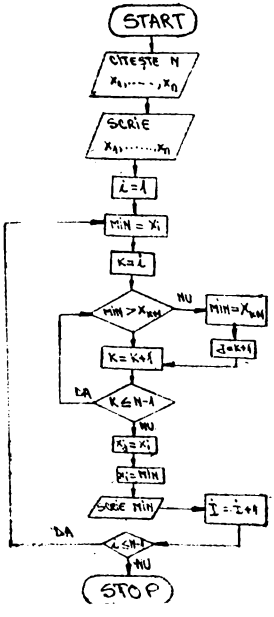

```
10 INPUT „N = “; N
20 DIM A(N)
30 INPUT „A(1) = “;
A(1)
40 LET M = A(1)
50 FOR I = 2 TO N
60 INPUT „A(I) = “;
A(I)
70 IF M>=A(I) THEN
GO TO 90
80 LET M = A(I)
90 NEXT I
100 PRINT „MAXIMUL
ESTE: “; M
```

MULȚIMEA NUMERELOR RAȚIONALE

PROBLEME:

1.
```
10 INPUT „Introduceți numărătorul (a) și numito-
torul (b) al fracției“; a, b
20 IF a < 1 OR b < 1 OR a <> INT a OR b <> INT
b THEN GO TO 10
30 FOR k = 2TO a
40 IF a/k = INT (a/k) AND b/k = INT (b/k) THEN
   GO TO 80
50 NEXT k
```

```
   60 PRINT „Fracţia“; a; „/“; b; „este ireductibilă“
   70 GO TO 10
   80 PRINT „Fracţia “; a; „/“; b; „este reductibilă“
   90 GO TO 10
2. 10 INPUT „Introduceţi numărătorul (a) şi numitorul
      (b) al fracţiei“; a, b
   20 IF a < 1 OR b < 1 OR a <> INT a OR b <> INT
      b THEN GO TO 10
   30 LET c = a
   40 IF c/b = INT (c/b) THEN GO TO 60
   50 LET c = c + a : GOTO 40
   60 LET d = a * b/c
   70 PRINT a; „/“; b; „=“; a/d; „/“; b/d
   80 GO TO 10
3. 10 INPUT „introduceţi fracţia a/b“; a, b
   20 IF a < 1 OR b < 1 OR a <> INT a OR b <> INT
      b THEN GO TO 10
   30 INPUT „Introduceţi fracţia c/d“; c, d
   40 IF c<=1 OR d<=1 OR c <> INT c OR d <> INT
      d THEN GO TO 30
   50 LET m = b
   60 IF m/d = INT (m/d) THEN GO TO 80
   70 LET m = m + b: GOTO 60
   80 PRINT a; „/“; b; „=“; a * m/b; „/“; m
   90 PRINT c; „/“; d; „=“; c * m/d; „/“; m
   95 GO TO 10
4. 10 INPUT „Introduceţi fracţia a/b„; a, b
   20 IF a < 1 OR b < 1 OR a <> INT a OR b<> INT
      b THEN GO TO 10
   30 INPUT „Introduceţi fracţia c/d!“; c, d
   40 IF c < 1 OR d < 1 OR c <> INT c OR d <> INT
      d THEN GO TO 30
   50 IF a * d > b * c THEN GO TO 80
   60 IF a * d = b * c THEN GO TO 90
   70 PRINT a; „/“; b; „<“; c; „/“; d: GO TO 95
   80 PRINT a; „/“; b; „>“; c; „/“; d: GO TO 95
   90 PRINT a; „/“; b; „=“; c; „/“; d: GO TO 95
   95 GO TO 10
5. 10 INPUT „Introduceţi fracţia a/b“; a, b
   20 IF a < 1 OR b < 1 OR a <> INT a OR b <> INT
      b THEN GO TO 10
   30 INPUT „Introduceţi fracţia c/d!“; c, d
   40 IF c < 1 OR d < 1 OR c <> INT c OR
```

```
   d <> INT d THEN GO TO 30
 50 LET m = a * d + b * c: LET n = b * d
 60 LET u = m
 70 IF u/n = INT (u/n) THEN GO TO 90
 80 LET u = u + m: GO TO 70
 90 PRINT a; „/“; b; „+“; c; „/“; d; „=“; u/n;
    „/“; u/m
 95 GO TO 10
```

6.

```
 10 INPUT „Introduceţi fracţia a/b!“; a,b
 20 IF a <1 OR b <1 OR a <> INT a OR b <>
    INT b THEN GOTO 10
 30 INPUT „Introduceţi fracţia c/d!“; c, d
 40 IF c <1 OR d <1 OR c <> INT c OR d <>
    INT d THEN GOTO 30
 50 INPUT „Introduceţi fracţia e/f!“; e, f
 60 IF e <1 OR f <1 OR e <> INT e OR f <> INT
    f THEN GOTO 50
 70 LET m = a * d * f + b * c * f + b * d * e:
LET n = b * d * f
 80 LET u = m
 90 IF u/n = INT (u/n) THEN GOTO/110
100 LET u = u + m: GOTO 90
110 PRINT a; „/“; b; „+“; c; „/“; d; „+“; e; „/“;
    f;„ =“; u/n; „/“; u/m
130 GOTO 10
```

7.

```
 10 INPUT „Introduceţi fracţia a/b!“; a, b
 20 IF a <1 OR b <1 OR a <> INT a OR b <>
    INT b THEN GOTO 10
 30 INPUT „Introduceţi fracţia c/d!“; c, d
 40 IF c <1 OR d <1 OR c <> INT d THEN
    GO TO 30
 50 LET m = a * c: LET n = b * d
 60 LET u = m
 70 IF u/n = INT (u/n) THEN GO TO 90
 80 LET u = u + m: GO TO 70
 90 PRINT a; „/“: b; „*“; c; „/“; d; „=“; u/n; „/“;
u/m
 95 GO TO 10
```

8.

```
 10 INPUT „Introduceţi fracţia a/b! “; a, b
 20 IF a <1 OR b <1 OR a <> INT ;a OR b <>
    INT b THEN GOTO 10
```

```
30 INPUT „Introduceți fracția c/d! “;c, d
40 IF c <1 OR d <1 OR c <> INT c OR d <>
   INT d THEN GO TO 30
50 LET m = a * d: LET n = b * c
60 LET u = m
70 IF u/n = INT (u/n) THEN GO TO 90
80 LET u = u + m: GOTO 70
90 PRINT a;„/“;b;„/“;c;„/“;d;„=“; u/n; „/“; u/m
95 GOTO 10
```

INEGALITĂȚI

ÎNTREBĂRI:

1. = egalitate;
   > mai mare;
   < mai mic;
   >= mai mare sau egal;
   <= mai mic sau egal;
   <> diferit (neegalitate).

PROBLEME:

1.
```
10 INPUT „Introduceți numerele“; a, b
20 LET x = a
30 IF a <= b THEN GO TO 50
40 LET x = b
50 PRINT „Cel mai mic dintre ele este“; x
```
2.
```
10 READ a, b
20 IF a >= b THEN PRINT a: GO TO 50
30 PRINT b
40 DATA 15,56
50 STOP
```
3. Algoritmul este:
   pas 1 citește a, b
   pas 2 dacă a ≤ b mergi la pas 6
   pas 3 c = a
   pas 4 a = b
   pas 5 b = c
   pas 6 tipărește a, b
   pas 7 STOP

Programul este:

```
 10 INPUT „Introduceţi cele două numere"; a, b
 20 IF a <= b THEN GO TO 60
 30 LET c = a
 40 LET a = b
 50 LET b = c
 60 PRINT „Numerele, în ordine crescătoare, sînt"
 70 PRINT a
 80 PRINT b
 90 PRINT
100 GO TO 10
```

4.
```
 10 INPUT „Introduceţi două numere"; a, b
 20 LET x = a
 30 LET y = b
 40 GO SUB 100
 50 LET a = x
 60 LET b = y
 70 PRINT „Numerele, în ordine crescătoare, sînt"
 80 PRINT a: PRINT b: PRINT
 90 GO TO 10
100 REM Subrutina
110 IF x >= y THEN LET z = x: LET x = y: LET
    y = z
120 RETURN
```

5.
```
 10 INPUT „Introduceţi două numere"; a, b
 20 IF a <= b THEN GO TO 60
 30 LET a = a + b
 40 LET b = a — b
 50 LET a = a — b
 60 PRINT „Numerele, în ordine descrescătoare, sînt"
 70 PRINT b
 80 PRINT a
 90 PRINT
100 GO TO 10
```

6.
```
 10 INPUT „Introduceţi trei numere"; a, b, c
 20 IF a <= b AND b <= c THEN GO TO 80
 30 IF a <= c AND c <= b THEN LET x = b :
    : LET b = c: LET c = x: GO TO 80
 40 IF b <= a AND a <= c THEN LET x = b:
    LET b = a: LET a = x: GO TO 80
 50 IF b <= c AND c <= a THEN LET x = a :
    LET a = b: LET b = c: LET c = x : GO TO 80
```

```
60 IF c <= a AND a <= b THEN LET x = a :
   LET y = b: LET a = c: LET b = x: LET c = y:
   GO TO 80
70 LET x = a: LET a = c: LET c = x
80 PRINT „Numerele, în ordine descrescătoare, sînt:“
90 PRINT c: PRINT b: PRINT a: PRINT
100 GO TO 10
```

7.

```
10 INPUT „Cîte numere doriţi?“; n
20 DIM a(n)
30 FOR k = 1 TO n
40 INPUT „Introduceţi pe rînd numerele“; a(k)
50 PRINT „a(“; k;“) = „; a(k)
60 NEXT k
70 FOR k = 1 TO n — 1
80 FOR i = k + 1 TO N
90 IF a(k) > a(i) THEN LET x = a(k): LET a(k) = a(i): LET a(i) = x
100 NEXT i: NEXT k
110 PRINT „Numerele, în ordine crescătoare, sînt:“
120 FOR k = 1 TO n
130 PRINT „b(„; k;“) = “; a(k)
140 NEXT k
150 PRINT
160 GO TO 10
```

RIDICAREA LA PUTERE

ÎNTREBĂRI:

1. ↑ — operatorul folosit pentru efectuarea ridicării la putere
2. n PRINT a↑m
   unde: n — eticheta
   PRINT — instrucţiunea
   a — baza puterii
   m — exponentul puterii
   ↑ — operatorul

PROBLEME:

1.
```
10 FOR a = 1 TO 10
20 PRINT a, a↑2
30 NEXT a
```

2. Varianta 1
```
10 LET a = 1
20 PRINT a, a * a * a
30 IF a < 20 THEN LET a = a + 1: GO TO 20
40 STOP
```
Varianta 2
```
10 FOR a = 1 TO 20
20 PRINT a, a↑3
30 NEXT a
```

Varianta 3
```
10 FOR n = 0 TO 19
20 READ a
30 PRINT a, a↑3
40 DATA 1, 2, 3, 4, 5, 6, 7, 8, 9, 10, 11, 12, 13, 14,
   15, 16, 17, 18, 19, 20
50 NEXT n
```

3.
```
10 FOR N = 75 TO 100
20 PRINT N, N * N
30 NEXT N
40 STOP
```

4.
```
10 FOR N = 28 TO 35
20 PRINT N, N↑3
30 NEXT N
```

5. Varianta 1
```
10 LET a = 1
20 PRINT a
30 LET a = 2 * a
40 GO TO 20
50 STOP
```

Varianta 2
```
10 INPUT „N = “; N
20 FOR a = 0 TO N
30 PRINT 2↑a
40 NEXT a
```

6.
```
10 LET m = 11
20 FOR n = 0 TO 31 STEP 4
30 PRINT AT 2, n; m
40 PRINT AT 3, n; m↑2
50 LET m = m + 1
60 NEXT n
```

7.
```
10 INPUT „x = "; x
20 LET a = x * x
30 LET b = a * x
40 PRINT x, a, b
```

8.
```
10 READ n
20 LET p = n↑5
30 PRINT n, p
40 DATA 153
```

9.

Algoritm

pas 1 x = 1
pas 2 y = x * x
pas 3 tipărește x, y
pas 4 dacă x >= 20 mergi la pas 7
pas 5 x = x + 1
pas 6 mergi la pas 2
pas 7 STOP

Program

```
10 LET x = 1
20 LET y = x * x
30 PRINT x, y
40 IF x >= 20 THEN
   GO TO 70
50 LET x = x + 1
60 GO TO 20
70 STOP
```

10.
```
10 LET x = 32
20 LET y = x↑3
30 PRINT x, y
40 IF x >= 41 THEN GO TO 70
50 LET x = x + 1
60 GO TO 20
70 STOP
```

11.

Varianta 1

```
10 LET x = 1
20 LET y = x * x
30 PRINT x, y
40 IF x >= 100 THEN GO
   TO 70
50 LET x = x + 1
60 GO TO 20
70 STOP
```

Varianta 2

```
10 FOR x = 1 TO 100
20 LET y = x↑2
30 PRINT x, y
40 NEXT x
50 STOP
```

12. Varianta 1

```
10 LET x = 1
20 LET y = x * x
30 LET z = y * x
40 PRINT x, z
50 IF x > = 100 THEN
   GO TO 80
60 LET x = x + 1
70 GO TO 20
80 STOP
```

Varianta 2

```
10 LET x = 1
20 PRINT x, x↑3
30 IF x > = 100 THEN
   GO TO 60
40 LET x = x + 1
50 GO TO 20
60 STOP
```

13.

```
10 FOR i = 1 TO 15 STEP 3
20 PRINT i; „↑2 = “; i↑2
30 NEXT i
40 STOP
```

DIVIZIBILITATEA

PROBLEME

1.

```
10 INPUT „introduceţi numărul ! “; n
20 IF n < 2 OR n <> INT (n) THEN GO TO 90
30 IF n = 2 THEN GO TO 70
40 FOR k = 2 TO SQR (n)
50 IF n/k = INT (n/k) THEN GO TO 80
60 NEXT k
70 PRINT TAB 8; n; „este prim“: GOTO 10
80 PRINT TAB 10; n; „nu este prim“: GOTO 10
90 INPUT „Daţi alt număr!“; n: GOTO 20
```

2.

```
10 INPUT „introduceţi numerele a şi b!“; a, b
20 IF a < 1 OR a <> INT a OR b < 1 OR b <>
   INT b THEN GO TO 10
30 IF a < b THEN LET d = a: GO TO 50
40 LET d = b
50 FOR k = 2 TO d
60 IF a/k = INT (a/k) AND b/k = INT (b/k)
   THEN GO TO 90
70 NEXT k
80 PRINT „numerele“; a; „şi“; b;“ sînt prime
   între ele“: GO TO 10
```

```
90 PRINT „numerele“; a; „şi“; b; „nu sînt prime
   între ele“: GO TO 10
```

3.
```
10 INPUT „Doriţi numerele prime pînă la“; n
15 IF n < 0 OR n <> INT n THEN GO TO 10
20 DIM P (n)
25 LET P(1) = 2: LET j = 1: PRINT „P(1) =“;
   P(1)
30 FOR k = 3 TO n: FOR i = 1 TO j
35 IF k/P(i) = INT (k/P(i)) THEN GOTO 50
40 NEXT i
45 LET j = j + 1: LET P(j)    k: PRINT „P(“;
   j; „) =“; P(j)
50 NEXT k
```

4.
```
5 PRINT „INTRODUCEŢI CELE DOUĂ NU-
  MERE“
10 INPUT „A = “; A, „B = “; B
20 IF A/2 = INT (A/2) THEN LET A = A + 1
30 IF A <= 2 THEN PRINT 2; „ “;
40 IF A <= 3 THEN PRINT 3; „ “;
50 FOR N = A TO B STEP 2
60 LET D = 3
70 IF N/D=INT (N/D) THEN GO TO 120
80 IF D>SQR(N) THEN GO TO 110
90 LET D = D + 2
100 GO TO 70
110 IF N >=3 THEN PRINT N; „ “;
120 NEXT N
```

ALGORITMUL:

pas 1 citeşte A, B
pas 2 dacă A/2 = INT (A/2) atunci A = A + 1
pas 3 dacă A ⩽ 2 atunci tipăreşte 2
pas 4 dacă A ⩽ 3 atunci tipăreşte 3
pas 5 N ← A
pas 6 D ← 3
pas 7 dacă N/D = INT(N/D) atunci mergi la pas 13
pas 8 dacă D > $\sqrt{N}$ atunci mergi la pas 11
pas 9 D ← D + 2
pas 10 mergi la pas 7
pas 11 dacă N ⩾ 3 atunci tipăreşte N
pas 12 N ← N + 2
pas 13 dacă N ⩽ B atunci mergi la pas 6
pas 14 STOP

5.
```
10 INPUT „introduceţi numărul!“; n
20 IF n < 1 OR n <> INT n THEN GO TO 10
30 PRINT „Divizorii lui“; n; „sînt:“
40 FOR k = 1 TO n
50 IF n/k = INT (n/k) THEN PRINT TAB 4; k
60 NEXT k
70 GO TO 10
```

6.
```
10 INPUT „introduceţi numărul n“; n
20 IF n < 2 OR n <> INT n THEN GO TO 10
30 PRINT „factorii lui“; n; „sînt“
40 FOR k = 2 TO n
50 IF n/k = INT (n/k) THEN PRINT k: LET
   n = n/k
60 NEXT k
70 GO TO 10
```

7.
```
10 INPUT „introduceţi numerele a şi b!“; a, b
20 IF a < 1 OR a <> INT a OR b < 1 OR
   b <> INT b THEN GO TO 10
30 PRINT „divizorii comuni ai numerelor“; a; „şi“;
   b; „sînt:“
40 IF a < b THEN LET c = a: GO TO 60
50 LET c = b
60 FOR k = 1 TO c
70 IF a/k = INT (a/k) AND b/k = INT (b/k)
   THEN PRINT TAB 3; k
80 NEXT k
90 GO TO 10
```

8.
```
10 INPUT „introduceţi numerele naturale a şi b!“;
   a, b
20 IF a < 1 OR a <> INT a OR b < 1
   OR b <> INT b THEN GO TO 10
30 LET d = 1
40 IF a < b THEN LET c = a: GO TO 60
50 LET c = b
60 FOR k = 2 TO c
70 IF a/k = INT (a/k) AND b/k = INT (b/k) THEN
   LET d = k
80 NEXT k
90 PRINT „(“; a; “; “; b; „)=“; d
100 GO TO 10
```

9.
```
10 INPUT „introduceţi numerele a şi b!“; a, b
20 IF a < 2 OR a <> INT a OR b < 2 OR
```

```
    b <> INT b THEN GO TO 10
30 IF a <= b THEN LET m = b: LET n = a:
   GO TO 50
40 LET m = a: LET n = b
50 IF m/n = INT (m/n) THEN LET d = n : GO TO
   70
55 LET u = m: LET v = n
60 LET m = v: LET n = u — v * INT (u/v):
   GO TO 50
70 PRINT „(„; a; „; „; b; “) = “; d
80 GO TO 10
```

10.

```
10 INPUT „introduceţi numerele naturale a şi b!“;
   a,b
20 IF a < 1 OR a <> INT a OR b < 1 OR b <> INT
   b THEN GO TO 10
30 LET c = a
40 IF c/b = INT (c/b) THEN LET m = c: GO
   TO 60
50 LET c = c + a: GO TO 40
60 PRINT „[“; a; „,“; b; „=]“; m
70 GO TO 10
```

11.

```
10 INPUT „introduceţi numerele a, b!“; a, b
20 IF a < 1 OR a <> INT a OR b < 1 OR b <>
   INT b THEN GO TO 10
30 LET c = a
40 IF c/b = INT (c/b) THEN LET m = c: GO TO 60
50 LET c = c + a: GO TO 40
60 LET d = a * b/m
70 PRINT „(„; a; „;“; b:“) = “; d
80 GO TO 10
```

MULTIPLII UNUI NUMĂR

PROBLEME:

1.

```
10 FOR N = 0 TO 100 STEP 6
20 PRINT N
30 NEXT N
```

2.

```
10 LET N = 6
20 PRINT N
30 LET N = N + 6
40 IF N <= 100 THEN GO TO 20
50 STOP
```

3.
```
10 FOR n = 1 TO 20
20 LET m = n * 4
30 PRINT n, m
40 NEXT n
```

4.
```
10 FOR n = 15 TO 25
20 LET m = n * 4
30 PRINT n, m
40 NEXT n
```

5.
```
10 FOR n = 1 TO 40
20 LET m = n * 7
30 PRINT n, m
40 NEXT n
```

6.
```
10 FOR A = 2 TO 20 STEP 2
20 PRINT A
30 NEXT A
```

7. a) Instrucțiunea STEP (se traduce prin cuvîntul pas) are rolul de a număra din 2 în 2.

   b) Sînt 10 multiplii în intervalul 2—20.

8.
```
10 FOR A = 5 TO 100 STEP 5
20 PRINT A
30 NEXT A
```

9.
```
10 LET A = 5
20 LET B = 1
30 PRINT B, A
40 LET A = A + 5
50 LET B = B + 1
60 GOTO 30
```

10.
```
10 LET x = 8
20 LET y = 1
30 PRINT y, x
40 LET x = x + 8
50 LET y = y + 1
60 GOTO 30
```

11.
```
10 LET A = 3
20 PRINT A
30 LET A = A + 3
40 GOTO 20
```

12.
```
10 LET A = 13
20 PRINT A
30 LET A = A + 13
40 GOTO 20
```

PROCENTE

PROBLEME:

1. 10 LET x = 600
   20 LET y = (15/100) * x
   30 PRINT „15% * 600 = “; y
2. 10 LET A = 3 000
   20 LET B = (12.5/100) * A
   30 PRINT „12.5% * 3000 = “; B
3. 10 LET A = 5990
   20 LET B = (11/100) * A + A
   30 LET C = (11/100) * B + B
   40 PRINT „SALARIUL VA FI DE:“; C; „LEI“
4. 10 LET A = 12450
   20 LET B = (20/100) * A
   30 LET C = A — B
   40 LET D = (20/100) * C
   50 LET E = C — D
   60 PRINT „PREȚUL ESTE:“; E
5. Programul BASIC care realizează calculul prețurilor după cele două ieftiniri va avea următoarea formă:
   10 REM PROGRAM PREȚURI
   20 REM VARIABILE P1, P2, P3 — PREȚURI
   30 REM VARIABILE I1, I2, I3 — PROCENT DE IEFTINIRE 1
   40 REM VARIABILE K1, K2, K3 — PROCENT DE IEFTINIRE 2.
   50 READ P1, I1, K1
   60 LET P1 = P1 * (1—I1/100)
   70 LET P1 = P1 * (1—K1/100)
   80 REM P1 — PREȚUL ACTUAL
   90 DATA 840, 20, 10
   100 PRINT „PREȚUL ACTUAL ESTE:“; P1

   Cu acest program obținem prețul după două ieftiniri a articolului 1; pentru articolele 2 și 3 se rulează din nou programul, modificîndu-se instrucțiunea 90 astfel:
   — pentru articolul 2 : 90 DATA 240, 25, 5
   — pentru articolul 3: 90 DATA 170, 20, 20

6. *Program*

```
10 LET S = 100
20 FOR I = 1937 TO 1991
30 LET S = 5/100 * S + S
40 NEXT I
50 PRINT „la sfîrșitul anului 1991
va avea la CEC suma de"; S; "lei"
```

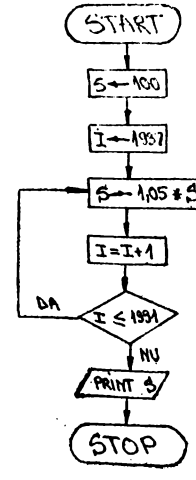

Algoritm

pas 1 S = 100
pas 2 I = 1937
pas 3 S = 1,05 * S
pas 4 I = I + 1
pas 5 dacă I ⩽ 1991 mergi la pas 3
pas 6 tipărește S

RĂDĂCINA PĂTRATĂ

ÎNTREBĂRI:

1. În limbajul BASIC există instrucțiunea SQR, care este prescurtarea de la square root (rădăcina pătrată) și care se numește „funcția rădăcinii pătrate".
2. Forma instrucțiunii este n PRINT SQR a, unde
   n — numărul de linie — eticheta;
   a — numărul din care trebuie să extragem rădăcina pătrată.
   Condiția: a ⩾ 0

PROBLEME:

1. Va apărea numărul 4, fiindcă 16 > 0.
2. Va apărea un mesaj de eroare, fiindcă —25 < 0.
3. a) 5 c) 4 e) eroare g) 0.5 i) 1.7320508
   b) 5 d) 1 f) 2.5 h) 0.12 j) 0
4. 10 INPUT „B = "; B
   20 LET A = SQR (B)

```
30 PRINT „A = “; A
40 GOTO 10
```

5.
```
10 FOR B = 1 TO 10
20 LET A = SQR (B)
30 PRINT „A = “; A
40 NEXT B
```

6.
```
10 LET X = 81
20 LET Y = SQR (X)
30 PRINT „RĂDĂCINA DE ORDINUL 4 DIN“; X;
„ESTE“; SQR Y
```

7.
```
10 INPUT „INTRODUCEȚI NUMĂRUL A“: A:
   IF A <0 THEN GO TO 10
20 LET X = 0: IF A = 0 THEN GOTO 70
30 LET X = 1
40 LET Y = 0.5 * (X + A/X): LET D =ABS (X —Y)
50 IF D <0.1 E — 5 THEN GOTO 70
60 LET X = Y: GOTO 40
70 PRINT „RĂDĂCINA PĂTRATĂ DIN“; A;
   „ESTE“; X
```

Algoritm:

```
pas  1 citește a
pas  2 dacă a <0 mergi la pas 1
pas  3 x = 0
pas  4 dacă a = 0 mergi la pas 11
pas  5 x = 1
pas  6 y = (x + A/x)/2
pas  7 D = ABS (x — y)
pas  8 dacă D <0.1 E — 5 mergi la pas 11
pas  9 x = y
pas 10 mergi la pas 6
pas 11 tipărește x.
```

8.
```
10 INPUT „INTRODUCEȚI NUMĂRUL N“: N
20 FOR C = 1 TO 5
30 LET X = N + C
40 LET Y = SQR X
50 PRINT X, Y
60 NEXT C
70 PRINT „TERMINAT“
```

PARTEA ÎNTREAGĂ

ÎNTREBĂRI:

1. Funcția INT este instrucțiunea care ne dă partea întreagă a unui număr sau expresii.

2. Forma de prezentare este: n PRINT INT x, unde:

n = numărul de linie

PRINT, INT = instrucțiunile

x = argumentul

3. Argumentul funcției INT poate fi un număr real sau o expresie aritmetică, algebrică, etc.

PROBLEME:

```
1. 10 PRINT INT (0)          0
   20 PRINT INT (5)          5
   30 PRINT INT (—5)        —5
   40 PRINT INT (3.5)        3
   50 PRINT INT (—3.5)      —4
   60 PRINT INT 5.9          5
   70 PRINT INT (—4.2)      —5
2. 10 PRINT INT (+17/3)      5
   20 PRINT INT (—17/3)     —6
```

3. Comenzile se deosebesc prin semnul argumentului x.

```
4. 10 LET x = SQR (2)
   20 LET y = —SQR (3)
   30 PRINT INT(x), INT (y)
5. 10 INPUT „Introduceți valorile lui a, b și c!“; a, b, c
   20 IF a <> INT a OR b <> INT b OR c <> INT c
      THEN GO TO 10
   25 PRINT „valorile lui x pentru care expresia („; a;
      „x+“; b;“)/(x+“; c;“) ia valori întregi sînt:.“
   30 LET m = b — a * c
   40 FOR k = 1 TO SQR (m * m)
   50 IF m/k = INT (m/k) THEN GOTO 80
   60 NEXT k
   70 GOTO 90
```

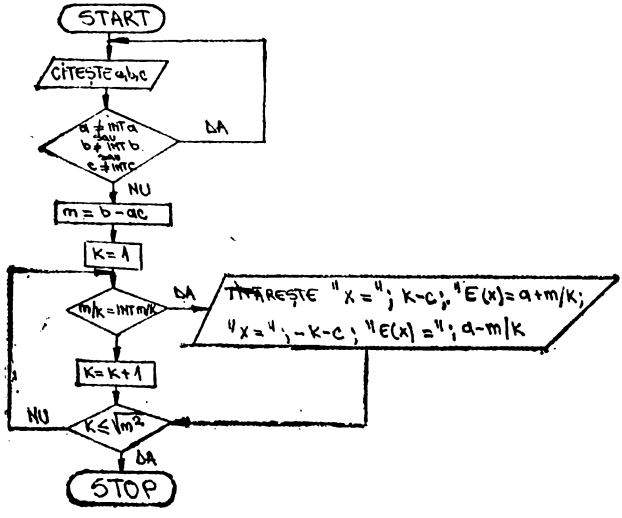


```
80 PRINT „x = “; k — c; „E(x) = “; a + m/k
   PRINT „x = “; —k — c; „E(x) = “; a —m/k
85 GOTO 60
90 GO TO 10
```

MEDIA ARITMETICĂ

ÎNTREBĂRI:

1. Media aritmetică a două numere a și b se obține făcînd semisuma numerelor date:

$$m = (a + b)/2$$

2. Media aritmetică a mai multor numere este citul dintre suma lor și numărul acestora.

PROBLEME:

1.
```
10 INPUT a
20 INPUT b
30 LET M = (a + b)/2
40 PRINT „M = “; M
```

2.
```
10 READ a, b
20 LET M = (a + b)/2
30 PRINT „M = “; M
40 DATA 10, 8
```

3.
```
10 LET a = 422
20 LET b = 300
30 LET c = 288
40 LET d = (a + b + c)/3
50 PRINT „CONSUMUL MEDIU TRIMES-
   TRIAL = “; d
```

4.
```
10 READ a, b, c, d, e
20 LET M = (a + b + c + d + e)/5
30 PRINT „M = “; M
40 DATA 3, 5, 7, 9, 11
```

5.
```
10 LET S = 0
20 FOR C = 1 TO 10
30 INPUT „NUMĂRUL“; X
40 LET S = S + X
50 NEXT C
60 LET M = S/10
70 PRINT „MEDIA ESTE“; M
```

6.

10 LET S = 0	pas 1 S = 0
20 LET N = 0	pas 2 N = 0
30 LET N = N + 1	pas 3 N = N + 1
40 LET S = S + N	pas 4 S = S + N
50 IF N = 100 THEN GO TO 70	pas 5 dacă N = 100 mergi la pas 7
60 GOTO 30	pas 6 mergi la pas 3
70 LET M = S/100	pas 7 M = S/100
80 PRINT „M = “; M	pas 8 tipărește M

7.
```
10 LET S = 0
20 FOR N = 1 TO 100
30 LET S = S + N
40 NEXT N
50 LET M = S/100
60 PRINT „M = “; M
```

(v. schema logică la p. 82)

8.
```
10 INPUT „CÎTE NUMERE?“; N
15 IF N <= 0 THEN GOTO 10
20 LET C = 0
30 LET S = 0
```

```
40 LET C = C + 1
50 INPUT „X = “; X
60 LET S = S + X
70 IF C < N THEN
GOTO 40
80 LET M = S/N
90 PRINT „MEDIA
   ESTE“; M
```

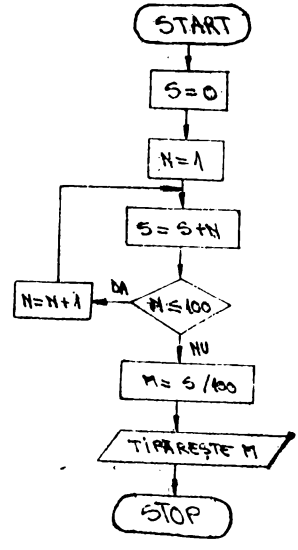

9.
```
10 PRINT „Notele la
oral:“
20 DIM a (20)
25 LET s = 0: PRINT
30 FOR n = 1 TO 20
35 INPUT „Introduceți
   notele la oral și
   tastați 0“; a(n)
40 LET s = s + a(n)
45 IF a(n) = 0 THEN GO
   TO 60
50 PRINT TAB 7; a(n)
55 NEXT n
60 LET m = INT (s/(n — 1) + 1/2)
64 PRINT
70 PRINT „Media trimestrială este m  „; m
```

10.
```
10 PRINT „Note la oral:“
15 LET s = 0
20 DIM a(20)
25 FOR n = 1 TO 20
30 INPUT „Introduceți notele la oral, nota la teză
   și apoi 0“; a(n)
35 IF n > = 2 AND a(n) < > 0 THEN PRINT
   TAB 13; a (n — 1): LET s = s + a(n — 1)
40 IF a (n) = 0 THEN GO TO 50
45 NEXT n
50 PRINT „Notă la teză:“; a(n — 1)
55 LET m0 = INT (s/(n — 2) * 100)/100
60 LET m = INT ((m0 + a(n — 1))/2 + 1/2)
65 PRINT „Media trimestrială:“: PRINT TAB 15;
   „m = “; m
```

11.
```
10 DIMa (20)
15 LET so = 0
18 PRINT „Note la oral:“
20 FOR n = 1 TO 20
```

```
25 INPUT „Introduceţi notele la oral şi Ø“; a(n)
30 LET so = so + a(n)
35 IF a(n) = Ø THEN GO TO 5Ø
38 PRINT TAB 13; a(n)
4Ø NEXT n
50 INPUT „Introduceţi nota la teză sau Ø dacă nu
are“; t
6Ø LET mo = INT (so/(n — 1) * 1ØØ)/1ØØ
65 IF t = Ø THEN LET m = INT(mo + 1/2):
   GO TO 8Ø
7Ø LET m = INT (mo/2 + t/2 + 1/2)
75 PRINT „Nota la teză:“; t
8Ø PRINT „Media trimestrială este:“; m
```

12.

```
1Ø PRINT TAB 15; FLASH 1; „MEDIA GENE-
   RALĂ“
15 PRINT: PRINT
2Ø INPUT „Introduceţi numărul din catalog al
   elevului!“; n
25 PRINT TAB 6; „Pentru elevul cu nr. “; n
3Ø DIM m(36)
35 FOR k = 1 TO 36
4Ø INPUT „INTRODUCEŢI MEDIILE!“; m(k)
45 PRINT „M(„; k; “) = “; m(k)
48 IF m(k) = Ø THEN GO TO 55
5Ø NEXT k
55 LET s = Ø
6Ø FOR i = 1 TO k
65 LET s = s + m(i)
7Ø NEXT i
75 LET v = INT(s/(k — 1) * 1ØØ)/1ØØ
8Ø PRINT „Media generală este m = „; v
```

MEDIA GEOMETRICĂ

RĂSPUNSURI:

1.

```
10 LET a = 5
20 LET b = 12
30 LET M = SQR (a * b)
40 PRINT „Media geometrică a numerelor“; 5;
   „şi“; 12; „este:“; M
```

2. *Program*

```
10 INPUT „a = “; a
20 INPUT „b = “; b
30 LET M = SQR (a * b)
40 PRINT „media geometrică a numerelor“; a; „si“; b; „este:“; M
```

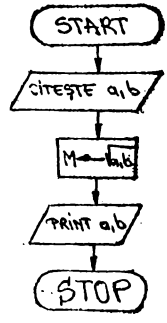

Algoritm

pas 1 citeşte a, b

pas 2 $M \leftarrow \sqrt{a \cdot b}$

pas 3 tipăreşte a, b

VALOAREA ABSOLUTĂ (MODULUL)

1. $|a| = \begin{cases} a, & \text{dacă } a \geqslant 0 \\ -a, & \text{dacă } a < 0 \end{cases}$

2. Funcţia ABS este instrucţiunea necesară.

3. În modul direct calculăm PRINT ABS x, unde:
PRINT, ABS = instrucţiunile
x — argumentul funcţiei

4. Argumentul x al funcţiei ABS poate fi un număr sau o expresie aritmetică, algebrică, etc.

5. Comenzile de mai sus se deosebesc prin semnul argumentului x.

PROBLEME:

1. a)
```
10 PRINT ABS (0)
20 PRINT ABS (—8)
30 PRINT ABS (+8)
40 PRINT ABS (—3.5)
50 PRINT ABS (+3.8)
```

b)
```
5 FOR N = 0 TO 4
10 READ A
20 PRINT ABS (A)
30 NEXT N
40 DATA 0, —8, 8, —3.5, +3.8
```

2.
```
10 PRINT ABS (23/3)
20 PRINT ABS (—23/3)
```

3.
```
10 LET x = SQR (3)
20 LET y = — SQR (3)
30 PRINT „ABS(x) = “; ABS (x); „ABS (y) = “;
   ABS (y)
```

4.
```
10 LET E = (5 —20)/4
20 PRINT „ABS (E)“; ABS(E)
```

5.
```
10 INPUT „A“; A
20 LET B = A
30 IF B > = 0 THEN GOTO 50
40 LET B = —B
50 PRINT “|“; A;“ | = “; B
```

ALGEBRĂ

EXPRESII

ÎNTREBĂRI:

1. În limbajul BASIC expresiile sînt de mai multe tipuri: aritmetice, algebrice și de șir (de care nu ne vom ocupa).

2. Expresiile aritmetice pot fi compuse din constante ca atare sau legate între ele prin legături aritmetice și paranteze.

3. Sînt compuse din variabile simple sau indexate și funcții legate între ele prin operatori aritmetici și paranteze.

PROBLEME:

1.
```
10 LET x = 3
20 LET y = —10
30 LET P = 3 * x + y
40 PRINT „E = “; P
```

2.
```
10 LET x = 15
20 LET P = x + x + x + 7
30 PRINT P
```

3.
```
10 LET a = 10
20 LET b = 7
30 LET x = 15
40 LET y = a * x + b
50 PRINT y
```

4.
```
10 LET x = 2
20 LET P = 5 * x ↑2 — 3 * x + 7
30 PRINT „5 x ↑2 — 3x + 7 = “; P
```

5a.
```
10 READ x
20 LET A = 2 * x + 1
30 LET B = A * x — 1
40 LET C = B * x + 2
50 PRINT x, C
60 DATA...
70 STOP
```

5b.
```
10 READ X
20 LETC = 2 * x↑3+
   + x↑2 — x + 2
30 PRINT x, C
40 DATA ...
```

6a.
```
10 INPUT „A = "; A
20 LET B = 6
30 LET S = A + B
40 PRINT „S = "; S
50 GO TO 10
```

6b.
```
10 FOR I = 0 TO 4
20 READ A
30 LET B = 6
40 LET S = A + B
50 PRINT „S = ": S
60 DATA 5, 8, 10,
   16, 25
70 NEXT I
```

7.
```
10 LET A = 20
20 LET B = 15
30 LET C = (A + B)/(A — B)
40 LET x = C↑(A — B)
50 PRINT „x = "; x
```

8.
```
10 LET x = 0
20 LET x = x + 1
30 IF x > 6 THEN GOTO 70
40 LET Y = 8 * x — 9
50 PRINT „x = "; x; „y = "; y
60 GOTO 20
70 STOP
```

9.
```
1Ø INPUT „GRADUL POLINOMULUI?"; N
2Ø INPUT „VALOAREA x?"; x
3Ø INPUT „INTRODUCEŢI COEF. LUI x↑ N"; B
4Ø LET K = N
5Ø LET K = K — 1: IF K < Ø THEN GOTO 9Ø
6Ø PRINT „INTRODUCEŢI COEF. PUTERII x"; K
7Ø INPUT „A = "; A
8Ø LET B = B * X + A: GOTO 5Ø
9Ø PRINT „P(„; x;") = "; B
```

FUNCŢII

PROBLEME:

1.
```
5 FOR I = 0 TO 6
10 READ x
20 LET F = 2 * x — 3
30 PRINT F
40 NEXT I
50 DATA —12, —8, —3, 0, 2, 10, 12
```

2.
```
10 FOR x = 0 TO 170
20 LET G = x + 1
30 PLOT x, G
40 NEXT x
```

3.
```
10 INPUT „x =“: x
20 LET F = x↑3 + 3 * x — 1
30 PRINT „F („; x;“) = “; F
40 GO TO 10
```

4.
```
10 FOR x = 1 TO 18
20 LET F = x↑2 — 10 * x + 25
30 PLOT x, F: PAUSE 20
40 NEXT x
```

5.
```
5 FOR I = 0 TO 4
10 READ x
20 IF x < 1 THEN LET F = 2 * x — 3
30 IF x = 1 THEN LET F = 5
40 IF x > 1 THEN LET F = 2 * x + 4
50 PRINT „F = “; F
60 NEXT I
70 DATA —200, 24. 53, 16. 1, 0
```

6.
```
10 FOR x = 0 TO 199
20 IF x < 2 THEN LET F = x
30 IF x > = 2 ANDx < 7 THEN LET F = 2 * x + 1
40 IF x > = 7 AND x < 200 THEN LET F =
= (x + 2)/2
50 PLOT x, F
60 NEXT x
```

ECUAȚII

PROBLEME

1.
```
10 LET a = 10
20 LET b = —80
30 LET x = —b/a
40 PRINT „Soluția este:“; x
```

2.
```
10 READ a, b
20 LET x = —b/a
30 PRINT „Soluția este:“; x
40 DATA 1.2, 5.8
```

3.

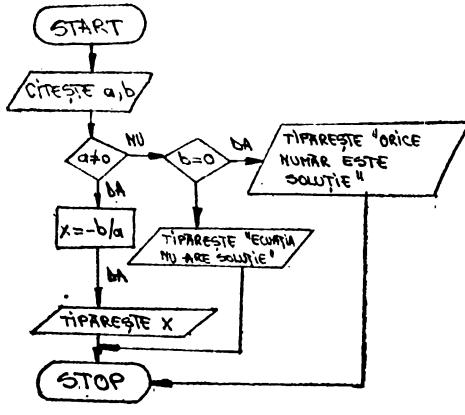

10 PRINT „Rezolva ecuația ax + b = 0“
20 INPUT „Introduceți coeficientul lui x“; a
30 INPUT „Introduceți termenul liber“; b
40 IF a = 0 THEN GO TO 80

50 LET x = —b/a
60 PRINT „Soluția este:“; x
70 GO TO 120
80 IF b = 0 THEN GO TO 110
90 PRINT „Ecuația nu are soluții“
100 GO TO 120
110 PRINT „Orice număr este soluție“
120 STOP

SISTEME DE ECUAȚII.

PROBLEME

4. 10 LET a = 2.5
20 LET b = 3.7
30 LET c = 1.8
40 LET d = 4.3
50 LET m = a * d — b * c
60 LET e = 50
70 LET f = 24
80 LET x = (e * d — f * b)/m
90 PRINT „x = “; x

```
100 LET y = (a * f — e * c)/m
110 PRINT „y = “; y
```

5.
```
10 READ a, b, c, d
20 LET m = a * d — b * c
30 READ e, f
40 LET x = (e * d — f * b)/m
50 LET y = (a * f — e * c)/m
60 DATA 5, 7, 13, 19, 10, 5
70 PRINT „x = “; x
80 PRINT „y = “; y
```

6.
```
10 INPUT „Introduceţi variabila a“; a
20 INPUT „Introduceţi
   variabila b“; b
30 INPUT „Introduceţi
   variabila c“; c
40 INPUT „Introduceţi
   variabila d“; d
50 LET m = a * d — b * c
60 INPUT „Introduceţi
   termenul liber e“; e
70 INPUT „Introduceţi
   termenul liber f“; f
80 IF m = 0 THEN
   PRINT„ Sistem impo-
   sibil“: STOP
90 LET x=(e*d—b*f)/m
100 LET y=(a*f—e*c)/m
110 PRINT „x = “; x
120 PRINT „y = “; y
```

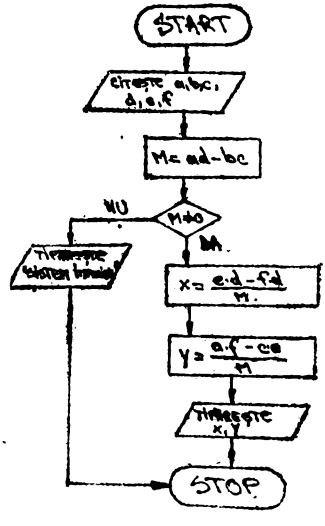

INTERSECŢIA A DOUĂ DREPTE

PROBLEME

7.
```
10 LET a = 3
20 LET b = —7
30 LET c = —4
40 LET d = 14
50 PRINT „y = („; a;“) * x + („; b;“)“
60 PRINT „y = („; c;“) * x + („; d;“)“
70 LET x = (d — b)/(a — c)
```

```
 80 LET y = a * x + b
 90 PRINT
100 PRINT „Punctul de intersecție („; x;“, “; y;“)“
```

8.
```
 10 READ a, b, c, d
 20 PRINT „y = („; a;“) * x + (“; b;“)“
 30 PRINT „y = („; c;“) * x + („; d;“)“
 40 LET x = (d — b)/(a — c)
 50 LET y = a * x + b
 60 DATA 5, —12, 2, —53
 70 PRINT „Punctul de intersecție („; x;“, „; y;“)“
```

ECUAȚIA DE GRADUL AL II-LEA

EXERCIȚII:

9.
```
 10 LET a = 1
 20 LET b = —6
 30 LET c = 9
 40 LET d = b↑2 — 4 * a * c
 50 IF d > = 0 THEN TO GO 70
 60 PRINT „Ecuația nu are soluții reale“: STOP
 70 PRINT „x1 = “; (—b + SQR d) / (2 * a)
 80 PRINT „x2 = “; (—b — SQR d)/(2 * a)
```

10.

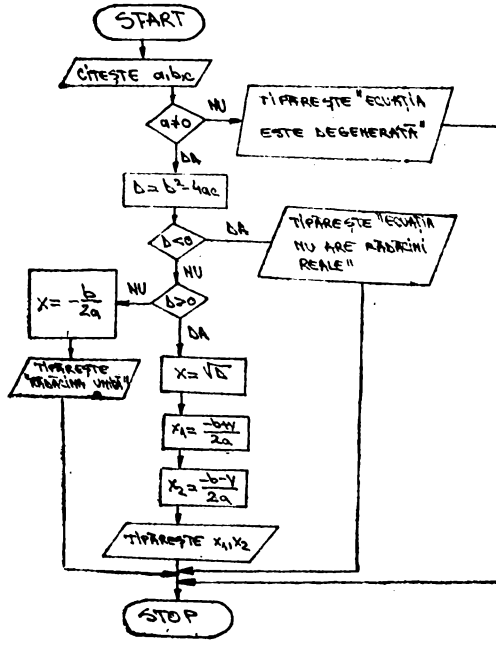

```
 10 INPUT „Introduceți coeficienții“; a, b, c
 20 IF a = 0 THEN PRINT „ECUAȚIA ESTE DE-
    GENERATA“: GO TO 140
 30 LET d = b↑2 — 4 * a * c
 40 IF d > = 0 THEN GO TO 70
 50 PRINT „Ecuația nu are rădăcini reale“
 60 GO TO 10
 70 IF d > 0 THEN GO TO 110
 80 LET x = —b/(2 * a)
 90 PRINT „Rădăcina unică, x = “; x
100 GO TO 10
```

```
110 LET x1 = (—b + SQR d)/2/a
120 LET x2 = (—b — SQR d)/2/a
130 PRINT „x1 = “; x1, „x2 = “; x2
140 GO TO 10
```

INECUAŢII

PROBLEME:

a)
```
10 LET A = 5
20 LET B = 7
30 LET X = —B/A
40 PRINT „X >= “; X
```

b)
```
10 READ A, B
20 LET x = —B/A
30 PRINT „x < “; x
40 DATA 3, —2
```

c)
```
10 INPUT A, B
20 IF A = 0 THEN PRINT „EROARE!“: STOP
30 IF A > 0 THEN PRINT “x > “; —B/A: STOP
70 PRINT “x < “; — B/A
```

d)
```
10 INPUT „Introduceți coeficienții a și b“; A, B
20 IF B = 0 THEN PRINT „Orice x este soluție!“:
   GO TO 100
30 IF A <> 0 THEN GO TO 50
40 PRINT “EROARE“: GO TO 100
50 IF A > 0 THEN PRINT “x < — “; — B/A: GO
   TO 100
70 PRINT “x > = “; —B/A:
100 STOP
```

GEOMETRIE PLANĂ

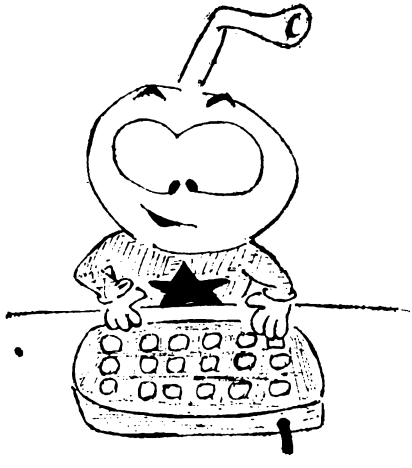

FIGURI GEOMETRICE

ÎNTREBĂRI:

1. Instrucțiunea este PLOT care, în limba engleză, înseamnă "a reprezenta grafic, a desena".

2. Instrucțiunea are forma următoare:

n PLOT a, b

unde:

n este eticheta (numărul) liniei

a, b sînt coordonatele punctului

a — abscisa,

$0 <= a <= 255$

b — ordonata,

$0 <= b <= 175$

3. Ecranul este organizat ca o rețea de 176 de linii orizontale și 256 de „puncte" pe fiecare linie, rezultînd circa 45.000 de puncte.

4. PLOT folosește numai numerele întregi. Pentru celelalte numere este folosită partea întreagă.

5. Linia este:

n DRAW a, b

unde:

n este eticheta (numărul liniei)

a, b sînt coordonatele relative ale punctului

Pentru desenarea segmentului AB se folosesc următoarele instrucțiuni:

```
10 PLOT x1, y1
20 DRAW x2 — x1, y2 — y1
```

6. Instrucțiunea este FOR ... NEXT. Programul va avea forma:

```
10 FOR x = 0 TO 255
20 PLOT x, 0
30 NEXT x
```

7. Instrucţiunea DRAW foloseşte coordonate relative la punctul curent. Mai precis, instrucţiunea

```
DRAW x, y
```

va trasa o linie din punctul curent, de coordonate (x0, y0) pînă în punctul de coordonate (x + x0, y + y0). Concret, pentru unirea celor trei puncte se vor folosi instrucţiunile

```
10 PLOT 0, 0
20 DRAW 80, 0
30 DRAW 0, 60
40 DRAW —80, —60
```

PROBLEME:

1.
```
10 PLOT 0, 0
20 PLOT 255, 0
30 PLOT 0, 175
40 PLOT 255, 175
```

2.
```
10 REM Axa Ox
20 FOR x = 0 TO 255: PLOT x, 0: NEXT x
30 REM Axa Oy
40 FOR y = 0 TO 175: PLOT 0, y: NEXT y
```

3.
```
10 PLOT 0, 0
20 DRAW 255, 0
30 PLOT 0, 0
40 DRAW 0, 175
```

4.
```
10 PLOT 120, 90
20 PLOT 0, 90
30 FOR x = 0 TO 120: PLOT x, 90: NEXT x
40 FOR y = 0 TO 90: PLOT 120, y: NEXT y
```

5. Punctul de plecare este A(137, 77). Pentru a ajunge la B (167, 97) calculăm distanţele:

dx = 167 — 137 = 30
dy = 97 — 77 = 20

Deci, programul va fi:

```
10 PLOT 137, 77
20 DRAW 30, 20
```

6.
```
10 FOR x = 0 TO 50
20 PLOT x, 0
30 PLOT x, 50
```

```
   40 NEXT x
7. 10 FOR y = 0 TO 50
   20 PLOT 0, y
   30 PLOT 50, y
   40 NEXT y
8. 10 FOR y = 0 TO 60
   20 PLOT 0, y
   30 PLOT 60, y
   40 NEXT y
   50 FOR x = 0 TO 60
   60 PLOT x, 0
   70 PLOT x, 60
   80 NEXT x
9. 10 PLOT 0,0
   20 DRAW 60, 0
   30 DRAW 0, 60
   40 DRAW —60, 0
   50 DRAW 0, —60
```

```
10. 10 FOR y = 0 TO 30
    20 PLOT 0, y
    30 PLOT 30, y
    40 NEXT y
    50 FOR x = 0 TO 30
    60 PLOT x, 0
    70 PLOT x, 30
    80 NEXT x
    90 FOR y = 10 TO 20
   100 PLOT 10, y
   110 PLOT 20, y
   120 NEXT y
   130 FOR x = 10 TO 20
   140 PLOT x, 10
   150 PLOT x, 20
   160 NEXT x
```

```
10. pas  1 y = 0
    pas  2 PLOT 0, y
    pas  3 PLOT 30, y
    pas  4 y = y + 1
    pas  5 dacă  y ⩽ 30
           mergi la pas 2
    pas  6 x = 0
    pas  7 PLOT  x, 0
    pas  8 PLOT x, 30
    pas  9 x = x + 1
    pas 10 dacă  x ⩽ 30
           mergi la pas 7
    pas 11 y = 10
    pas 12 PLOT 10, y
    pas 13 PLOT 20, y
    pas 14 y = y + 1
    pas 15 dacă  y ⩽ 20
           mergi la pas 12
    pas 16 x = 10
    pas 17 PLOT x, 10
    pas 18 PLOT x, 20
    pas 19 x = x + 1
    pas 20 dacă  x ⩽ 20
           mergi la pas 17
    pas 21 STOP
```

11. Răspunsul:

```
40 DRAW 25, 15
```

12.

```
10 PLOT 100, 100
20 DRAW 80, 0
30 DRAW 0, 60
40 DRAW —80, 0
50 DRAW 0, —60
```

Cel de-al patrulea vîrf are coordonatele (100, 160).

13.

```
5 BORDER 2: PAPER 5: INK 7
10 PLOT 100, 100
20 DRAW 80, 0
25 PAUSE 50
30 DRAW 0, 60
35 PAUSE 50
40 DRAW —80, 0
45 PAUSE 50
50 DRAW 0, —60
```

14.

```
5 INPUT „x = "; x, „y = "; y
10 PLOT x, y
20 DRAW 25, 0
30 DRAW 0, —28
40 DRAW —25, 0
50 DRAW 0, 28
```

Dreptunghiul desenat are lungimea de 28 de puncte și lățimea de 25. Variabila x poate lua valori între 0 și 255 — — 25 = 230, iar y poate lua valori între 28 și 175.

15.

```
10 REM Desenarea diagonalei ecranului
20 PLOT 255, 175
30 DRAW —255, —175
```

16.

```
5 BORDER 1: PAPER 4: INK 7
10 PLOT 50, 50
20 DRAW 30, 0
30 DRAW 0, 30
40 DRAW —30, 0
50 DRAW 0, —30
```

17.

```
10 PLOT 50, 50
20 DRAW 30, 0
25 PAUSE 50
30 DRAW 0, 30
35 PAUSE 50
40 DRAW —30, 0
45 PAUSE 50
50 DRAW 0, —30
```

```
18. 5 BORDER 1: PAPER 5: INK 7
    10 PLOT 100, 100
    20 DRAW 40, 0
    25 PAUSE 50
    30 DRAW 0, 40
    35 PAUSE 50
    40 DRAW —40, 0
    45 PAUSE 50
    50 DRAW 0, —40
19. 10 PLOT 0, 0
    20 DRAW 80, 0
    30 DRAW 0, 60
    40 DRAW —80, 0
    50 DRAW 0, —60
    60 DRAW 80, 60
    70 PLOT 0, 60
    80 DRAW 80, —60
20. 10 PLOT INT (RND * 256), INT (RND * 175)
    20 PAUSE 100
    30 GOTO 10
```

RELAȚII METRICE

PROBLEME:

1.

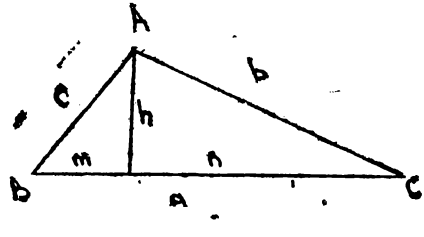

Relațiile metrice într-un triunghi dreptunghic sînt:

Teorema lui Pitagora: $a^2 = b^2 + c^2$

Teorema catetei: $b^2 = a \cdot m$

Teorema înălțimii: $h^2 = m \cdot n$

unde a, b, c sînt lungimile laturilor triunghiului dreptunghic, m și n lungimile proiecțiilor catetelor b și c pe a, iar h înălțimea.

În calculator vom introduce:

```
10 PRINT "a↑2 = b↑2 + c↑2 — teorema lui Pitagora"
20 PRINT „b↑2 = a * m — teorema catetei "
30 PRINT „h↑2 = m * n — teorema înălțimii"
```

2. Triunghi dreptunghic (b şi c catete)

$A = \frac{b \cdot c}{2}$ 10 PRINT „A = b * c/2"

Triunghi oarecare (b şi h — baza şi înălţimea)

$A = \frac{b \cdot h}{2}$ 10 PRINT „A = b * h/2"

Pătratul (l — latura)

$A = l^2$ 10 PRINT „A = l↑2"

Paralelogramul (b, h — baza şi înălţimea)

$A = b \cdot h$ 10 PRINT „A = b * h"

Dreptunghiul (L, l — lungimea şi lăţimea)

$A = L \cdot l$ 10 PRINT „A = L * l"

Rombul (D, d — diagonalele)

$A = \frac{D \cdot d}{2}$ 10 PRINT „A = D * d/2"

Trapezul (B, b, h — baza mare, baza mică, înălţimea)

$A = \frac{(B + b)h}{2}$ 10 PRINT „A = (B + b) * h/2"

3. Triunghiul echilateral:

$L = R\sqrt{3}$ 10 PRINT„L = R * SQR3"

$a = \frac{R}{2}$ 10 PRINT „a = R/2"

$S = \frac{3R^2\sqrt{3}}{4}$ 10 PRINT „S = 3 * R↑2 * SQR (3)/4"

Pătratul:

$L = R\sqrt{2}$ 10 PRINT „L = R * SQR2"

$a = \frac{R\sqrt{2}}{2}$ 10 PRINT „a = R * SQR(2)/2"

$S = 2R^2$ 10 PRINT „S = 2 * R↑2"

Hexagon:

$L = R$ 10 PRINT „L = R"

$a = \frac{R\sqrt{3}}{2}$ 10 PRINT „a = R * SQR(3)/2"

$S = \frac{3R^2\sqrt{3}}{2}$ 10 PRINT „S = 3 * R↑2 * SQR(3)/2"

4. Teorema este: $a^2 = b^2 + c^2 - 2bc \cdot \cos A$ căreia, aplicîndu-i instrucțiunile BASIC, vom obține:

```
10 PRINT „a = SQR (b↑2 + c↑2 — 2 * b* c * cos A)“
```

5. Valorile pentru a, b, c vor fi citite din blocul de date și se va calcula expresia. Operația se repetă pînă la terminarea setului de date dorite din instrucțiunile DATA.

```
 5 FOR M = 0 TO 2
10 READ a, b, x
20 LET C = SQR (a↑2 + b↑2 — 2 * a * b * cos x)
25 PRINT „C = “; C
30 GO TO 10
35 NEXT M
40 DATA 21, —7, PI/6, —9, 11, PI/3, 73, —18, PI/4
```

6.
```
10 INPUT „b = “; b
20 INPUT „c = “; c
30 LET a = SQR (b↑2 + c↑2)
40 PRINT „lungimea ipotenuzei este:“; a
```

7.
```
10 INPUT „b = “; b
20 INPUT „m = “; m
30 INPUT „a = “; a
40 REM lungimea ipotenuzei este a, iar a catetei b
50 LET h = SQR (m * (a — m))
60 PRINT „înălțimea AD este:“; h
70 LET c = SQR (m * a)
80 PRINT „lungimea catetei c este:“; c
```

8.
```
10 INPUT „b = “; b
20 INPUT „c = “; c
30 LET a = SQR (b↑2 + c↑2 — 2 * b * c * cos A)
40 PRINT „lungimea celei de a treia laturi a triunghiului este:“; a
50 LET P = a + b + c
60 PRINT „perimetrul triunghiului este:“; P
70 LET R = P/2
80 LET A = SQR (R * (R — a) * (R — b) * (R — c))
90 PRINT „aria triunghiului este:“; A
100 LET M = 2 * (b↑2 + c↑2) — a↑2
110 LET MA = SQR (M/4)
120 PRINT „lungimea medianei dusă din vîrful A este:“; MA
130 LET IA = 2/(b + c) * SQR (R * b * c * (R — a))
140 PRINT „lungimea bisectoarei interioare a unghiului A este:“; IA
```

ARII

PROBLEME

1.
```
10 INPUT „a=“; a
20 INPUT „b=“; b: IF a < = b 2 THEN GO TO 10
30 LET P = 2 * a + b
40 PRINT „perimetrul este:“; P
50 LET A = (b/4)* SQR (4*a↑2 — b↑2)
60 PRINT „aria triunghiului isoscel este:“; A
```

2.
```
10 INPUT „b =“; b
20 INPUT „c =“; c
30 LET a = SQR(b↑2 + c↑2)
40 PRINT „ipotenuza triunghiului are lungimea:“; a
50 LET P = a + b + c
60 PRINT „perimetrul triunghiului este:“; P
70 LET A = b * c/2
80 PRINT „aria triunghiului dreptunghic este:“; A
```

3.
```
10 INPUT „l = “; l
20 LET P = 3 * l
30 PRINT „perimetrul triunghiului este:“;P
40 LET A = (l↑2) * (SQR 3/4)
50 PRINT „aria triunghiului este:“; A
```

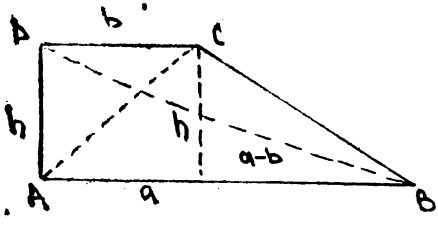

4.
```
10 INPUT „a = “; a
20 INPUT „b = “; b
30 INPUT „h = “; h
40 LET A=(b+a)*h/2
50 PRINT „aria trapezului este:“; A
60 LET CB=SQR (a↑2+b↑2+h↑2 — 2 * a*b)
70 LET P = a + b + h + CB
80 PRINT „perimetrul trapezului este:“; P
90 LET D1 = SQR (b↑2 + h↑2)
100 PRINT „diagonala AC are lungimea:“; D1
110 LET D2 = SQR (a↑2 + h↑2)
120 PRINT „diagonala DB are lungimea;“; D2
```

5.

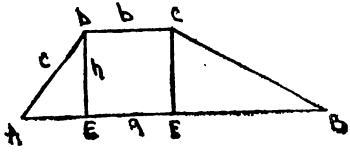

```
10 INPUT „a =“; a
20 INPUT „b =“; b
30 INPUT „c =“; c
40 INPUT „h=“; h
```

```
50 LET AE = SQR (c↑2 — h↑2)
60 LET FB = a — b — AE
70 LET CB = SQR (h↑2 + FB↑2)
80 LET P = a + b + c + CB
90 PRINT „perimetrul trapezului este:“; P
100 LET A = (a + b) * h/2
110 PRINT „aria trapezului este:“; A
120 LET DB = SQR (h↑2 + (a — AE)↑2)
130 PRINT „diagonala DB a trapezului are lungimea:“; DB
140 LET AC = SQR (h↑2 + (a — FB)↑2)
150 PRINT „diagonala AC a trapezului are lungimea: “; AC
```

6.
```
10 INPUT „l = “; l
20 LET P = 6 * l
30 PRINT „perimetrul hexagonului este:“; P
40 LET S = 3 * l↑2 * (SQR 3)/2
50 PRINT „aria hexagonului este:“; S
60 LET a = l * (SQR 3)/2
70 PRINT „apotema hexagonuluiare lungimea:“; a
```

pas 1 $l = 10$
pas 2 $P = 6 \cdot l$
pas 3 tipărește P
pas 4 $S = 3 \cdot l^2\sqrt{3}/2$
pas 5 tipărește S
pas 6 $a = l\sqrt{3}/2$
pas 7 tipărește a.

7.
```
10 INPUT „r = “; r
20 LET A = PI * r↑2
30 PRINT „aria cercului este:“; A
40 LET L = 2 * PI * r
50 PRINT „lungimea cercului este:“; L
60 LET D = 2 * r
70 PRINT „diametrul cercului este:“; D
```

8.
```
10 INPUT „r = “; r
20 INPUT „A = “; A
30 LET l = r * A
40 PRINT „lungimea arcului de A radiani este:“; l
```

```
50 LET AS = (A * r↑2)/2
60 PRINT „aria sectorului AOB este:"; AS
70 LET AB = SQR((2 * r↑2) * (1 — cos A))
80 LET P = (2 * R + AB)/2
90 LET AT = SQR(P * (P — r)↑2 * (P — AB))
100 PRINT „aria triunghiului AOB este:"; AT
110 LET ASS = AS — AT
120 PRINT „aria segmentului S este:"; ASS
```

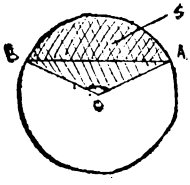

9.
```
10 INPUT „R = "; R
20 LET l = R * SQR3
30 PRINT „latura este:"; l
40 LET a = R/2
50 PRINT „apotema este:"; a
60 LET  S = 3 * R ↑ 2 * (SQR 3)/4
70 PRINT „aria triunghiului este:"; S
```

10.
```
10 INPUT „R = "; R
20 LET l = R * SQR 2
30 PRINT „latura este:"; l
40 LET a = R * (SQR2)/2
50 PRINT „apotema este:"; a
60 LET  S = 2 * R↑2
70 PRINT „aria pătratului este:"; S
```

11.
```
10 INPUT „R = "; R
20 LET l = R
30 PRINT „latura hexagonului este:"; l
40 LET a = R * (SQR 3)/2
50 PRINT „apotema hexagonului este:"; a
60 LET S = 3 * R↑2 * (SQR 3)/2
70 PRINT „aria hexagonului este:"; S
```

12.

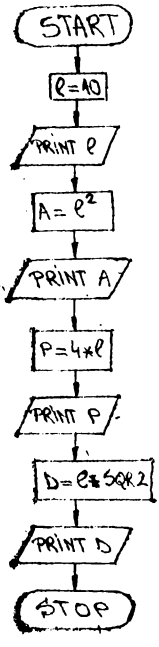

```
10 INPUT „l = "; l
20 PRINT „latura pătratului este"; l
30 LET A = l↑2
40 PRINT „aria pătratului este:"; A
50 LET P = 4 * l
60 PRINT „Perimetrul pătratului este:"; P
70 LET D = l * SQR 2
80 PRINT „Diagonala pătratului este:"; D
```

ALGORITM

pas 1 l←10
pas 2 tipărește l
pas 3 A←l↑2
pas 4 tipărește A
pas 5 P←4 * l;
pas 6 tipărește P
pas 7 D = l/$\sqrt{2}$
pas 8 tipărește D

13. 10 INPUT „b = “; b
20 INPUT „c = “; c
30 LET a = SQR (b↑2 + c↑2)
40 PRINT „ipotenuza este:“; a
50 LET P = b + c + a
60 PRINT „Perimetrul este:“; P
70 LET A = (b * c)/2
80 PRINT „Aria unui triunghi dreptunghic este:“; A

14. 10 INPUT „a = “; a
15 INPUT „b = “; b
20 PRINT „lungimea dreptunghiului este:“; a
25 PRINT „lățimea dreptunghiului este:“; b
30 LET A = a * b
40 PRINT „Aria dreptunghiului este:“; A
50 LET P = 2 * a + 2 * b
60 PRINT „Perimetrul dreptunghiului este:“; P
70 LET D = SQR (a↑2 + b↑2)
80 PRINT „Diagonala dreptunghiului este:“; D

15. 10 INPUT „l = “; l
15 INPUT „a = “; a
20 PRINT „latura rombului este:“; l
30 LET p = 4 * l
40 PRINT „perimetrul rombului este:“; p
50 LET D1 = 2 * l↑2 — 2 * (l↑2) * cos a
60 LET D2 = 2 * l↑2 — 2 * (l↑2) * cos (PI — a)
70 PRINT „diagonalele rombului sînt D = “; D_1 ;“ și respectiv d = “; D_2
80 LET A = (D_1 * D_2/2
90 PRINT „aria rombului este:“; A

16.
```
10 INPUT „introduceți lungimile laturilor dreptunghiului (baza b) și înălțimea (h)!"; b, h
15 IF b < 1 OR h < 1 OR b<>INT b OR h<>INT h OR b>17 OR h > 17 THEN GO TO 10
20 PLOT 8,168: DRAW b * 8, 0: DRAW 0, — h * 8: DRAW — b * 8,0: DRAW 0,h * 8
25 PRINT AT 8,20; „cîte linii?"
30 FOR k = 1 TO h — 1
35 PLOT 8,168 — 8 * k: PAUSE 15: DRAW b * 8,0: NEXT k
40 PRINT AT 9,22; h; „linii": PRINT AT 11, 18; „cîte coloane?": PRINT AT 12,19; b; „coloane"
45 FOR k = 1 TO b — 1
50 PLOT 8 * k + 8,168: PAUSE 15: DRAW 0, — h * 8: NEXT k
55 PRINT AT 14,18; „în total cîte": PRINT AT 15,20; „pătrățele?"
60 FOR k = 1 TO h: FOR l = 1 TO b
65 PRINT AT k, l; „▨": PAUSE 15: NEXT l NEXT k
70 PRINT AT 16,20; b; „*"; h; „ = "; b * h
75 PRINT AT 18,4 „A = b * h"
76 PRINT FLASH 1; AT 20,16; „A = b · h"
80 PRINT AT 19,4; „A = "; b; „ · "; h
85 PRINT AT 20,4; „A = "; b * h
86 PAUSE 0
```

17.
```
10 INPUT „introduceți latura (l) a pătratului!"; l
20 PLOT 8,168: DRAW l*8,0: DRAW 0, — l * 8: DRAW — l * 8,0;DRAW 0, l * 8
25 PRINT AT 8,20; „cîte linii?"
30 FOR k = 1 TO l — 1
35 PLOT 8,168 — 8 * k: PAUSE 15: DRAW l * * 8,0 : NEXT k
40 PRINT AT 9,22; l; „linii": PRINT AT 11,18; „cîte coloane?": PRINT AT 12,19; l; „coloane"
45 FOR k = 1 TO l — 1
50 PLOT 8 + k * 8,168: PAUSE 15: DRAW 0, —l * 8: NEXT k
55 PRINT AT 14,18; „în total cîte": PRINT AT 15,20; „pătrățele?"
60 FOR k = 1 TO l: FOR j = 1 TO l
65 PRINT AT k, j; „▨": PAUSE 15: NEXT j: NEXT k
```

```
70 PRINT AT 16,20; l; „*“; l; „=“; l * l
75 PRINT AT 18,4; „A = l * l“
76 PRINT FLASH 1; AT 20,16; “A = l·l“
80 PRINT AT 19,4; „A = “;l ; „*“;l
85 PRINT AT 20,4; „A = “; l * l
86 PAUSE 0
```

18.

```
10 LET b = 160: LET h = 120
15 PRINT AT 2,16; „baza este b = “; b/8
16 PRINT AT 4,18; „h = “; h/8
17 PRINT FLASH 1; AT 6,20; „A = ?“
20 PLOT 20, 40: DRAW 160, 0: DRAW —120,
   120: DRAW —40, —120
30 PLOT 40, 160: DRAW 80, 0: DRAW 0,
   —120: DRAW —80, 0: DRAW 0, 120
35 PLOT 40, 38: DRAW 80, 0
40 FOR k = 1 TO 15
50 PLOT 40, 160 —k * 8: DRAW 80, 0: PAUSE 15:
   NEXT k
60 FOR k = 1 TO 9
70 PLOT 40 + 8 * k, 40: DRAW 0, 120: PAUSE 15:
   NEXT k
75 PRINT AT 18,2; „Din triunghiuri am tăiat
   două colțuri și am format un dreptunghi“
80 PRINT AT 20, 1; „b = “; b/16
85 PRINT AT 21,1; „h = “; h/8
90 PRINT AT 21,10; „A = “; b * h/128
95 PRINT AT 21,20; FLASH 1; „A = b * h/2“
```

19.

```
10 INPUT „introduceți baza și înălțimea paralelo-
   gramului“; b, h
20 IF b < = 0 OR b > 120 OR h < = 0 OR h >
   60 THEN GO TO 10
25 PRINT FLASH 1; AT 6,25; „A = ?“
30 PRINT AT 2,20; „b = “ ;b
35 PRINT AT 3,20; „h = “; h
40 PLOT 10, 40: DRAW b, 0: DRAW —40, —h
43 DRAW —b, 0: DRAW —40, —h
45 PLOT b + 10, 40: DRAW 0, h
50 FOR k = 0 TO 39
55 PLOT 10 + k, 40: DRAW 0, h: NEXT k
60 PLOT 10, 40: DRAW OVER 1; 40, h
```

```
70 PRINT AT 10,2; „Aria paralelogramului este
   egală cu aria dreptunghiului cu aceeaşi bază
   şi aceeaşi înălţime“
20. 10 LET r = 30: PRINT AT 1,15; „r = 30“:
   PRINT FLASH 1; AT 3,12; „A = ?“
20 CIRCLE 30, 100, 30
30 FOR k = 0 TO 2 * PI STEP .01
35 PLOT 30, 100: DRAW OVER 0; 30 * COS k,
   30 * SIN k: NEXT k
40 FOR k = 0 TO 2 * PI STEP PI/6
45 PLOT 30,100: DRAW OVER 1;30 * COS k,
   30 * SIN k: NEXT k
50 PLOT 70,70 : DRAW 180,0 : PRINT AT 14,6;
   „lungimea cercului = 2PIr“
55 FOR k = 0 TO 11
60 PLOT 70 + k * 15,70: DRAW 7,30: DRAW
   8, —30: PAUSE 30: NEXT k
65 PRINT AT 15,5; „înălţimea triunghiurilor este
   raza cercului“
70 PRINT AT 17,4; „Aria discului este egală cu
   suma ariilor triunghiurilor“
75 PRINT AT 19,2; „A = b * h/2 A = 2 PI r * r/
   2 = PI rr“
80 PRINT AT 21,3; „A = “; PI * r * r
85 PRINT FLASH 1; AT 21,16; „A = PI · r↑2“
90 STOP
```

CERCUL

ÎNTREBĂRI:

1. Instrucţiunea „CIRCLE“ desenează pe ecran conturul unui cerc.

2. Teoretic, instrucţiunea va fi de forma:

N circle A, B, R

unde A şi B sînt coordonatele centrului cercului, A—abscisa, B — ordonata, iar R — lungimea în „puncte“ a razei; N — numărul liniei.

3. Argumentul R din instrucţiunea „CIRCLE" trebuie să fie pozitiv ($R > 0$). Cercul cu raza negativă nu poate fi conceput. De asemenea, coordonatele A şi B trebuie să fie pozitive ($A > 0$ şi $B > 0$).

4. Ţinînd cont că ecranul are 175 de puncte pe axa OY şi 255 pe axa OX, relaţiile sînt următoarele:

$$A - R \geqslant 0, \quad B - R \geqslant 0$$

$$0 < A + R \leqslant 255 \text{ şi } 0 < B + R \leqslant 175$$

5. Folosim următoarele instrucţiuni:
— pentru culoare: „INK"
— pentru trasarea în timp: „PAUSE"

6. Instrucţiunea utilizată pentru trasarea unui arc de cerc este „DRAW".

7. Forma folosită este:

N DRAW A, B, C

unde N este numărul de linie, A şi B coordonatele punctului final şi C măsura arcului de cerc în radiani. Atenţie, înaintea folosirii instrucţiunii „DRAW", trebuie definit punctul de plecare cu ajutorul instrucţiunii „PLOT".

PROBLEME:

1. CIRCLE 112, 65, 30
2. 10 PLOT 112, 65
   20 CIRCLE 112, 65, 30
3. 10 CIRCLE 100, 100, 50
   20 PLOT 100, 100
   30 PLOT 0, 150
   40 DRAW 200, 0
4. La programul precedent se adaugă următoarele linii:
   50 PLOT 50, 0
   60 DRAW 0, 170
   70 PLOT 0, 50
   80 DRAW 200, 0
   90 PLOT 150, 0
   100 DRAW 0,170
5. 10 CIRCLE 100, 100, 40
   20 PLOT 60,100
   30 DRAW 80, 0
   40 PLOT 100, 60
   50 DRAW 0, 80

6. 10 PLOT 40, 120
20 DRAW 20, 20, PI: PAUSE 50
30 DRAW —20, —20, PI

7. La programul anterior adăugăm frazele:
40 DRAW 30, 30, PI: PAUSE 50
50 DRAW —30, —30, PI

8. 5 PLOT 127, 87
10 FOR I = 1 TO 50
20 CIRCLE 127, 87, I
30 NEXT I

9. 5 PLOT 127, 87
10 FOR I = 1 TO 50
20 CIRCLE 127, 87, I
30 NEXT I

10. Programele sînt identice, numai enunțurile diferă!

11. 5 PLOT 85, 70
15 CIRCLE 85, 70, 41
20 CIRCLE 85, 70, 62

12. 5 PLOT 100, 80
10 FOR I = 0 TO 50 STEP 10
20 CIRCLE 100, 85, I
30 NEXT I

pas 1 PLOT 100, 80
pas 2 I = 0
pas 3 CIRCLE 100, 85, I
pas 4 I = I + 10
pas 5 dacă I ≤ 50
mergi la pas 3
pas 6 STOP

13. 10 PLOT 155, 108
20 DRAW 70, 80, —1

14. 10 FOR X = 30 TO 170 STEP 30
40 CIRCLE X, 25,5
70 NEXT X

15. 10 FOR y = 30 TO 170 STEP 30
20 CIRCLE 25, y, 5
30 NEXT y

16. 10 CIRCLE 130, 90, 60
20 CIRCLE 180, 90, 60

17. 10 CIRCLE 120, 80, 50
20 CIRCLE 120, 110, 50

18.

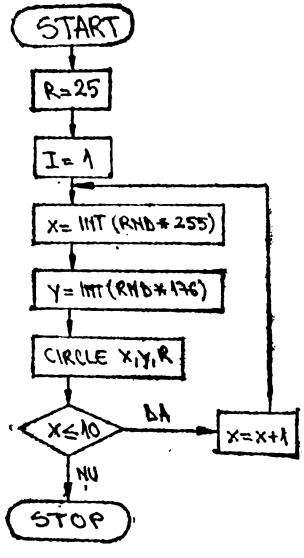

```
10 LET R = 25
20 FOR I = 1 TO 10
30 LET x = INT (RND * 200 + 25)
40 LET y = INT (RND * 125 + 25)
50 CIRCLE x, y, r
60 NEXT I
```

GEOMETRIE ÎN SPAŢIU

ARIILE ŞI VOLUMELE CORPURILOR GEOMETRICE

PROBLEME

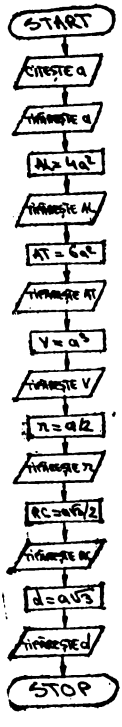

1.
```
10 INPUT „a = “; a
15 PRINT „latura cubului este:“: a
20 LET AL = 4 * a↑2
30 PRINT „aria laterală a cubului
este:“: AL
40 LET AT = 6 * a↑2
50 PRINT „aria totală a cubului
este:“: AT
60 LET V = a↑3
70 PRINT „volumul cubului este:“:V
80 LET r = a/2
90 PRINT „lungimea razei sferei
înscrise este:“: r
100 LET RC = (a * SQR3)/2
110 PRINT „lungimea razei sferei
circumscrise este:“; RC
120 LET d = a * SQR3
130 PRINT „lungimea diagonalei cu-
bului este:“; d
```

2.
```
10 INPUT „a =“: a
20 INPUT „b =“; b
30 INPUT „c =“; c
40 LET AT = 2 * (a * b + b * c +
c * a)
50 PRINT „aria totală a paralelipi-
pedului dreptunghic este: “;AT
60 LET V = a * b * c
70 PRINT „volumul este:“; V
80 LET d = SQR (a↑2 + b↑2 + c↑2)
90 PRINT „diagonala este:“; d
```

3.
```
10 INPUT „N = “; N
20 PRINT „baza prismei este un poligon cu“; N;
   „laturi“
30 INPUT „l = “; l
40 PRINT „lungimea laturei este:“; l
50 INPUT „a = “; a
```

```
60 PRINT „lungimea apotemei bazei este:“; a
70 INPUT „I = “; I
80 PRINT „lungimea înălțimii prismei este:“; I
90 LET P = N * l
100 PRINT „perimetrul bazei este:“; P
110 LET AL = P * I
120 PRINT „aria laterală este:“; AL
130 LET AB = (P * a)/2
140 PRINT „aria bazei este:“; AB
150 LET AT = AL + 2 * AB
160 PRINT „aria totală este:“; AT
170 LET V = AB * I
180 PRINT „volumul prismei este:“; V
```

4.
```
10 INPUT „N = “; N
20 PRINT „baza piramidei este un polinom cu:“; N;
   „laturi“
30 INPUT „l = “; l
40 PRINT „lungimea laturei este:“; l
50 INPUT „a = “; a
60 PRINT „apotema bazei este:“; a
70 INPUT „I = “; I
80 PRINT „lungimea înălțimii piramidei este:“; I
90 LET P = N * l
100 PRINT „perimetrul bazei este:“; P
110 LET AP = SQR (a↑2 + I↑2)
120 PRINT „apotema piramidei este: “; AP
130 LET AL = (P * AP)/2
140 PRINT „aria laterală este:“; AL
150 LET AB = (P * a)/2
160 PRINT „aria bazei este:“; AB
170 LET AT = AL + AB
180 PRINT „aria totală este:“; AT
190 LET V = (AB * I)/3
200 PRINT „volumul piramidei este:“; V
210 LET r = 3 * V/AT
220 PRINT „lungimea razei sferei înscrise este:“; r
```

5.
```
10 INPUT „N = “; N
20 PRINT „baza trunchiului de piramidă este un
   poligon cu“; N; „laturi“
30 INPUT „l1 = “; l1
40 PRINT „latura bazei mari este:“; l1
50 INPUT „l2 = “; l2
```

```
60 PRINT „latura bazei mici este:“; l2
70 INPUT „a1 = “; a1
80 PRINT „apotema bazei mari este:“; a1
90 INPUT „a2 = “; a2
100 PRINT „apotema bazei mici este:“; a2
110 INPUT „I = “; I
120 PRINT „înălțimea trunchiului de piramidă
    este:“; I
130 LET M = a1 — a2
140 LET A = SQR(M↑2 + I↑2)
150 PRINT „apotema trunchiului de piramidă este:“;
    A
160 LET P1 = N * l1
170 PRINT „perimetrul bazei mari este:“; P1
180 LET P2 = N * l2
190 PRINT „perimetrul bazei mici este:“; P2
200 LET AL = (P1 + P2) * A/2
210 PRINT „aria laterală este:“; AL
220 LET AB1 = P1 * a1/2
230 PRINT „aria bazei mari este:“; AB1
240 LET AB2 = P2 * a2/2
250 PRINT „aria bazei mici este:“; AB2
260 LET AT = AL + AB1 + AB2
270 PRINT „aria totală este:“; AT
280 LET V = I * (AB1 + AB2 + SQR(AB1 *
    * AB2))/3
290 PRINT „Volumul trunchiului de piramidă
    este:“; V
```

6.
```
10 INPUT „r = “; r
20 INPUT „G = “; G
30 LET AL = 2 * PI * r * G
40 PRINT „aria laterală este:“; AL
50 LET AT = 2 * PI * r * (G + r)
60 PRINT „aria totală este:“; AT
70 LET V = PI * r↑2 *G
80 PRINT „volumul cilindrului este:“; V
```

7.
```
10 INPUT „r = “; r
20 INPUT „I = “; I
30 LET G = SQR (r↑2 + I↑2)
40 LET AL = PI * r * G
50 PRINT „aria laterală a conului este:“; AL
60 LET AT = PI * r * (G + r)
70 PRINT „aria totală a conului este:“; AT
```

```
    80 LET V = PI * r↑2 *I/3 -
    90 PRINT „volumul conului este:“; V
8.  10 INPUT „I = “; I
    20 INPUT „r1 = “; r1
    30 INPUT „r2 = “; r2
    40 PRINT „raza bazei mici este:“ r1; „iar raza
       bazei mari este:“; r2
    50 LET M = r2 — r1
    60 LET G = SQR(I↑2 + M↑2)
    70 PRINT „lungimea generatoarei este:“; G
    80 LET AL = PI * G * (r1 + r2)
    90 PRINT „aria laterală este:“; AL
   100 LET AT = AL + PI * (r1↑2 + r2↑2)
   110 PRINT „aria totală este:“; AT
   120 LET V = PI * (r1↑2 + r2↑2 + r1 * r2) * I/3
   130 PRINT „volumul trunchiului de con este:“; V
9.  10 INPUT „r = “; r
    20 PRINT „lungimea razei este:“; r
    30 LET A = 4 * PI * r↑2
    40 PRINT „aria sferei este:“; A
    50 LET V = 4 * PI * (r↑3)/3
    60 PRINT „volumul sferei este:“; V
```

Algoritmul

pas 1 citeşte r
pas 2 tipăreşte r
pas 3 $A = 4PIr^2$
pas 4 tipăreşte A
pas 5 $V = 4PIr^3/3$
pas 6 tipăreşte V.

REPREZENTAREA CORPURILOR GEOMETRICE

```
10. 10 PRINT AT 1,1; „Trunchi de“
    11 PRINT AT 3,2; „piramidă“
    12 PRINT AT 5,1; „patrulateră“
    13 PRINT AT 7,3; „regulată“
    15 REM Desenăm muchiile care se văd
    20 PLOT 120, 120: DRAW —40, —110: DRAW
       100, 0: DRAW 60, 40
    25 DRAW —40,90: DRAW —50,0: DRAW —30,
       —20: DRAW 50,0
```

```
30 DRAW 10,—110: PLOT 170,120: DRAW 30,20
35 RE M Desenăm muchiile care nu se văd
40 FOR k = 1 TO 60 STEP 3: PLOT 80 + k,
   10 + 2 * k/3: NEXT k
45 FOR k = 1 TO 100 STEP 3: PLOT 140 + k,
   50: NEXT k
50 FOR k = 1 TO 10 STEP. 5: PLOT 140 + k,
   50 + 9 * k: NEXT k
55 REM Desenăm diagonalele bazelor.
60 FOR k = 1 TO 160 STEP 5: PLOT 80 + k,
   10 + k/4: NEXT k
65 FOR k = 1 TO 40 STEP 3: PLOT 140 k,
   50 — k: NEXT k
70 FOR k = 1 TO 80 STEP 5: PLOT 120 + k,
   120 + k/4: NEXT k
75 FOR k = 1 TO 20 STEP 3: PLOT 150 + k,
   140 — k: NEXT k
80 REM Desenăm înălțimea și apotema
85 FOR k = 1 TO 100 STEP 2: PLOT 160, 30 + k:
   NEXT k
90 PLOT 160, 130: DRAW 25, 0: DRAW 25,
   —100: DRAW —50,0
95 FOR k = 1 TO 100 STEP 3: PLOT 160,
   130 —k: DRAW 25 + k/4: NEXT k
98 STOP
```

11.

```
10 PRINT AT 1,1; „TRUNCHI DE": PRINT AT
   2,3; „PIRAMIDA": PRINT AT 3, 0: „HEXA-
   GONALĂ": PRINT AT 4, 3; „REGULATĂ"
13 REM Desenăm muchiile care se văd
15 PLOT 105, 130: DRAW 20, —10: DRAW
   40, 0: DRAW 30, 10: DRAW —20, 10:
   DRAW —40, 0: DRAW —30, —10
20 DRAW —45, —100: DRAW 40, —20:
   DRAW 80,0: DRAW 60, 20: DRAW —45, 100
25 PLOT 100, 10: DRAW 25, 110: PLOT 180,
   10: DRAW —15, 110
28 REM Desenăm muchiile care nu se văd
30 FOR k = 1 TO 60 STEP 3: PLOT 60 + k,
   30 + k/3: NEXTk
35 FOR K = 1 TO 80 STEP 3: PLOT 120 k,
   0: NEXT K
40 FOR k = 1 TO 40 STEP 3: PLOT 200 k,
   50 — k/2: NEXT K
```

```
45  FOR k = 1 TO 15 STEP. 5: PLOT 120 + k,
    50 + 6 * k: NEXT k
50  FOR k = 1 TO 25: PLOT 200 — k, 50 +
    + 90 * k/25: NEXT k
53  REM Desenăm diagonalele bazei mari
55  FOR k = 1 TO 180 STEP 5: PLOT 60 + k,
    30: NEXT k
60  FOR k = 1 TO100 STEP 4: PLOT 100 + k,
    10 + 4 * k/10
65  FOR k = 1 TO 60 STEP 4: PLOT 120 + k,
    50 — 2 * k/3: NEXT k
83  REM Desenăm înălțimea, apotema, hașurăm
    secțiunea.
85  FOR k = 1 TO 100 STEP 2: PLOT 150, 30 + k:
    NEXT k
90  PLOT 150, 130: DRAW 30, —5: DRAW 30,
    —105: DRAW —60, 10
95  FOR k = 1 TO 100 STEP 3: PLOT 150,
    130 — k: DRAW 30 + 3 * k/10, —5 — k/20:
    NEXT k
98  STOP
```

12.

```
10  PLOT 10, 10: DRAW 100,0: DRAW 0,
    100: DRAW —100,0: DRAW 0, —100
15  PAUSE 50
20  PLOT 10, 110: DRAW60, 40: DRAW 100,0:
    DRAW —60, —40
25  PAUSE 50
30  PLOT 110, 10: DRAW 60, 40: DRAW 0,100
35  PAUSE 50
40  INK 5
45  PLOT 10, 10: DRAW .60, 40: DRAW 100,0:
    PLOT 70, 50: DRAW 0,100
50  INK 0
60  STOP
```

13.

```
7   PRINT AT 2,25; FLASH 1; „Cubul"
10  FOR k = 1 TO 100: PLOT 10 + k, 10: NEXT k
15  FOR k = 1 TO 100: PLOT 110, 10 + k:
    NEXTk
20  FOR k = 1 TO 100: PLOT 110—k, 110: NEXT k
25  FOR k = 1 TO 100: PLOT 10, 110 — k:
    NEXT k
30  FOR k = 1 TO 60: PLOT 110 + k, 10 +
    + 2 * k/3: NEXT k
```

```
35 FOR k = 1 TO 100: PLOT 170, 50 + k:
   NEXT K
40 FOR k = 1 TO 60: PLOT 170 — k, 150
   2 * k/3: NEXT k
45 FOR k = 1 TO 60: PLOT 10 + k, 110 +
   + 2 * k/3: NEXT k
50 FOR k = 1 TO 100: PLOT 70 + k, 150:
   NEXT k
55 FOR k = 1 TO 60 STEP 3: PLOT 10 + k,
   10 + 2 * k/3: NEXT k
60 FOR k = 1 TO 100 STEP 3: PLOT 70 + k,
   50: NEXT k
65 FOR k = 1 TO 100 STEP 3: PLOT 70,
   50 + k: NEXT k
70 FOR k = 1 TO 60 STEP 6: PLOT 10 + k,
   110 + 2 * k/3: DRAW 100,0: DRAW 0,
   —100: NEXT k
75 FOR k = 1 TO 100 STEP 10 : PLOT 10 + k,
   10: DRAW 0, 100: DRAW 60, 40: NEXTk
80 FOR k = 1 TO 100 STEP 10: PLOT 10,
   10 + k: DRAW 100,0: DRAW 60, 40: NEXT k
85 STOP
```

14.

```
10 PRINT AT 2,5; FLASH 1; „Prisma triunghiu-
   lară“
15 FOR k = 1 TO 100: PLOT 10 + k, 140:
   NEXT k
20 FOR k = 1 TO 40: PLOT 110 — k, 140
   — k: NEXT k
25 FOR k = 1 TO 60: PLOT 70 — k, 100 +
   + 2 * k/3: NEXT k
30 FOR k = 1 TO 100: PLOT 10, 140 — k:
   NEXT k
35 FOR k = 1 TO 60: PLOT 10 + k, 40 —
   — 2 * k/3: NEXT k
40 FOR k = 1 TO 100: PLOT 70, k : NEXT k
45 FOR k = 1 TO 40: PLOT 70 + k, k: NEXT k
50 FOR k = 1 TO 100: PLOT 110, 40 + k:
   NEXT k
55 FOR k = 1 TO 100 STEP 3: PLOT 10 + k,
   40 : NEXT k
60 FOR k = 1 TO 100 STEP 10: PLOT 10,
   40 + k: DRAW 60, —40: DRAW 40, 40:
   NEXT k
```

```
65 FOR k = 1 TO 40: PLOT 110 — k, 140 — k:
   DRAW — (100 — k — 3 * k/2), 0: NEXT k
70 STOP
```

15.
```
10 PRINT AT 2,12; „Prisma triunghiulară“;
   PRINT AT 3, 18; „oblică“
15 PLOT 10, 60: DRAW 50, 80
20 PLOT 40, 10: DRAW 50, 80
25 PLOT 120, 60: DRAW 50, 80
30 PLOT 10, 60: DRAW 30, —50
35 PLOT 60, 140: DRAW 30, —50
40 PLOT 40, 10: DRAW 80, 50
45 PLOT 90, 90: DRAW 80, 50
50 PLOT 60, 140: DRAW 110,0
55 FOR k = 1 TO 110 STEP 3: PLOT 10 + k,
   60: NEXT k
60 STOP
```

16.
```
10 PRINT AT 1, 2; „Piramida triunghiulară“
15 PLOT 10, 40
20 DRAW 40, 120
25 DRAW 80, —120
30 DRAW —50, —40
45 DRAW —70, 40
50 FOR i = 1 TO 120 STEP 5
55 PLOT 10 + i, 40
60 NEXT i
65 PLOT 50, 160
70 DRAW 30, —160
80 STOP
```

17.
```
10 PRINT AT 0,1; „Piramidă patrulateră“
15 PRINT AT 2,8; „regulată“
20 PLOT 180, 20: DRAW —20, 140: DRAW
   80, —100
25 DRAW —60, —40: DRAW —100,0: DRAW
   80, 140
30 FOR k = 1 TO 100 STEP3: PLOT 140 + k,
   60: NEXT k
35 FOR k = 1 TO 60 STEP 3: PLOT 80 + k,
   20 + k * 2/3: NEXT k
40 FOR k = 1 TO 20: PLOT 140 + k, 60 +
   + k * 5: NEXTk
45 FOR k = 1 TO 160 STEP 5: PLOT 80 + k,
   20 + k/4: NEXT k
```

```
50 FOR k = 1 TO 40 STEP 4: PLOT 140 + k,
   60 — k: NEXT k
55 FOR k = 1 TO 120 STEP 2: PLOT 160,
   40 + k: NEXT k
60 STOP
```

18.
```
10 PRINT AT 0,3; „Piramidă“: PRINT AT 1,1;
   „hexagonală“; PRINT AT 2,3; „regulată“
15 PLOT 50, 30: DRAW 30, —20: DRAW
   100,0: DRAW 60, 20: DRAW —95, 130:
   DRAW —95, —130
20 PLOT 80, 10: DRAW 65, 150: DRAW 35,
   —150
25 FOR k = 1 TO 60 STEP 3: PLOT 50 + k,
   30 + k/3: NEXT k
30 FOR k = 1 TO 100 STEP 3: PLOT 110 + k,
   50: NEXT k
40 FOR k = 1 TO 30 STEP 3: PLOT 210 + k,
   50 — 2 * k/3: NEXT k
45 FOR k = 1 TO 35: PLOT 110 + k, 50 +
   + 22 * k/7: NEXT k
50 FOR k = 1 TO 65 STEP 2: PLOT 210 — k,
   50 + 22 * k/13: NEXT k
55 FOR k = 1 TO 190 STEP 4: PLOT 50 + k,
   30: NEXT k
60 FOR k = 1 TO 130 STEP 5: PLOT 80 + k,
   10 + 4 * k/13: NEXT k
65 FOR k = 1 TO 70 STEP 5: PLOT 110 + k,
   50 — 4 * k/7: NEXT k
70 FOR k = 1 TO 130 STEP 3: PLOT 145, 3 0 +
   + k: NEXT k
75 STOP
```

PROIECȚII

PROBLEME:

1.
```
10 FOR y = 1 TO 87 STEP 2
20 LET x = 127/87 * SQR (87 * 87 — y * y)
30 PLOT 127 — x, 87 + y
40 DRAW 2 * x, 0
```

```
50 PLOT 127 — x, 87 — y
60 DRAW 2 * x, 0
70 NEXT y
80 STOP
```

2.
```
10 FOR y = 1 TO 44 STEP 2
20 LET x = 127/44 * SQR (44 * 44 — y * y)
30 PLOT 127 — x, 87 + y
40 DRAW 2 * x, 0
70 NEXT y
80 STOP
```

3.
```
10 FOR y = 1 TO 87 STEP 2
20 LET x = 63/87 * SQR (87 * 87 — y * y)
30 PLOT 127 — x, 87 + y
40 DRAW 2 * x, 0
50 PLOT 127 — x, 87 — y
60 DRAW 2 * x, 0
70 NEXT y
80 STOP
```

4.
```
10 FOR y = 1 TO 44 STEP 2
20 LET x = 63/44 * SQR (44 * 44 — y * y)
30 PLOT 127 — x, 87 + y
40 DRAW x, 0
50 PLOT 127 — x, 87 — y
60 DRAW x, 0
70 NEXT y
80 STOP
```

5.
```
10 PRINT „          Introduceți coordonatele cer-
           cului și diametrele maxim și minim ale umbrei!“
20 INPUT „Pt. centru a = “; a; „          b = “; b
30 INPUT „Diametrul orizontal = “; c
40 INPUT „Diametrul vertical = “; d
45 CLS
50 FOR y = 1 TO d/2 STEP 2
60 LET x = c/d * SQR (d * d/4 — y * y)
70 PLOT a — x, b + y: DRAW 2 * x, 0
80 PLOT a — x, b — y: DRAW 2 * x, 0
90 NEXT y
100 STOP
```

DESFĂȘURAREA CORPURILOR GEOMETRICE

1.
```
10 PRINT AT 2, 12; „Desfășurarea"
20 PRINT AT 4.13; „cilindrului"
30 LET a = 30: LET b = 20: LET r = 28:
   LET s = 8: LET h = 100
40 FOR u = 0 TO 2 * PI STEP 0.02
50 PLOT OVER 1; a + r * cosu, b + s * sin u
60 DRAW 0, h
70 PLOT OVER 1; a + r * cos u, h + b + s * sin u
80 NEXT u
90 PLOT 80, 10: DRAW 30,0: DRAW —10,5:
   DRAW 0, —10: DRAW 10,5
100 FOR u = 2 * PI TO 0 STEP —0.01
110 PLOT a + r * cos u, b + s * sin u
115 IF INT (a + r * cos u) = INT (a + r * cos(u+
    + 0.01)) THEN GO TO 130
120 DRAW OVER 1; 0, h
123 IF u <PI THEN GO TO 140
125 PLOT a + r * cos u, b — s * sin u: DRAW 0, h
130 PLOT a + r + (2 * PI — u) * r, b: DRAW 0, h
132 PLOT OVER 1; a + r * cos u, h + b + s * sin u
140 NEXT u
160 PRINT AT 20, 16; FLASH 1; „stabiliți aria!"
170 STOP
```

2.
```
10 PRINT AT 1,3; „Cilindrul"
20 PRINT AT 2, 3; „oblic"
30 LET a = 140: LET b = 30: LET r = 40:
   LET h = 120: LET p = 40
40 PLOT a, b: DRAW OVER 0; p, h
50 PLOT a — r, b: DRAW p, h
60 FOR x = 1 — r TO r — 1 STEP. 5
70 LET y = 1/4 * SQR (r * r — x * x)
80 PLOT a + x, b — y: DRAW p, h
90 PLOT a + x + p, b — y + h
100 NEXT x
110 PLOT a + r, b: DRAW OVER 1; p, h
120 FOR x = r — 1 TO 1 — r STEP —2
130 LET y = 1/4 * SQR (r * r — x * x)
140 PLOT a + x + p, y + b + h: DRAW —p, —h
150 PLOT OVER 1; a + x, b + y
```

```
160 PLOT a — r, b: DRAW OVER 1; 2 * r, Ø
165 PLOT a — r + p, b + h: DRAW 2 * r, Ø
170 PLOT a, b: DRAW OVER 1; p, h
175 NEXT x
180 STOP
```

3.

```
10 PRINT AT 1,3; „Cilindrul"
20 PRINT AT 2,3; „circular"
30 PRINT AT 3,5; „drept"
40 LET a = 180: LET b = 30: LET r 40:
   LET h = 120
50 PLOT a, b: DRAW Ø, h
60 PLOT a — r, b: DRAW Ø, h
70 FOR x = 1 — r TO r — 1
80 LET y = 1/4 * SQR (r * r — x * x)
90 PLOT a + x, b — y: DRAW OVER 1: Ø. h
100 PLOT a + x, b — y + h
110 NEXT x
120 PLOT a + r, b: DRAW Ø, h
130 FOR x = r — 1 TO 1 — r STEP —2
140 LET y = 1/4 * SQR (r * r — x*x)
150 PLOT a + x, b + y + h: DRAW Ø, —h
160 PLOT OVER 1; a + x, b + y
170 NEXT x
180 PLOT a—r, b: DRAW OVER 1; 2 * r, Ø
190 PLOT a—r, b+h: DRAW 2 * r, Ø
200 STOP
```

4.

```
10 PRINT AT 1,8; „TRUNCHIUL DE CON"
20 PRINT AT 2,11; „CIRCULAR"
30 PRONT AT 3,13; „DREPT"
40 LET a = 50: LET b = 20: LET h = 100
50 LET c = 60: LET d = 3Ø: LET r = 0.6
60 DEF FN y(x) = b/a * SQR (a * a — x * x)
70 FOR K = —a TO a STEP 4
80 LET x = c + k: LET y = d + FN y(k)
90 PLOT x, y
100 IF c <> 6Ø THEN GO TO 120
110 DRAW —k + k * r, h + (r — 1) * FN y(x)
120 PLOT c + k * r, d + h + r * FN y(x)
130 NEXT k
140 FOR k = a TO —a STEP —2
150 LET x = c + k: LET y = d — FN y(k)
160 PLOT x, y
```

```
170 IF c <> 60 THEN GO TO 190
180 DRAW k * (r — 1), h — (r — 1) * FN y(k)
190 PLOT c + k * r, d + h — r * FN y(k)
200 NEXT k
210 LET c = c + 120: IF c < 240 THEN GO TO 70
220 LET c = c — 120
230 PLOT c — a, d: DRAW a * (1 — r), h
240 DRAW 2 * a * r, 0: DRAW a * (1 — r), —h
250 FOR k = —a TO a STEP 3
260 PLOT c + k, d: NEXT k
270 FOR k = 1 TO h STEP 2
280 PLOT c, d + k: NEXT k
290 STOP
```

5.

```
10 PRINT AT 2,13: „CONUL"
20 PRINT AT 4,11: „CIRCULAR"
30 PRINT AT 6,13: „DREPT"
40 LET a = 40: LET r = 15: LET h = 120
50 LET c = 60: LET d = 30
60 DEF FN y(x) = r/a * SQR (a * a — x * x)
70 REM Generarea conului
80 FOR k = —a TO a STEP 4
90 LET x = c + k: LET y = d + FN y(K)
100 PLOT x, y
110 IF c <> 60 THEN GO TO 130
120 DRAW —k, h — FN y(k)
130 NEXT k
140 REM Desenarea schematică
150 FOR k = a TO —a STEP —2
160 LET x = c + k: LET y = d — FN y(k)
170 PLOT x, y
180 IF c <> 60 THEN GO TO 200
190 DRAW —k, h + FN y(k)
200 NEXT k
210 LET c = c + 120: IF c < 240 THEN GO TO 80
220 LET c = c — 120
230 PLOT c — a, d: DRAW a, h: DRAW a, — h
240 FOR k = —a TO a STEP 3
250 PLOT c + k, d: NEXT k
260 FOR k = 1 TO h STEP 2
270 PLOT c, d + k: NEXT k
280 STOP
```

TRIGONOMETRIE

FUNCȚII TRIGONOMETRICE

ÎNTREBĂRI:

1 Funcțiile trigonometrice studiate sînt: sinus, cosinus și tangenta. Acestea se notează cu: sin x, cos x, tg x, unde „x" este argumentul funcției, adică unghiul.

2. Forma de prezentare a comenzii pentru fiecare din aceste funcții este:

sin (x)
cos (x)
tan (x)

unde x argumentul funcției (unghiul).

3. În informatică, pentru a exprima mărimea unui unghi, folosim ca unitate de măsură „RADIANUL".

4. O altă unitate de măsură este gradul sexagesimal.

5. Formula poate fi determinată cu regula de trei simplă știind că la 3.14 radiani corespund 180°; deci la R radiani corespund G grade. Deci:

G = 180 * R/3.14

6. În mod asemănător deducem:

R = G * 3.14/180

7. Argumentul unei funcții trigonometrice se scrie între paranteze rotunde.

8. Tastarea comenzii PI are ca efect obținerea valorii 3.1415926.

PROBLEME:

1. Valorile pot fi calculate și în modul direct. Tastați, totuși, programele de mai jos:

a)
```
10 PRINT SIN (0)
20 PRINT SIN (PI/6)
30 PRINT SIN (PI/4)
40 PRINT SIN (PI/3)
50 PRINT SIN (PI/2)
```

```
60 PRINT SIN (PI)
```

b)
```
5 FOR X = 0 TO 5
10 READ A
20 PRINT SIN (A)
30 NEXT X
40 DATA 0, PI/6, PI/4, PI/3, PI/2, PI
```

2. Propunem un program care să afișeze rezultatul pe trei coloane, astfel:

— pe prima să apară unghiurile date în enunț;

— pe a doua să apară valoarea cosinusului fiecărui unghi;

— pe a treia valoarea tangentei pentru aceleași unghiuri:

```
5 FOR X = 0 TO 5
10 READ A
20 PRINT TAB 1; A; TAB 11; COS (A); TAB 21;
   TAN (A)
30 NEXT X
40 DATA 0, PI/6, PI/4, PI/3, 2 * PI/3, PI
```

3. PRINT SIN (2 * PI — 2 * PI/3)

4. Programul este următorul:

```
10 FOR X = 0 TO 90
20 PRINT TAB 1; X; TAB 11; X * PI/180; TAB 21;
   SIN (X * PI/180)
30 NEXT X
```

5.
```
10 FOR X = 0 TO 90 STEP 5
20 PRINT X, COS (X * PI/180)
30 NEXT X
```

6. În acest caz programul arată astfel:

```
10 FOR X = 0 TO 89
20 LET A = X * PI/180
30 PRINT TAB 1; X; TAB 8; SIN (A); TAB 15;
   COS (A); TAB 22; TAN (A)
40 NEXT X
```

7.
```
10 FOR k = 1 TO 89
20 PLOT 2 * k, 20: NEXT k
30 FOR k = 1 TO 89
```

```
40 PRINT AT 2,20; „SIN“; k;” = ”; sin(k)
50 PLOT 2 * k, 20: DRAW 0,100 * SIN (k * PI/180)
60 PAUSE 15
70 NEXT k
```

8.
```
10 FOR k = 1 TO 89
20 PLOT 2 * k,20: NEXT k
30 FOR k = 1 TO 89
40 PRINT AT 2,20; „COS“; k
50 PLOT 2 * k, 20: DRAW 0,100 * COS (k * PI/180)
60 PAUSE 15
70 NEXT k
```

9.
```
10 FOR k = 1 TO 89
20 PLOT 2 * k, 20: NEXT k
30 FOR k = 1 TO 89
40 PRINT AT 2,20; „TAN“; k; ” = ”; TAN(k)
50 PLOT 2 * k, 20: DRAW 0,10 * TAN (k * PI/
   180)
60 PAUSE 15
70 NEXT k
```

10.
```
5 REM CTG X = 1/TGX
10 FOR k = 1 TO 89
20 PLOT 2 * k, 20: NEXT k
30 FOR k = 4 TO 89
40 PRINT AT 2,20; „1/TAN“; k; ” = ”;1/TAN(k)
50 PLOT 2 * k, 20: DRAW 0,10 * (1/TAN (k * PI/
   180))
60 PAUSE 15
70 NEXT k
```

11.
```
10 INPUT „Introduceți valoarea n a argumentului
   (în grade)!“; n
20 FOR k = 60 * n TO 90 * 60—1
30 PRINT TAB 4; INT (k/60); „ grade “;
   k — INT (k/60) * 60; „ minute “
40 PRINT TAB 0; SIN (k * PI/180), „(sin)“
50 PRINT TAB 1; COS (k * PI/180), „(cos)“
60 PRINT TAB 2; TAN (k * PI/180), „(tg)“
70 PRINT TAB 3; 1/TAN (k * PI/180), „(ctg)“
75 PRINT
80 NEXT k
```

REZOLVAREA TRIUNGHIURILOR DREPTUNGHICE

PROBLEME:

1.
```
10  FOR k = 5 TO 85 STEP 5
20  PRINT AT 2, 6; „cu un unghi de“; k; „grade“
30  PLOT 10, 10
40  DRAW 150 * SIN (k * PI/180), 0
50  DRAW —150 * SIN (k * PI/180), 150 *
    * COS (k * PI/180)
60  DRAW 0, —150 * COS (k * PI/180)
70  NEXT k
80  STOP
```

2.
```
10  CIRCLE 80, 80, 80
20  PLOT 0,80: DRAW 160, 0
30  FOR k = 5 TO 355 STEP 10
40  LET a = k * PI/180
50  PLOT 80 + 80 * COS a, 80 + 80 * SIN a
60  DRAW 80 * (1 — COS a), —80 * SIN a
70  PLOT 80 + 80 * COS a, 80 + 80 * SIN a
80  DRAW —80 * (1 + COS a), —80 * SIN a
95  NEXT k
```

3.
```
10  INPUT „Introduceți valorile ipotenuzei și catetei“;
    a, b
20  IF a < = b THEN GO TO 10
30  PRINT „a = “; a, „b = “; b
40  PRINT „c = “; SQR (a * a — b * b)
50  PRINT
60  PRINT „B are măsura de“; ASN (b/a) * 180/PI
70  PRINT
80  PRINT „C are măsura de“; ACS (b/a) * 180/PI
90  PRINT: PRINT
95  GO TO 10
```

DIVERSE

PREZENTAREA ÎN CULORI A PROGRAMELOR

ÎNTREBĂRI:

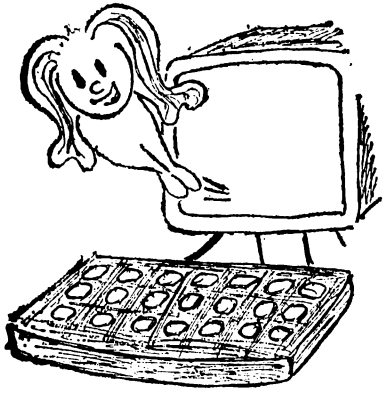

1. 0 — negru
   1 — albastru
   2 — roşu
   3 — mov
   4 — verde
   5 — albastru deschis
   6 — galben
   7 — alb

2. Aceste culori, pe ecranul unui televizor sau monitor alb-negru, apar ca nuanţe de la negru la gri deschis, pînă la alb.

3. BORDER 0 ... 7 — colorarea conturului (bordurii) ecranului;
   PAPER 0 ... 7 — colorarea fondului (hîrtiei);
   INK 0 ... 7 — colorarea caracterelor, simbolurilor sau punctelor afişate;
   FLASH 0, FLASH 1 — afişarea pe ecran a unui mesaj clipitor, pentru 1, sau neclipitor (normal) pentru 0.

4. Acestea se prezintă astfel:
   — nr. de linie BORDER n
   — nr. de linie PAPER n
   — nr. de linie INK n
   — nr. de linie FLASH m
   unde $0 \leqslant n \leqslant 7$ şi $m = 0$ sau $m = 1$
   Ele pot fi folosite şi fără număr de linie. De asemenea, pot fi şi combinate între ele. Efectul lor este temporar.

5. Apar pe conturul ecranului următoarele culori: albastru, roşu, mov, verde, albastru deschis, galben, alb, negru.

6. Fondul (hîrtia) va apărea pe rînd astfel: albastru, roșu, mov, verde, albastru deschis, galben, alb, negru.

PROBLEME:

1. PRINT „ȘCOALA": PAPER 6: INK 0:
2. Schimbarea culorilor literelor cuvîntului ȘCOALĂ.
3. 10 PRINT „MIRCEA": PEPER 6: INK 0: FLASH 1
4. Pentru BORDER: 10 FOR b = 0 TO 7: BORDER b: PAUSE 50: NEXT b
5. Pentru PAPER: 10 FOR a = 0 TO 7; PAPER a: PAUSE 50: NEXT a
6. Pentru INK: 10 FOR c = 0 TO 7; INK c: PAUSE 50: NEXT c
   20 PRINT „INFORMATICA".
7. Da! Aceasta depinde de gustul fiecăruia.
8. 10 PRINT AT 11,16; PAPER 4; INK 7; „IULIA".
9. 10 PRINT AT 11,16; PAPER 4; INK 7; FLASH 1; „IULIA"
10. PRINT INVERSE 1; AT 5,10; „CHINDIA"; FLASH 1
11. PRINT INVERSE 0; AT 5,10; „CHINDIA"; FLASH 1
12. PRINT AT 5,10; FLASH 1; „CHINDIA-CLIPITOR"; FLASH 0; „CHINDIA-NORMAL"
13. 10 BORDER 5: PAPER 7
    15 PRINT „CURCUBEUL"
    20 DATA 85, 170, 85, 170, 85, 170, 85, 170
    30 FOR p = 0 TO 7: READ g: POKE USR CHR$ 71 + p, g: NEXT p
    40 DATA 1, 2, 1, 1, 5, 5, 4, 4, 6, 6, 6, 2, 2, 2
    70 FOR c = 2 TO 29 STEP 4
    80 READ hîrtie
    90 PAPER hîrtie
    100 READ culoare
    110 INK culoare
    120 FOR l = 2 TO 20
    130 PRINT AT l, C; „GGGG"
    140 NEXT l
    150 NEXT c

```
170 INK 0
180 PAPER 7
190 BEEP. 2,13: BEEP. 2,16
200 STOP
```

14.
```
20 FOR n = 1 TO 40
30 FOR c = 0 TO 7
40 PAPER c: PRINT „ “;
50 NEXT c: NEXT n
60 PAPER 7
70 FOR c = 0 TO 3
80 INK c: PRINT c: „ “;
90 NEXT c: PAPER 0
100 FOR c = 4 TO 7
110 INK c: PRINT c; „ “;
120 PAPER 7: INK 0
130 PAPER 7: INK 0
```

EFECTELE SONORE ALE CALCULATORULUI

PROBLEME:

1. Vom tasta următoarea instrucțiune: 10 BEEP 1,0
2. Instrucțiunea va fi:
   10 BEEP·2, 2
   unde pe 0,2 l-am tastat . 2
3. 10 BEEP·2, 9
4.
```
10 BEEP·2,0
20 BEEP·2,2
30 BEEP·2,4
40 BEEP·2,5
50 BEEP·2,7
60 BEEP·2,9
70 BEEP·2,11
80 BEEP·2,12
```
5.
```
10 BEEP·2,0 : BEEP·2,2 : BEEP·2,4 : BEEP·2,5
20 BEEP·2,7 : BEEP·2,9 : BEEP·2,11 :BEEP·2,12
```
6.
```
10 BEEP·2,0
20 BEEP·2,4
30 BEEP·2,7
40 BEEP·2,12
```

7. 10 BEEP·2,0: BEEP·2,4 : BEEP·2,7 : BEEP·2,12
20 BEEP·2,12 : BEEP·2,7 : BEEP·2,4: BEEP·2,0

Ați observat că între doi de Do sînt 12 unități diferență. Deci, pentru arpegiul aceleași game, dar în altă octavă ar trebui să adunăm sau să scădem multipli de 12. În cazul nostru. ar trebui să folosim valorile 12,16, 19, 24.

8. 5 REM arpegiul gamei DO MAJOR în octava a doua
10 BEEP·2,12
20 BEEP·2,16
30 BEEP·2,19
40 BEEP·2,24
50 BEEP·2,24
60 BEEP·2,19
70 BEEP·2,16
80 BEEP·2,12

9. 10 BEEP·2,12 : BEPP·2,16 : BEEP·2,19 :
BEEP·2,24 : BEEP·2,24 : BEEP·2,19
BEEP·2,16 : BEEP·2,12

10. 5 REM arpegiul gamelor DO MAJOR
10 BEEP·2,0 + n
20 BEEP·2,4 + n
30 BEEP·2,7 + n
40 BEEP·2,12 + n
50 BEEP·2,12 + n
60 BEEP·2,7 + n
70 BEEP·2,4 + n
80 BEEP·2,0 + n

Înlocuiți n cu un multiplu de 12, cuprins între — 60 și + 69

unde $n = \pm 12 * k$, $-60 \leqslant n \leqslant +69$, $k \in N$

11. 10 BEEP·2 * m , 0 + n
20 BEEP·2 * m , 4 + n
30 BEEP·2 * m , 7 + n
40 BEEP·2 * m , 12 + n
50 BEEP·2 * m , 12 + n
60 BEEP·2 * m , 7 + n
70 BEEP·2 * m , 4 + n
80 BEEP·2 * m , 0 + n

Înlocuiți valoarea lui m cu un nr. cuprins între 1 și 10, $0 \leqslant m \leqslant 10$, $-60 \leqslant n \leqslant 69$

12.
```
10 BEEP·2,0 : BEEP·2,2 : BEEP·2,4 : BEEP·2,5
20 BEEP·2,7 : BEEP·2,9 : BEEP·2,11:BEEP·2,12
30 BEEP·2,12 : BEEP·2,11: BEEP·2,9: BEEP·2,7
40 BEEP·2,5 : BEEP·2,4 : BEEP·2,2 : BEEP·2,0
```

13.
```
10 FOR n = 0 TO 69
20 BEEP·5 , n
30 NEXT n
```

14.
```
10 BEEP RND * 8, -60 + RND * 129
20 GOTO 10
```

17.
```
10 BEEP·2,5 : BEEP·2,5 : BEEP·4,5 : BEEP·4,9
20 BEEP·2,7 : BEEP·2,7 : BEEP·4,7 : BEEP·4,12
30 BEEP·4,9 : BEEP·4,12 : BEEP·4,9
40 BEEP·2,5 : BEEP·2,5 : BEEP·4,5 : BEEP·4,9
50 BEEP·2,7 : BEEP·2,7 : BEEP·4,7 :BEEP·4,12
60 BEEP·4,9 : BEEP·4,12 : BEEP·4,9
70 BEEP·2,12 : BEEP·2,12 : BEEP·4,12 :
   BEEP·4,14
80 BEEP·2,12 : BEEP·2,10 : BEEP·4,10 :
   BEEP·4,12
85 BEEP·2,9 : BEEP·2,9 : BEEP·4,9 : BEEP·4,5
90 BEEP·2,7 : BEEP·2,7 : BEEP·4,7 : BEEP·4,12
100 BEEP·4,9 : BEEP·4,12 : BEEP·4,9
110 BEEP·2,12: BEEP·2,12:BEEP·4,12:BEEP4,12
120 BEEP·2,10 : BEEP·2,10 : BEEP·4,10 : BEEP
    ·4,12
130 BEEP·2,9 : BEEP·2,9 : BEEP·4,9 : BEEP·4,5
140 BEEP·2,7 : BEEP·2,7: BEEP·4,7 : BEEP·4,12
145 BEEP·4,5 : BEEP·4,12 : BEEP·4,9
```

18.
```
10 INPUT „Octava?"; v
12 LET k = v — 5
15 FOR i = 1 TO 8
20 READ a
30 BEEP 1, a + 12 * k—1
35 NEXT i
40 DATA 1, 3, 5, 6, 8, 10, 12, 13
50 PAUSE 50
60 FOR i = 1 TO 8
70 READ b
80 BEEP 1, b + 12 * k—1
```

```
85 NEXT i
90 DATA 13, 12, 10, 8, 6, 5, 3, 1
```

19.

```
10 INPUT „Octava?"; v
12 PRINT AT 2,20; FLASH 1; „Octava"; v
15 LET k = v — 5
20 FOR i = 1 TO 4
25 READ a
30 BEEP 1, a + 12 * k — 1
35 NEXT i
40 DATA 1, 5, 8, 13
45 PAUSE 50
50 FOR i = 1 TO 4
55 READ b
60 BEEP 1, b + 12 * k — 1
65 NEXT i
70 DATA 13, 8, 5, 1
```

20.

```
10 FOR k = 1 TO 5
15 PLOT 0, 80 + 8 * k: DRAW 250,0
20 NEXT k
22 GO TO 65
25 FOR k = 1 TO 8
30 CIRCLE 40 + 24 * k, 76 + 4 * k, 2
35 READ a $
40 PRINT AT 16 — INT (k/2), 4 + 3 * k: FLASH
   1; a $
45 BEEP 1, INT (2 * k — (k + 1)/4) — 1
47 PRINT AT 16 — INT (k/2), 4 + 3 * k; FLASH 0;
   a $
50 DATA „DO", „RE", „MI", „FA", „SOL", „LA",
   „SI", „DO"
60 NEXT k
62 STOP
65 PLOT 20,90: DRAW 0,6, —3: DRAW 0,
   —10, —4
70 DRAW 0,20, —2: DRAW 4,30,1
75 DRAW —4,0, 3: DRAW 3, —60, 1
80 DRAW —6,0, —3
85 GO TO 25
```

21.

```
10 FOR i = 1 TO 5 : PLOT 0,68 + 16 * i: DRAW
   250,0: NEXT i
15 INPUT INKEY $
20 LET a$ = INKEY $
25 LET n = 0
```

```
30 IF a$ = „1“ THEN LET n = 1
35 IF a$ = „2“ THEN LET n = 3
40 IF a$ = „3“ THEN LET n = 5
45 IF a$ = „4“ THEN LET n = 6
50 IF a$ = „5“ THEN LET n = 8
55 IF a$ = „6“ THEN LET n = 10
60 IF a$ = „7“ THEN LET n = 12
65 IF a$ = „8“ THEN LET n = 13
70 IF n = 0 THEN GO TO 15
75 PRINT AT 14 — INT(4 * (n + 1)/7), 3 * INT(4*
   (n + 1)/7); FLASH 1; „0“
80 BEEP 1, n — 1
85 PRINT AT 14 — INT(4 * (n + 1)/7), 3 * INT(4*
   (n + 1)/7); FLASH 0; „0“
90 PAUSE 0
95 GO TO 10
```

SITUAȚII ALEATOARE

ÎNTREBĂRI:

1. — Care depinde de un eveniment nesigur, supus întîmplării;

— Care depinde de o îngrijorare viitoare și nesigură; întîmplător

2. Variabilă aleatoare — mărimea care poate avea diferite valori, fiecare dintre acestea fiind luată cu o probabilitate bine determinată.

3. Rezultatul este un număr aleator cuprins între 0 și 1, adică [0, 1), deci 0 uneori, 1 niciodată.

PROBLEME:

1.
```
10 FOR N = 1 TO 10
20 PRINT RND
30 NEXT N
```

2.
```
10 FOR N = 1 TO 10
30 PRINT 5 * RND
30 NEXT N
```

3.
```
10 FOR N = 1 TO 10
30 PRINT 8 * RND
30 NEXT N
```
4.
```
10 DIM a(10)
20 FOR I = 1 TO 10
30 LET a(I) = INT(RND * 166) + 10
40 PRINT a(I)
50 NEXT I
```

PROGRAME DIVERSE

PROBLEME:

1.
```
10 FOR I = 0 TO 1000
20 BEEP·05, —2 : BEEP·05, —2
30 BEEP·5, —10 : BEEP·2, —60
40 BEEP·2,66
50 NEXT I
```
2.
```
10 PRINT „Numărător de la 0 la 60 secunde"
20 LET h = 23672
30 POKE h, 1
40 PRINT AT 10, 15; „00"
60 FOR s = 1 TO 60
70 IF PEEK h < 50 THEN GOTO 70
80 BEEP·04,30 : POKE h, 3
90 PRINT AT 10,15;
100 IF s < 10 THEN PRINT 0;
110 PRINT s
120 NEXT s
```
3.
```
10 CLS
20 FOR N = 1 TO 2
30 PRINT 1 + INT (RND * 6)
40 NEXT N : PAUSE 50
50 GO TO 10
```
4.
```
10 REM „CONVERSIE CELSIUS-FAHRENHEIT"
20 DEF FNT (x)      (9/5) * x + 32
30 PRINT „DORIȚI O CONVERSIE?"
40 INPUT A $
50 IF A $ = „NU" THEN GO TO 100
60 PRINT „IN CELSIUS"
70 INPUT C
```

```
80 PRINT „IN FAHRENHEIT“; FN T(c)
90 GO TO 30
```

5.
```
10 LET cap = 0 : LET pajura = 0
20 LET moneda = INT (RND * 2)
30 IF moneda = 0 THEN LET cap = cap + 1
40 IF monedă = 1 THEN LET pajura = pajura + 1
50 PRINT cap; „,“ ; pajura
60 IF pajura > 0 THEN PRINT cap/pajura
70 PRINT: GO TO 20
```

6.
```
10 IF INKEY $ > „“ THEN GO TO 10
20 IF INKEY $ = „“ THEN GO TO 20
30 PRINT INKEY $;
40 GO TO 10
```

7.
```
15 LET k = 1
20 PRINT AT 2,5; FLASH 1; „ARUNCAREA
   ZARURILOR“
30 LET a = INT(6 * RND) + 1
40 LET b = INT (6 * RND) + 1
45 PRINT AT 12,7; „Aruncarea a“; k; „—a“
50 PRINT AT 6,6; a
60 PRINT AT 6,8; b
70 PAUSE Ø
75 LET k = k + 1
80 GO TO 30
```

8.
```
15 PRINT AT 2,2; FLASH 1; „Legea numerelor
   mari“
20 DIM a(6)
30 PRINT AT 5,4; „Faţa“
40 PRINT AT 5,14; „Nr. de apariţii“
50 FOR k = 1 TO 6
55 PRINT AT 7 + 2 * k, 6; k, a(k)
60 NEXT k
65 FOR n = 1 TO 1ØØØØ
70 LET z = INT(6 * RND) + 1
75 LET a(z) = a(z) + 1
80 PRINT AT 7 + 2 * z, 16; a(z)
85 NEXT n
90 STOP
```

9.
```
10 FOR k = 1 TO 8
15 PRINT AT 2,4 * k — 3; k: PRINT AT 1,4 * k;
   „VAR.“
20 FOR N = 1 TO 13
```

```
40 LET v = INT (3 * RND)
50 IF v = 1 THEN LET a$ = „1"
60 IF v = 2 THEN LET a$ = „2"
70 IF v = 3 THEN LET a$ = „X"
80 PRINT AT 3 + n + INT((n — 1)/4), 4 * k - 3;
   a $
90 NEXT n: NEXT k
95 STOP
```

10.

```
10 INPUT „Introduceţi numărul total de bile din
   urnă!"; n
15 INPUT „Cîte bile vreţi să scoateţi?"; a
20 FOR m = 1 TO 100
25 PRINT TAB 3; „Extragerea a"; m; „—a": PRINT
27 PRINT AT 4,8; FLASK 1; „LOTO PRONO-
   EXPRES"
28 PRINT : PRINT
30 DIM b(n)
35 LET b(1) = INT (n * RND) + 1
38 PRINT TAB 10; b(1)
40 FOR k = 2 TO a
45 LET b(k) = INT(n * RND) + 1
50 FOR i = 1 TO k — 1
55 IF b(k) = b(i) THEN GO TO 45
60 NEXT i
65 PRINT TAB 10; b(k)
70 NEXT k
75 PRINT AT 20,6; „Apăsaţi o tastă pentru o nouă
   extragere!"
80 PAUSE 0 : CLS
90 NEXT m
```

11.

```
10 LET A$ = „LA MULŢI ANI!"
20 LET L = 8
30 LET c = 5
40 GO SUB 100
50 LET A$ = „ILINCA"
60 LET L = 10
70 LET c = 8
80 GO SUB 100
90 STOP
100 PRINT AT L, c: FOR I = 1 TO LEN A$:
    PRINT A$(I);
101 PAUSE 20: NEXT I
102 RETURN
```

12.
```
10 FOR a = 0 TO 31
20 PRINT FLASH 1; AT 20, a; „INFORMATICA"
30 PAUSE 5
40 PRINT AT 20, a; „
50 NEXT a
60 GO TO 10
```

FAZA NAȚIONALĂ A CONCURSULUI DE INFORMATICĂ PENTRU CLASELE V—VIII DE LA NĂVODARI (15—25 IULIE 1989)

CLASA A V-A

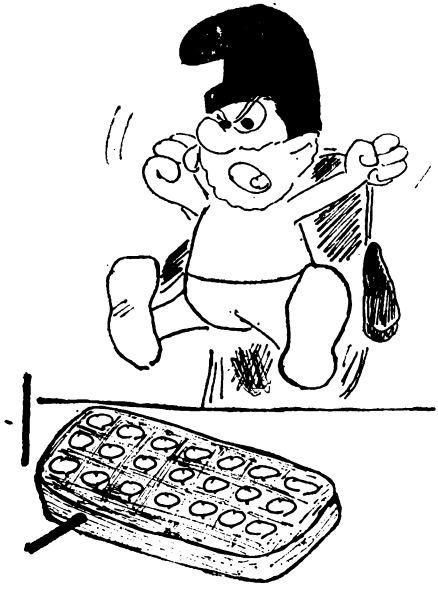

Soluția acestei probleme este dată de următorul algoritm:

1. Se generează numerele x, y, z.

2. Se calculează: a = x * y + x * z + y * z
b = x * y * z

3. Se calculează c.m.m.d.c. al numerelor a și b.

4. Se afișează a/c.m.m.d.c. și b/c.m.m.d.c.

Programul în limbaj BASIC are forma:

```
10 LET X = INT (RND * 99) + 1
20 LET Y = INT (RND * 99) + 1
30 LET Z = INT (RND * 99) + 1
40 LET A = X * Y + X * Z + Y * Z
50 LET B = X * Y * Z
60 LET U = A: LET V = B
70 IF U = V THEN PRINT „1/"; X; „+ 1/"; Y;
   „+ 1/"; Z; „="; A/U: „/"; B/U: STOP
```

```
80 IF U < V THEN LET V = V - U: GO TO 70
90 LET U = U - V: GO ZO 70
```

CLASA A VI-A

Programul în limbaj BASIC este următorul:

```
10 DIM L(12)
20 FOR I = 1 TO 12: READ L(I) : NEXT I
30 DATA 31, 28, 31, 30, 31, 30, 31, 31, 30, 31, 30, 31
40 PRINT „Introduceţi data curentă“;
50 INPUT „An = “; AN : PRINT „An = “; AN
60 INPUT „Luna = “; LUNA
70 IF LUNA < 1 OR LUNA > 12 THEN GO TO 60
80 PRINT „Luna = “; LUNA;
90 LET X = AN
100 IF LUNA > 2 THEN LET X = X + 1
110 IF X = 4 * INT(X/4) AND X <> 100 * INT(X/
    100) OR X = 4 * INT(X/400) THEN LET L(2) =
    = L(2) + 1
120 INPUT „Zi = “; ZI
130 IF ZI < 1 OR ZI > L (LUNA) THEN GO TO 120
140 PRINT „Zi=“; ZI;
150 INPUT „Ora = “; ORA
160 IF ORA < 0 OR ORA > 23 THEN GO TO 150
170 PRINT „Ora = “; ORA;
180 INPUT „Minut = “; MIN
190 IF MIN < 0 OR MIN > 59 THEN GO TO 180
200 PRINT „Min = “; MIN
210 INPUT „Introduceţi durata (în minute) = “; D
220 PRINT „Durata (în minute) = “; D
240 LET D = D + MIN
250 LET MIN = D — 60 * INT (D/60)
260 LET D = INT (D/60) + ORA
270 LET ORA = D — 24 * INT (D/24)
280 LET D = INT (D/24) + ZI
290 IF D <= L (LUNA) THEN LET ZI = D : GO
    TO 330
300 LET D = D — L (LUNA)
310 IF LUNA = 12 THEN LET LUNA = 1 : LET
    AN = AN + 1 : GO TO 290
320 LET LUNA = LUNA + 1 : GO TO 290
330 PRINT „An = “; AN; „Luna = “; LUNA;
    „Zi = “; ZI; „Ora = “, ORA; „Min = “; MIN
```

CLASA A VII-A

```
10 INPUT „N = “; N
20 IF N<1 OR N>20 OR N<>INT(N) THEN
   GO TO 10
30 INPUT „A = “; A
40 IF A>0 OR A<>INT (A) THEN GO TO 30
50 IF A=0 OR A=1 THEN PRINT „Problema
   nu are soluție“: STOP
60 LET E=100
70 LET K=1
80 IF A-1<E THEN LET K=K*2 : LET
   E=E/2 : GO TO 80
90 DIM X(N*K+1)
100 FOR I=1 TO N
110 INPUT „X(„; I;“)“; X(I)
120 IF X(I)<0 OR X(I)>100 OR X(I)<>INT X(I)
    THEN GO TO 120
130 NEXT I
140 IF N=1 THEN GO TO 190
150 LET I=1
160 IF ABS (X(I+1)-X(I))>=A THEN GO
    SUB 1000
170 LET I=I+1
180 IF I<N THEN GO TO 160
190 FOR I=1 TO N
200 PRINT „X(„; I;“)“; X(I)
210 NEXT I
220 STOP
1000 FOR J=I+1 TO N
1010 LET X(N-J+I+2)=X(N-J+I+1)
1020 NEXT J
1030 LET X(I+1)=INT((X(I)+X(I+2))/2)
1040 LET N=N+1
1050 LET I=I-1
1060 RETURN
```

CLASA A VIII-A

```
10 DIM X(3)
20 DIM Y(3)
30 LET EPS=0.0001
```

```
40 PRINT „introduceți coordonatele:“
50 FOR I = 1 TO 3
60 INPUT „X(„; I;“) = “; X(I) : IF X(I) < 1 OR
   X(I) > 150 THEN GO TO 60
70 INPUT „Y(„; I;“) = “; Y(I) : IF Y(I) < 1 OR
   Y(I) > 150 THEN GO TO 70
80 PRINT „X(„; I;“) = “; X(I); „=“; Y(I)
90 NEXT I
100 REM CALCULUL LUNGIMII LATURII
110 LET A = SQR((X(2) — X(1)) * (X(2) — X(1)) +
    + (Y(2) — Y(1)) * (Y(2) — Y(1)))
120 LET B = SQR((X(3) — X(2)) * (X(3) — X(2)) +
    + (Y(3) — Y(2)) * (Y(3) — Y(2)))
130 LET C = SQR((3) — X(1)) * (X(3) — X(1)) +
    + (Y(3) — Y(1)) * (Y(3) — Y(1)))
140 REM CALCULUL ARIEI
150 LET P = (A + B + C)/2
160 LET ARIE = SQR(P * (P — A) * (P — B) *
    * (P — C))
170 IF ARIE<EPS THEN PRINT „Triunghiul nu
    există“: STOP
180 REM DESEN
190 PLOT X(1), Y(1)
200 DRAW X(2) — Y(1), Y(2) — Y(1)
210 DRAW X(3) — X(2), Y(3) — Y(2)
220 DRAW X(1) — X(3), Y(1) — Y(3)
230 PRINT „Aria = “; ARIE
240 LET OARECARE = 1
250 IF ABS(A — B)<EPS AND ABS(A — C)<EPS
    THEN PRINT „Triunghi echilateral“: STOP
260 IF ABS(A * A — B * C — C * C) < EPS OR
    ABS(B * B — A * A — C * C) < EPS OR
    ABS(C * C — A * A — B * B) < EPS THEN
    PRINT „Triunghi dreptunghic“: LET OARE-
    CARE = 0
270 IF ABS(A — B) < EPS OR ABS(A — C) <EPS
    OR ABS(B — C)< EPS THEN PRINT „Triunghi
    isoscel“: LET OARECARE = 0
280 IF OARECARE = 1 THEN PRINT „Triunghi
    oarecare“
290 STOP
```

PROBLEME PROPUSE

1. Realizați un program care să afișeze șase cercuri concentrice cu cercul oriunde pe ecran.

2. Generalizați un program care să afișeze, un caracter grafic care să reprezinte un pahar cu picior.

3. Scrieți un program care să deseneze un dreptunghi cu dimensiunile L = 100, 1 = 40 și să fie plasat pe ecran. începînd din punctul A (20, 20).

4. Încercați să desenați prin intermediul instrucțiunilor grafice o miră sub forma unei table de șah în care fiecare pătrat să fie de altă culoare.

5. Tastați un program care să expună pe ecran textul de la dreapta la stînga.

Indicație:—utilizați un pas negativ în instrucțiunea FOR.

6. Tastați un program care să calculeze valorile lui n factorial adică n! = 1.2.3.4. ... . n

7. Se dau mulțimile:

$$A = \{x \in N \mid 2 < = x < = 12\}$$
$$B = \{6, 8, 3, 7, 2, 12, 11, 9, 4, 10, 5\}$$

Realizați un program care să recunoască dacă cele două mulțimi sînt egale sau nu.

8. Realizați un program care să afișeze pe ecranul monitorului elementele mulțimii $A = \{x \in R\}$.

9. Se dă mulțimea $A = \{x \in N \mid x$ divizor al numărului 36$\}$. Găsiți un program care să redea elementele acestei mulțimi.

10. Să se realizeze un program care să calculeze reuniunea, intersecția și diferența a 2 mulțimi.

11. Suma a 3 numere este 260. Raportul dintre primul număr și al doilea este 3/2, iar diferența dintre primul număr și al doilea este 40. Să se afle cele trei numere.

12. Media aritmetică a trei numere pare, consecutive este 22. Scrieți un program care să afișeze numerele.

13. Scrieți un program care să reprezinte grafic funcția: $f : N \to N$

$$f(x) \begin{cases} x + 2 & \text{pentru } x \in (0, 100) \\ = 40 & \text{pentru } x \in [100, 180) \\ x - 80 & \text{pentru } x [\in 180, 255) \end{cases}$$

14. Realizați un program care să deplaseze o minge de la dreapta la stînga și invers, fără să dispară de pe ecran.

15. Concepeți un mic program care să deseneze cercuri din ce în ce mai mari astfel încît să formeze un con.

16. Scrieți un program care să realizeze împărțirea a două numere folosind algoritmul lui Euclid.

17. Rotiți un pătrat în jurul centrului sau cu ajutorul calculatorului.

18. Găsiți un program care să genereze primele numere naturale și apoi calculați suma lor, folosind formula:

$$n(n+1)/2.$$

19. Suma a două numere este 29 și diferența lor este 6. Să se găsească un program care să determine cele două numere folosind metoda figurativă.

20. Tastați un program care să afișeze pe ecran divizori comuni ai numerelor: 210 și 240.

BIBLIOGRAFIE

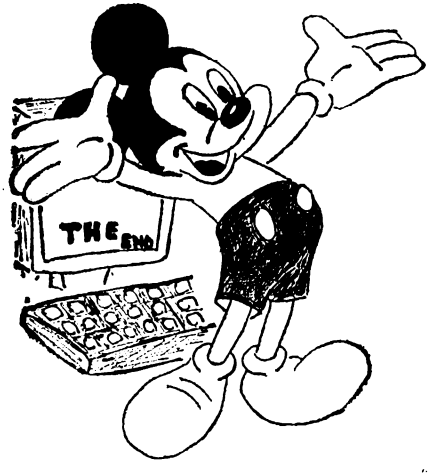

1. Matematică. Algebră. Manual pentru clasa a VII-a — 1989.
2. Matematică, Algebră, Manual pentru clasa a VIII-a — 1990.
3. Gazeta matematică—seria B, Anii 1987, 1988, 1989, 1990.
4. ICE — FELIX — HC'90 — Manual Basic HC'90 — Întreprinderea de calculatoare electrice — București.
5. CIP — automat programabil pentru instruire. Manual de instruire. 1989.
6. Lector dr. Luminița State — Limbajul BASIC pentru microcalculatoare; Universitatea București, 1988.
7. Ion Diamandi, Partenerul meu de joc, calculatorul, București 1989, Editura Recoop.
8. Prof. dr. ing. Adrian Petrescu și colaboratorii— ABC de calculatoare personale și ..... nu doar atît ..... 2 volume, Editura tehnică, 1990, București.
9. Liviu Dumitrașcu, Învățăm BASIC. Microelectronică interactivă, Editura tehnică, 1989.
10. Programă analitică de informatică, Ministerul Învățămîntului și Științei.
11. Programele analitice de matematică, Ministerul Învățămîntului și Științei.

Tiparul executat sub comanda nr. 20 275
Regia Autonomă a Imprimeriilor
Imprimeria „CORESI", București
ROMÂNIA

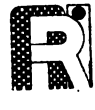